Документ подписан простой электронной подписью
Информация о владельце:
ФИО: Алейник Станислав Николаевич
Должность: Ректор
Дата подписания: 04.08.2024 20:16:33
Уникальный программный ключ:
5258223550ea9fbeb23726a3c04f8f42f3f0f8f8f2f8f1c98f0f3a1c5f0e

МИНИСТЕРСТВО СЕЛЬСКОГО ХОЗЯЙСТВА РОССИЙСКОЙ ФЕДЕРАЦИИ
ФЕДЕРАЛЬНОЕ ГОСУДАРСТВЕННОЕ БЮДЖЕТНОЕ ОБРАЗОВАТЕЛЬНОЕ УЧРЕЖДЕНИЕ ВЫСШЕГО ОБРАЗОВАНИЯ «БЕЛГОРОДСКИЙ ГОСУДАРСТВЕННЫЙ АГРАРНЫЙ УНИВЕРСИТЕТ ИМЕНИ В. Я. ГОРИНА»

Факультет среднего профессионального образования

Утвержден
на заседании кафедры ООД
«19» 04 2023 г.
протокол № 8
И.о. заведующего кафедрой
_____ Л.Н. Москвитина

ФОНД ОЦЕНОЧНЫХ СРЕДСТВ ПО УЧЕБНОЙ ДИСЦИПЛИНЕ «МАТЕМАТИКА»

по специальности среднего профессионального образования
35.02.16 «Эксплуатация и ремонт сельскохозяйственной техники и оборудования»

п. Майский, 2023 год

Фонд оценочных средств учебной дисциплины «Математика» разработан в соответствии с Федеральным государственным образовательным стандартом среднего профессионального образования по специальности 35.02.16 «Эксплуатация и ремонт сельскохозяйственной техники и оборудования», утвержденного Приказом Министерства образования и науки России от 14. 04. 2022 г. № 235, Федеральным государственным образовательным стандартом среднего общего образования, утвержденного Приказом Министерством образования и науки России от17.05.2012 г. № 413 (ред. Приказом Министерства образования и науки России от 12.08.2022 г. № 732),Распоряжения Министерства просвещения России от 30.04.2021 г. N Р-98 «Об утверждении Концепции преподавания общеобразовательных дисциплин с учетом профессиональной направленности программ среднего профессионального образования, реализуемых на базе основного общего образования»,на основании примерного фонда оценочных средств по общеобразовательной учебной дисциплине «Математика», для профессиональных образовательных организаций, разработанного Федеральным государственным бюджетным образовательным учреждением дополнительного профессионального образования «Институт развития профессионального образования»в 2022 г. И рабочей программы общеобразовательной дисциплины «Математика».

Организация-разработчик: федеральное государственное бюджетное образовательное учреждение высшего образования «Белгородский государственный аграрный университет имени В. Я. Горина»

Составитель: Паболкова Н. С., преподаватель кафедры общеобразовательных дисциплин Белгородского государственного аграрного университета имени В. Я. Горина;

Карцева Н. Е., преподаватель кафедры общеобразовательных дисциплин Белгородского государственного аграрного университета имени В. Я. Горина

СОДЕРЖАНИЕ

		стр.
1.	ПАСПОРТ ФОНДА ОЦЕНОЧНЫХ СРЕДСТВ	4
2.	ФОРМЫ КОНТРОЛЯ И ОЦЕНИВАНИЯ ФОРМИРУЕМЫХ КОМПЕТЕНЦИЙ	25
3.	КРИТЕРИИ ОЦЕНИВАНИЯ ФОРМИРУЕМЫХ КОМПЕТЕНЦИЙ	34
4.	КОНТРОЛЬНО-ОЦЕНОЧНЫЕ СРЕДСТВА	39
5.	СПИСОК ИСТОЧНИКОВ	289

1. Паспорт фонда оцениваемых средств

1.1. Область применения ФОС

ФОС предназначен для проверки результатов освоения общеобразовательной учебной дисциплины «Математика» по специальности 35.02.16 «Эксплуатация и ремонт сельскохозяйственной техники и оборудования».

1.2. Цели и задачи создания ФОС

Целью создания ФОС является установление соответствия учебныхдостижений запланированным результатам обучения по общеобразовательной дисциплине «Математика» и требованиям основной образовательной программы.

ФОС решаетзадачи:

–реализация междисциплинарного подхода к отбору содержания общеобразовательнойдисциплины с учетом профессиональной направленности основной образовательной программы среднего профессионального образования;

–контроль и управление процессом приобретения обучающимися необходимых знаний, умений, навыков и уровня сформированности компетенции, определённых в ФГОС СПО по направлению подготовки и на основе ФГОС СОО;

– контроль (с помощью набора оценочных средств) и управление (спомощью элементов обратной связи) достижением целей реализации ОПОП, определенных в виде набора общекультурных, общепрофессиональных и профессиональных компетенций выпускников.

Назначение фонда оценочных средств: используется для оперативногои регулярного управления учебной деятельностью (в том числесамостоятельной) студентов, а также предназначен для оценки степенидостижения запланированных результатов обучения по завершениюобученияв установленной учебным планом форме:*экзамен*.

Перечень видов оценочных средств соответствует рабочей программе дисциплины«Математика».

1.3. Планируемые результаты освоения общеобразовательной дисциплины в соответствии с ФГОС СПО и на основе ФГОС СОО

В результате освоения учебной дисциплины обучающийся должен **уметь:**

- **искать и находить** обобщенные способы решения задач, в том числе, осуществлять развернутый информационный поиск и ставить на его основе новые (учебные и познавательные) задачи;
- **оценивать и объяснять** информацию с разных позиций, распознавать и фиксировать противоречия в информационных источниках;
- **использовать** различные модельно-схематические средства для представления существенных связей и отношений, а также противоречий, выявленных в информационных источниках;

- **применять** разнообразные источники математической информации для осуществления целенаправленного поиска возможностей для широкого переноса средств и способов действия;
- **составлять и оценивать** разными способами числовые выражения при решении практических задач и задач из других учебных предметов;
- **определять** по графикам и использовать для решения прикладных задач свойства реальных процессов и зависимостей;
- **сопоставлять**полученный результат деятельности с поставленной заранее целью;
- использовать приобретенные **знания и умения в практической деятельности и повседневной жизни** для:
- выявления и объяснения математических аспектов текущих событий и ситуаций;
- нахождения и применения простейших программных средств и электронно-коммуникационных систем при решении математических задач;
- применения прикладных программ и программ символьных вычислений для исследования математических объектов;
- понимания роли математики в различных отраслях экономики России.

В результате освоения учебной дисциплины обучающийся должен **знать**:

- основные математические понятия и термины,методы доказательства и решения математических задач;
- универсальный характер законов развития математических рассуждений; их применимость во всех областях человеческой деятельности;
- историю развития понятия числа; создания математического анализа; возникновения и развития геометрии;основныеаспекты, возникающие в самой математике для формирования и развития математической науки;
- особенности математической науки для решения задач, возникающих в теории и практике, широту и в то же время ограниченность применения математических методов к анализу и исследованию процессов и явлений в природе и обществе;
- вероятностный характер различных процессов окружающего мира.

Особое значение дисциплина имеет при формировании и развитии ОК и ПК(таблица 1).

Таблица 1.

Код и наименование формируемых компетенций	Планируемые результаты освоения дисциплины	
	Общие	**Дисциплинарные**
ОК 1. Выбирать способы решения задач профессиональной деятельности применительно к различным контекстам	ЛР 24. готовность к труду, осознание ценности мастерства, трудолюбие; ЛР 25. готовность к активной деятельности технологической и социальной направленности; способность инициировать, планировать и самостоятельно выполнять такую деятельность; ЛР 26. интерес к различным сферам профессиональной деятельности. МР 01. самостоятельно формулировать и актуализировать проблему, рассматривать ее всесторонне; МР 02. устанавливать существенный признак или основания для сравнения, классификации и обобщения; МР 03. определять цели деятельности, задаватьпараметры и критерии их достижения; МР 04. выявлять закономерности и противоречия в рассматриваемых явлениях; МР 06. вносить коррективы в деятельность, оценивать соответствие результатов целях, оценивать риска последствий деятельности; МР 08. развивать креативное мышление при решение жизненных проблем; МР 09. владеть навыками учебно-исследовательской и проектной деятельности, навыками разрешения проблем;	ПРб.1. владение методами доказательств, алгоритмами решения умение формулировать определения, аксиомы и теоремы, примен проводить доказательные рассуждения в ходе решения задач; ПРб.2. умение оперировать понятиями: степень числа, логарифм умение выполнять вычисление значений и преобразования выра со степенями и логарифмами, преобразования дробно-рацион выражений; ПРб.3. умение оперировать понятиями: рациональные, иррациона показательные, степенные, логарифмические, тригонометри уравнения и неравенства, их системы; ПРб.4. умение оперировать понятиями: функция, непрерывная фу производная, первообразная, определенный интеграл; умение на производные элементарных функций, используя справочные мате исследовать в простейших случаях функции на монотонность, на наибольшие и наименьшие значения функций; строить гр многочленов с использованием аппарата математического а применять производную при решении задач на движение; практико-ориентированные задачи на наибольшие и наим значения, на нахождение пути, скорости и ускорения; ПРб.5. умение оперировать понятиями: рациональная фу показательная функция, степенная функция, логарифмическая фу тригонометрические функции, обратное функции; умение с графики изученных функций, использовать графики при из процессов и зависимостей, при решении задач из других у предметов и задач из реальной жизни; выражать форм зависимости между величинами; ПРб.6. умение решать текстовые задачи разных типов (в том чи проценты, доли и части, на движение, работу, стоимость товаров и налоги, задачи из области управления личными и семе

	МР 14. выявлять причинно-следственные связи и актуализировать задачу, выдвигать гипотезу ее решения, находить аргументы для доказательства своих утверждений, задавать параметры и критерии решения; МР 15. анализировать полученные в ходе решения задачи, результаты,критическиоцениватьих достоверность, прогнозировать изменение в новых условиях; МР 18. уметь переносить знания в познавательную и практическую области жизнедеятельности; МР 19. уметьинтегрироватьзнанияизразных предметных областей; МР 20. выдвигать новые идеи, предлагать оригинальные подходе и решения, и способность их использования в познавательной и социальной практике.	финансами); составлять выражения, уравнения, неравенства системы по условию задачи, исследовать полученное реше оценивать правдоподобность результатов; ПРб.7. умение оперировать понятиями: среднее арифмети медиана, наибольшее и наименьшее значения, размах, дис стандартное отклонение числового набора; умение изв интерпретировать информацию, представленную в таблица диаграммах, графиках, отражающую свойства реальных проце явлений; представлять информацию с помощью таблиц и диа исследовать статистические данные, в том числе с приме графических методов и электронных средств; ПРб.8. умение оперировать понятиями: случайный опыт и слу событие, вероятность случайного события; умение выч вероятность с использованием графических методов; при формулы сложения и умножения вероятностей, комбинаторные ф формулы при решении задач; оценивать вероятности реальных со знакомство со случайными величинами; умение приводить пр проявления закона больших чисел в природных и общест явлениях; ПРб.9. умение оперировать понятиями: точка, прямая, пло пространство, двугранный угол, скрещивающиеся п параллельность и перпендикулярность прямых и плоскостей, угол прямыми, угол между прямой и плоскостью, угол между плоско расстояние от точки до плоскости, расстояние между пр расстояние между плоскостями; умение использовать при решени изученные факты и теоремы планиметрии; умение оценивать р объектов окружающего мира; ПРб.10. умение оперировать понятиями: многогранник, с многогранника, куб, параллелепипед, призма, пирамида, фи поверхность вращения, цилиндр, конус, шар, сфера, сечения с вращения, плоскость, касающаяся сферы, цилиндра, конуса, п поверхности пирамиды, призмы, конуса, цилиндра, площадь объем куба, прямоугольного параллелепипеда, пирамиды, п цилиндра, конуса, шара; умение изображать многогранн поверхности вращения, их сечения от руки, с помощью черт

		инструментов и электронных средств; умение распознавать симме пространстве; умение распознавать правильные многогранники; ПРб.11. умение оперировать понятиями: движение в простр подобные фигуры в пространстве; использовать отношение пл поверхностей и объемов подобных фигур при решении задач; ПРб.12. умение вычислять геометрические величины (длина, площадь, объем, площадь поверхности), используя изученные фо и методы; ПРб.13. умение оперировать понятиями: прямоугольная с координат, координаты точки, вектор, координаты вектора, ска произведение, угол между векторами, сумма векторов, произв вектора на число; находить с помощью изученных формул коор середины отрезка, расстояние между двумя точками; ПРб.14. умение выбирать подходящий изученный метод для р задачи, распознавать математические факты и математические м природных и общественных явлениях, в искусстве; умение при примеры математических открытий российской и м математической науки; ПРу.1. умение оперировать понятиями: определение, аксиома, т следствие, свойство, признак, доказательство, равнос формулировки; умение формулировать обратное и противопо утверждение, приводить примеры и контрпримеры, использовать математической индукции; проводить доказательные рассужден решении задач, оценивать логическую правильность рассуждений ПРу.2. умение оперировать понятиями: множество, подмно операции над множествами; умение использовать теор множественный аппарат для описания реальных процессов и явл при решении задач, в том числе из других учебных предметов; ПРу.3. умение оперировать понятиями: граф, связный граф, цикл, граф на плоскости; умение задавать и описывать различными способами; использовать графы при решении задач; ПРу.4. умение свободно оперировать понятиями: соч перестановка, число сочетаний, число перестановок; бином Н умение применять комбинаторные факты и рассуждения для р задач;

		ПРу.5. умение оперировать понятиями: натуральное число, целое остаток по модулю, рациональное число, иррациональное множества натуральных, целых, рациональных, действительных умение использовать признаки делимости, наименьший общий де и наименьшее общее кратное, алгоритм Евклида при решении знакомство с различными позиционными системами счисления; ПРу.6. умение свободно оперировать понятиями: степень с показателем, корень натуральной степени, степень с рациона показателем, степень с действительным (вещественным) показ логарифм числа, синус, косинус и тангенс произвольного числа; ПРу.7. умение оперировать понятиями: тождество, тождест преобразование, уравнение, неравенство, система уравнен неравенств, равносильность уравнений, неравенств и рациональные, иррациональные, показательные, степ логарифмические, тригонометрические уравнения, неравенс системы; умение решать уравнения, неравенства и системы с по различных приемов; решать уравнения, неравенства и сист параметром; применять уравнения, неравенства, их систем решения математических задач и задач из различных областей н реальной жизни; ПРу.8. умение свободно оперировать понятиями: график фу обратная функция, композиция функций, линейная фу квадратичная функция, степенная функция с целым показ тригонометрические функции, обратные тригонометрические фу показательная и логарифмическая функции; умение строить гр функций, выполнять преобразования графиков функций; умение использовать графики функций для изучения проце зависимостей при решении задач из других учебных предмето реальной жизни; выражать формулами зависимости между величи умение свободно оперировать понятиями: четность фу периодичность функции, ограниченность функции, моното функции, экстремум функции, наибольшее и наименьшее зн функции на промежутке; умение проводить исследование функци умение использовать свойства и графики функций для ре уравнений, неравенств и задач с параметрами; изобража

		координатной плоскости множества решений уравнений, нераве их систем; ПРу.9. умение свободно оперировать понятиями: последователь арифметическая прогрессия, геометрическая прогрессия, беск убывающая геометрическая прогрессия; умение за последовательности, в том числе с помощью рекуррентных форму ПРу.10. умение оперировать понятиями: непрерывность фу асимптоты графика функции, первая и вторая производная фу геометрический и физический смысл производной, первооб определенный интеграл; умение находить асимптоты графика фу умение вычислять производные суммы, произведения, части композиции функций, находить уравнение касательной к г функции; умение использовать производную для исследования функци нахождения наилучшего решения в прикладных, в том числе соци экономических и физических задачах, для определения скор ускорения; находить площади и объемы фигур с помощью инт приводить примеры математического моделирования с по дифференциальных уравнений; ПРу.11. умение оперировать понятиями: комплексное сопряженные комплексные числа, модуль и аргумент компле числа, форма записи комплексных чисел (геометри тригонометрическая и алгебраическая); уметь произ арифметические действия с комплексными числами; приводить пр использования комплексных чисел; ПРу.12. умение свободно оперировать понятиями: с арифметическое, медиана, наибольшее и наименьшее значения, р дисперсия, стандартное отклонение для описания числовых д умение исследовать статистические данные, в том числе с приме графических методов и электронных средств; графически иссле совместные наблюдения с помощью диаграмм рассеивания и ли регрессии; ПРу.13. умение находить вероятности событий с использо графических методов; применять для решения задач формулы сл и умножения вероятностей, формулу полной вероятности, ф

		Бернулли, комбинаторные факты и формулы; оценивать вероя реальных событий; умение оперировать понятиями: случайная вел распределение вероятностей, математическое ожидание, диспе стандартное отклонение случайной величины, функции распредел плотности равномерного, показательного и нормального распреде умение использовать свойства изученных распределений для р задач; знакомство с понятиями: закон больших чисел, м выборочных исследований; умение приводить примеры проя закона больших чисел в природных и общественных явлениях; ПРу.14. умение свободно оперировать понятиями: точка, п плоскость, пространство, отрезок, луч, плоский угол, двугранны трехгранный угол, пересекающиеся, параллельные и скрещиваю прямые, параллельность и перпендикулярность прямых и плос угол между прямыми, угол между прямой и плоскостью, угол плоскостями; умение использовать при решении задач изученные и теоремы планиметрии; умение оценивать размеры объе окружающем мире; умение оперировать понятиями: многогр сечение многогранника, правильный многогранник, призма, пир фигура и поверхность вращения, цилиндр, конус, шар, сфера, ра поверхности, сечения конуса и цилиндра, параллельные ос основанию, сечение шара, плоскость, касающаяся сферы, цил конуса; умение строить сечение многогранника, изоб многогранники, фигуры и поверхности вращения, их сечения, числе с помощью электронных средств; умение применять св геометрических фигур, самостоятельно формулировать опред изучаемых фигур, выдвигать гипотезы о свойствах и при геометрических фигур, обосновывать или опровергать их; проводить классификацию фигур по различным признакам, вып необходимые дополнительные построения; ПРу.15. умение свободно оперировать понятиями: площадь ф объем фигуры, величина угла, расстояние от точки до пло расстояние между прямыми, расстояние между плоскостями, п сферы, площадь поверхности пирамиды, призмы, конуса, цил объем куба, прямоугольного параллелепипеда, пирамиды, п цилиндра, конуса, шара; умение находить отношение объемов по

		фигур; ПРу.16. умение свободно оперировать понятиями: дви параллельный перенос, симметрия на плоскости и в простр поворот, преобразование подобия, подобные фигуры; распознавать равные и подобные фигуры, в том числе в пр искусстве, архитектуре; умение использовать геометри отношения, находить геометрические величины (длина, угол, пл объем) при решении задач из других учебных предметов и из ре жизни; ПРу.17. умение свободно оперировать понятиями: прямоуг система координат, вектор, координаты точки, координаты в сумма векторов, произведение вектора на число, разложение вект базису, скалярное произведение, векторное произведение, угол векторами; умение использовать векторный и координатный мет решения геометрических задач и задач других учебных пред оперировать понятиями: матрица 2x2 и 3x3, определитель ма геометрический смысл определителя; ПРу.18. умение моделировать реальные ситуации на языке матем составлять выражения, уравнения, неравенства и их системы по у задачи, исследовать построенные модели с использованием ал алгебры, интерпретировать полученный результат; математические модели с помощью геометрических понятий и ве решать связанные с ними практические задачи; сост вероятностную модель и интерпретировать полученный рез решать прикладные задачи средствами математического анализа числе социально-экономического и физического характера; ПРу.19. умение выбирать подходящий метод для решения понимание значимости математики в изучении природн общественных процессов и явлений; умение распознавать проя законов математики в искусстве, умение приводить пр математических открытий российской и мировой математической
ОК 2. Использовать современные средства поиска, анализа и	ЛР 33. сформированность мировоззрения соответствующего современному уровню развития науки и общественной практики, основанного на	ПРб.5. умение оперировать понятиями: рациональная фу показательная функция, степенная функция, логарифмическая фу тригонометрические функции, обратные функции; умение

интерпретация информации, и информационные технологии для выполнения задач профессиональной деятельности	диалоге культур, способствующего осознание своего места в поликультурном мире; ЛР 34. совершенствование языковой и читательской культуры как средства взаимодействия между людьми и познания мира; ЛР 35. осознание ценности научной деятельности, готовность осуществлять проектную и исследовательскую деятельность индивидуально или в группе. МР 21. владеть навыками получения информации из источников разных типов, самостоятельно осуществлять поиск, анализ, систематизацию и интерпретация информации различных видов и форм представления; МР 22. создавать тексты в различных форматах с учетом назначения информации и целевой аудитории, выбирая оптимальнуюформу представленияивизуализации; МР 23. оценивать достоверность, легитимность информации, ее соответствие правовым и морально-этическим нормами; МР 24. использовать средства информационных и коммуникационных технологий в решении когнитивных, коммуникативных и организационных задач с соблюдением требований эргономики, техники безопасности гигиены, ресурсосбережения, правовых и этических норм, норм информационной безопасности; МР 25. владеть навыками распознавания и защиты информации, информационной безопасности личности	графики изученных функций, использовать графики при из процессов и зависимостей, при решении задач из других у предметов и задач из реальной жизни, выражать фор зависимости между величинами; ПРу.7. умение оперировать понятиями: тождество, тождест преобразование, уравнение, неравенство, система уравне неравенств, равносильность уравнений, неравенств и рациональные, иррациональные, показат степенныелогарифмические, тригонометрические ура неравенства и системы; уметь решать уравнения, неравен системы с помощью различных приемов; решать ура неравенства исистемы с параметром; применять ура неравенства, их системы для решения математических задач и з различных областей науки и реальной жизни; ПРу.16. умение свободно оперировать понятиями: дви параллельный перенос, симметрия на плоскости и в простр поворот, преобразование подобия, подобные фигуры: распознавать равные и подобные фигуры, в том числе в пр искусстве, архитектуре; уметь использовать геометрические отно находить геометрические величины (длина, угол, площадь, объе решении задач из других учебных предметов и из реальной жизн
ОК 3. Планировать и реализовывать	ЛР 12. сформированность нравственного сознания этического поведения;	ПРб.3. умение оперировать понятиями: рациональные, иррациона показательные, степенные, логарифмические тригонометри

собственное профессиональное и личностное развитие, предпринимательскую деятельность в профессиональной сфере, использовать знания по финансовой грамотности в различных жизненных ситуациях	ЛР 13. способность оценивать ситуацию и принимать осознанные решения, ориентируясь на морально-нравственные нормы и ценности; ЛР 14. осознание личного вклада в построение устойчивого будущего; ЛР 15. ответственное отношение к своих родителям и (или) другие членам семьи, созданию семьи на основе осознанного принятия ценностей семейной жизни в соответствии с традициями народов России; МР 36. самостоятельно осуществлять познавательную деятельность, выявлять проблемы, ставить и формулировать собственные задачи в образовательной деятельности и жизненных ситуациях; МР 37. самостоятельно составлять план решения проблемы с учетом имеющихся ресурсов собственных возможностей и предпочтений; МР 42. давать оценку новым ситуациям, вносить коррективы в деятельность, оценивать соответствие результатов целям; МР 43. владеть навыками познавательной рефлексии как осознания совершаемых действий и мыслительных процессов, их результатов и оснований; использовать приемы рефлексии для оценки ситуации, выбора верного решения; МР 44. уметь оценивать риски и своевременно принимать решения по их снижение; ЛР 38. сформированность внутренней мотивации, включающей стремление к достижению цели и успеху, оптимизм инициативность, умение действовать, исходя из своих возможностей; ЛР 39. сформированность эмпатии, включающей	уравнения и неравенства, их системы; ПРб.10. умение оперироватьпонятиями: многогранник,с многогранника, куб, параллелепипед, призма, пирамида, фиг поверхность вращения, цилиндр, конус, шар, сфера, сечения ф вращения, плоскость, касающаяся сферы, цил конуса,площадьповерхностипирамиды,призмы,конуса, цилиндра,площадьсферы,объемкуба,прямоугольного параллелеп пирамиды, призмы, цилиндра, конуса, умение изоб многогранники и поверхности вращения, их сечения от р помощьючертежныхинструментови электронныхсредств;уметьраспознаватьсимметриюв простра уметь распознавать правильные многогранники; ПРб.13. умение оперировать понятиями: прямоугольная с координат, координаты точки, вектор, координаты вектора ска произведение, угол между векторами, сумма векторов, произв вектора на число; находить с помощью изученных формул коорд середины отрезка, расстояние между двумя точками

	способность понимать эмоциональное состояние других, учитывать его при осуществлении коммуникации, способность к сочувствию и сопереживанию; ЛР 40. сформированность социальных навыков, включающих способность выстраивать отношения с другими людьми, заботиться, проявлять интерес и разрешать конфликты	
ОК 4. Эффективно взаимодействовать и работать в коллективе и команде	МР 09. владеть навыками учебно-исследовательской проектной и социальной деятельности; МР 30. понимать и использовать преимущества командной и индивидуальной работы; МР 32. принимать цели совместной деятельности, организовывать и координировать действия по ее достижения; составлять план действий распределять роли с учетом мнений участников обсуждать результаты совместной работы; МР 07. координировать и выполнять работу в условиях реального, виртуального и комбинированного взаимодействия; МР 35. осуществлятьпозитивноестратегического поведениев различныхситуациях,проявлять творчество и воображение, быть инициативным. МР 45. принимать мотивы и аргументы других людей при анализе результатов деятельности; МР 48. признавать свое право и право других людей на ошибки; МР 49. развивать способность понимать мир с позиции другого человека	ПРб.8. умение оперировать понятиями: случайный оп случайноесобытие, вероятность случайного события; уметь выч вероятность с использованием графических методов; при формулы сложения и умножения вероятностей, комбинаторные и формулы при решении задач; оценивать вероятности ре событий; знакомство со случайными величинами, умение при примеры проявления закона больших чисел в природн общественных явлениях; ПРу.6. умение свободно оперировать понятиями: степень с показателем, корень натуральной степени, степень с рациона показателем, степень с действительным (вещественным) показ логарифм числа, синус, косинус и тангенс произвольного числа; ПРу.8. умение свободно оперировать понятиями: график фу обратная функция, композиция функций, линейная фу квадратичная функция, степенная функция с целым показ тригонометрические функции, об тригонометрическиефункции,показательнаяи логарифм функции; уметь строить графики функций выполнять преобраз графиков функций; умение использовать графики функций для из процессовзависимостейприрешении задач издругихуч предметови изреальнойжизни;выражатьформулами зависимости между величинами;

		умение свободно оперировать понятиями: четность фу периодичность функции, ограниченность функции,моното функции, экстремум функции, наибольшее и наименьшее зн функции на промежутке; уметь проводить исследованиефункции умение использовать свойства и графики функций для р уравнений, неравенств и задач с параметрами; изобража координатной плоскости множества решений уравнений, нерав их систем
ОК 5. Осуществлять устную и письменную коммуникацию на государственном языке Российской Федерации с учетом особенностей социального и культурного контекста	ЛР 16. эстетическое отношение к миру, включая эстетику быта, научного и технического творчества, спорта труда и общественных отношений; ЛР 17. способностьвоспринимать различные виды искусства, традиции и творчество своего и других народов,ощущать эмоциональное воздействие искусства; ЛР 18. убежденность в значимости для личности и общества отечественного и мирового искусства этнических культурных традиций и народного творчества; ЛР 19. готовность к самовыражению в разных видах искусства,стремление проявлять качества творческой личности; МР 26. осуществлять коммуникации во всех сфера жизни; МР 27. распознавать невербальные средства общения, понимать значение социальных знаков, распознавать предпосылки конфликтных ситуаций и смягчать конфликты; МР 29. развернуто и логично излагать свою точку зрения с использованием языковых средств	ПРб.7. умение оперировать понятиями: среднее арифмети медиана, наибольшее и наименьшее значения, размах, дис стандартное отклонение числового набора; умение изв интерпретировать информацию, представленную в таблиц диаграммах, графиках, отражающую свойства реальных проце явлений; представлять информацию с помощью таблиц и диа исследовать статистическиеданные, в том числе с приме графических методов и электронных средств; ПРб.9. умение оперировать понятиями: точка, прямая, пл пространство, двугранный угол, скрещивающиеся п параллельность и перпендикулярность прямых и плоскостей между прямыми, угол между прямой и плоскостью, угол плоскостями, расстояние от точки до плоскости, расстояние прямыми, расстояние между плоскостями; умение использова решении задал изученные факты и теоремы планиметрии; оценивать размеры объектов окружающего мира
ОК 6. Проявлять гражданско-	ЛР 02. осознаниесвоихконституционныхправ и обязанностей, уважение закона и правопорядка;	ПРб.8. умениеоперировать понятиями: случайный опыт и слу событие, вероятность случайного события; уметь вычислять вероя с использованием графических методов; применять формулы слож

патриотическую позицию, демонстрировать осознанное поведение на основе традиционных общечеловеческих ценностей, в том числе с учетом гармонизации межнациональных и межрелигиозных отношений, применять стандарты антикоррупционного поведения	ЛР 03. принятие традиционных национальных общечеловеческихгуманистическихидемократических ценностей; ЛР 04. готовность противостоять идеологии экстремизма, национализма, ксенофобии, дискриминации по социальным, религиозным, расовым, национальным признакам; ЛР 05. готовность вести совместную деятельность винтересах гражданского общества, участвовать в самоуправлении в общеобразовательной организации и детско-юношеских организациях; ЛР 06. умение взаимодействовать с социальными институтами в соответствии с их функциями и назначением; ЛР 07. готовность к гуманитарной и волонтерской деятельности; патриотического воспитания: ЛР 08. сформированность российской гражданской идентичности, патриотизма, уважения к своему народу, чувства ответственности перед Родиной, гордости за свой край, свою Родину, свой язык и культуру, прошлое и настоящее многонационального народа России; ЛР 09. ценностное отношение к государственным символам, историческому и природному наследию, памятникам, традициям народов России, достижениям России в науке, искусстве, спорте технологиях и труде; ЛР 10. идейная убежденность, готовность к служению и защите Отечества, ответственность за его судьбу; МР 09. овладение навыками учебно-исследовательской, проектной и социальной	умножения вероятностей, комбинаторные факты и формул решении задач; оценивать вероятности реальных событий; знаком случайными величинами; умение приводить примеры проявления больших чисел в природных и общественных явлениях; ПРб.13. умение оперировать понятиями: прямоугольная с координат, координаты точки, вектор, координаты вектора, ска произведение, угол между векторами, сумма векторов, произв вектора на число; находить с помощью изученных формул коор середины отрезка, расстояние между двумя точками; ПРб.14. умение выбирать подходящий изученный метод для р задачи, распознавать математические факты и математические мо природных и общественных явлениях, в искусстве; умение при примеры математических открытий российской и мировой науки

	деятельности	
ОК 7. Содействовать сохранению окружающей среды, ресурсосбережению, применять знания об изменении климата, принципы бережливого производства, эффективно действовать в чрезвычайных ситуациях	ЛР 30. неприниматьдействия,приносящиевредокружающей среде; ЛР 31. уметьпрогнозироватьнеблагоприятные экологическиепоследствияпредпринимаемых действий, предотвращать их; ЛР 32. расширить опыт деятельностиэкологической направленности; МР 05. разрабатывать план решения проблемы с учетоманализаимеющихся материальныхинематериальных ресурсов; МР 17. осуществлять целенаправленный поиск переносасредств и способов действия в профессиональную среду; МР 18. уметь переносить знания в познавательную ипрактическую области жизнедеятельности; МР 34. предлагать новые проекты, оценивать идеи с позиции новизны, оригинальности и практической значимости; МР 38. давать оценку новым ситуациям, вносить коррективы в деятельность, оценивать соответствие результатов целях	ПРб.4. умение оперировать понятиями: функция, непрерывнаяфу производная, первообразная, определенный интеграл, уметь на производные элементарных функций, используя спра материалы; исследовать в простейших случаях функц монотонность, находить наибольшие и наименьшие значения фу строить графики многочленов с использованием ан математического анализа; применять производную при решени надвижение; решать практико-ориентированное задачи на наиб и наименьшиезначения,нанахождениепути,скоростииускорения; ПРб.11. умение оперировать понятиями: движение в простр подобные фигуры в пространстве; испол отношениеплощадейповерхностейиобъемов подобных фигур решении задач; ПРб.12. умение вычислять геометрические величины (длина площадь, объем, площадь поверхности), используя изученные фо и методы
ПК 1.2. Проводить техническое обслуживание сельскохозяйственной техники при эксплуатации, хранении и в особых условиях	ЛР 24. готовность к труду, осознание ценности мастерства, трудолюбие; ЛР 25. готовность к активной деятельности технологической и социальной направленности, способность инициировать, планировать и самостоятельно выполнять такую деятельность; ЛР 27. готовность и способность к образованию и самообразованию на протяжении всей жизни; МР 01. самостоятельно формулировать	ПРб.11. умение оперировать понятиями: движение в простр подобные фигуры в пространстве; использовать отношение пл поверхностей и объемов подобных фигур прирешении задач; ПРб.12. умение вычислять геометрические величины (длина площадь, объем, площадь поверхности), используя изученные фо и методы; ПРб.13. умение оперировать понятиями: прямоугольная с координат, координаты точки, вектор, координаты вектора, ска произведение, угол между векторами, суммавекторов,произв

эксплуатации, в том числе сезонное техническое обслуживание	иактуализировать проблему, рассматривать ее всесторонне; МР 03. определять цели деятельности, задаватьпараметры и критерии их достижения; МР 06. вносить коррективы в деятельность, оценивать соответствие результатов целях, оценивать риска последствий деятельности; МР 09. владеть навыками учебно-исследовательской и проектной деятельности, навыками разрешения проблем; МР 15. анализировать полученные в ходе решения задачи, результаты,критическиоцениватьих достоверность, прогнозировать изменение в новых условиях	вектора на число; находитьс помощью изученных формул коор середины отрезка,расстояние между двумя точками; ПРу.8. умение свободно оперировать понятиями: график фу обратная функция, композиция функций, линейная фу квадратичная функция, степенная функция с целым показа тригонометрические функции, обратные тригонометрические фу показательная и логарифмическая функции; умение строить гр функций, выполнять преобразования графиков функций; умение использовать графики функций для изучения проце зависимостей при решении задач из других учебных предмето реальной жизни; выражать формулами зависимости между велич умение свободно оперировать понятиями: четность фу периодичность функции, ограниченность функции, моното функции, экстремум функции, наибольшее и наименьшее зн функции на промежутке; умение проводить исследование функци умение использовать свойства и графики функций для ре уравнений, неравенств и задач с параметрами; изобража координатной плоскости множества решений уравнений, нераве их систем
ПК 2.2. Проводить диагностирование неисправностей сельскохозяйственной техники и оборудования	ЛР 13. способность оценивать ситуацию и принимати осознанные решения, ориентируясь на морально нравственные нормы и ценности; ЛР 24. готовность к труду, осознание ценности мастерства, трудолюбие; ЛР 26. интерес к различным сферам профессиональной деятельности; МР 01. самостоятельно формулировать и актуализировать проблему, рассматривать ее всесторонне; МР 03. определять цели деятельности, задаватьпараметры и критерии их достижения; МР 06. вносить коррективы в деятельность, оценивать соответствие результатов целях, оценивать риска	ПРб.7. умение оперировать понятиями: среднее арифмети медиана, наибольшее и наименьшее значения, размах, дис стандартное отклонение числового набора; умение изв интерпретировать информацию, представленную в таблица диаграммах, графиках, отражающую свойства реальных проце явлений; представлять информацию с помощью таблиц и диа исследовать статистические данные, в том числе с приме графических методов и электронных средств; ПРб.12. умение вычислять геометрические величины (длина площадь, объем, площадь поверхности), используя изученные фо и методы; ПРб.13. умение оперировать понятиями: прямоугольная с координат, координаты точки, вектор, координаты вектора, ска произведение, угол между векторами, сумма векторов, произв вектора на число; находить с помощью изученных формул коор

	последствий деятельности; МР 09. владеть навыками учебно-исследовательской и проектной деятельности, навыками разрешения проблем; МР 15. анализировать полученные в ходе решения задачи, результаты,критическиоцениватьих достоверность, прогнозировать изменение в новых условиях	середины отрезка, расстояние между двумя точками; ПРу.5. умение оперировать понятиями: натуральное число, целое остаток по модулю, рациональное число, иррациональное множества натуральных, целых, рациональных, действительных умение использовать признаки делимости, наименьший общий де и наименьшее общее кратное, алгоритм Евклида при решении знакомство с различными позиционными системами счисления; ПРу.6. умение свободно оперировать понятиями: степень с показателем, корень натуральной степени, степень с рациона показателем, степень с действительным (вещественным) показа логарифм числа, синус, косинус и тангенс произвольного числа
ПК 2.3. Определять способы ремонта (способы устранения неисправности) сельскохозяйственной техники в соответствии с ее техническим состоянием и ресурсы, необходимые для проведения ремонта	ЛР 13. способность оценивать ситуацию и принимать осознанные решения, ориентируясь на морально-нравственные нормы и ценности; ЛР 24. готовность к труду, осознание ценности мастерства, трудолюбие; ЛР 26. интерес к различным сферам профессиональной деятельности; МР 01. самостоятельно формулировать иактуализировать проблему, рассматривать ее всесторонне; МР 03. определять цели деятельности, задаватьпараметры и критерии их достижения; МР 06. вносить коррективы в деятельность, оценивать соответствие результатов целях, оценивать риска последствий деятельности; МР 09. владеть навыками учебно-исследовательской и проектной деятельности, навыками разрешения проблем; МР 15. анализировать полученные в ходе решения задачи, результаты,критическиоцениватьих достоверность, прогнозировать изменение в новых условиях	ПРб.4. умение оперировать понятиями: функция, непрерывнаяфу производная, первообразная, определенный интеграл, уметь на производные элементарных функций, используя спра материалы; исследовать в простейших случаях функц монотонность, находить наибольшие и наименьшие значения фу строить графики многочленов с использованием ан математического анализа; применять производную при решени надвижение; решать практико-ориентированное задачи на наиб и наименьшиезначения,нанахождениепути,скоростииускорения; ПРб.11. умение оперировать понятиями: движение в простр подобные фигуры в пространстве; испол отношениеплощадейповерхностейиобъемовподобныхфигурприр задач; ПРб.12. умениевычислять геометрические величины (длина, площадь, объем, площадь поверхности), используя изученныефор методы; ПРу.12. умение свободно оперировать понятиями: с арифметическое, медиана, наибольшее и наименьшее значения, р дисперсия, стандартное отклонение для описания числовых д умение исследовать статистические данные, в том числе с приме графических методов и электронных средств; графически иссле совместные наблюдения с помощью диаграмм рассеивания и ли

		регрессии

1.4. Характеристики оценочных средств

п/п	Наименование оценочного средства	Краткая характеристика оценочного средства
1.	Тестирование	Система стандартизированных заданий, позволяющая автоматизировать процедуру измерения уровня знаний и умений обучающегося.
2.	Устный опрос	Применяется с целью повторения и закрепления учеником учебного материала, контроля за усвоением учеником учебного материала, умений, компетенций.
3.	Самостоятельная работа	Средство, позволяющее оценить и диагностировать знание фактического материала (базовые понятия, алгоритмы, факты) и умения правильно использовать специальные термины и понятия, узнавание объектов из учения в рамках определенного раздела дисциплины.
4.	Контрольная работа	Средство проверки умений применять полученные знания для решения задач определенного типа по теме или разделу.

2. Формы контроля и оценивания формируемых компетенций

Код и наименование формируемых компетенций	Раздел/Тема	Входной контроль	Текущий контроль	Рубежный контроль	Промежуточная аттестация
		Оценочное средство			
ОК-01, ОК-02, ОК-03, ОК-04, ОК-05, ОК-06, ОК-07, ПК-1.2, ПК-2.2, ПК-2.3	**Раздел 1. Повторение курса математики основной школы**				
	Тема 1.1. Цель и задачи математики при освоении специальности				
	Тема 1.2. Числа и вычисления. Выражения и преобразования				
	Тема 1.3. Геометрия на плоскости		**П-о/с***		
	Тема 1.4. Процентные вычисления				
	Тема 1.5. Уравнения и неравенства				
	Тема 1.6. Системы уравнений и неравенств				
	Тема 1.7. Входной контроль	Входной контроль			
ОК-01, ОК-02, ОК-03, ОК-04, ОК-05, ОК-06, ОК-07, ПК-1.2, ПК-2.2, ПК-2.3	**Раздел 2. Степени и корни. Степенная функция**			Итоговое тестирование по разделу 2	
	Тема 2.1. Степенная функция, ее свойства				
	Тема 2.2. Преобразование выражений с корнями n-ой степени				
	Тема 2.3. Свойства степени с рациональным и действительным показателями		Устный опрос Самостоятельная работа №1		
	Тема 2.4. Равносильность уравнений и неравенств. Общие		Самостоятельная работа №2		

	методы решения				
	Тема 2.5. Решение иррациональных уравнений и неравенств		Устный опрос		
	Тема 2.6. Степени и корни. Степенная функция		Контрольная работа №1		
ОК-01, ОК-02, ОК-03, ОК-04, ОК-05, ОК-07	**Раздел 3. Показательная функция**			Итоговое тестирование по разделу 3	
	Тема 3.1. Показательная функция, ее свойства		Устный опрос Самостоятельная работа №3		
	Тема 3.2. Решение показательных уравнений и неравенств		Устный опрос Самостоятельная работа №4		
	Тема 3.3. Системы показательных уравнений				
	Тема 3.4. Решение задач. Показательная функция		Контрольная работа №2		
ОК-01, ОК-02, ОК-03, ОК-04, ОК-05, ОК-07	**Раздел 4. Логарифмы. Логарифмическая функция**			Итоговое тестирование по разделу 4	
	Тема 4.1. Логарифм числа. Десятичный и натуральный логарифмы, число е				
	Тема 4.2. Свойства логарифмов. Операция логарифмирования		Устный опрос		
	Тема 4.3. Логарифмическая функция, ее свойства		Устный опрос Самостоятельная работа №5		
	Тема 4.4. Решение логарифмических уравнений и неравенств		Устный опрос		

	Тема 4.5. Системы логарифмических уравнений		Самостоятельная работа №6		
	Тема 4.6. Логарифмы в природе и технике		**П-о/с**		
	Тема 4.7. Решение задач. Логарифмы. Логарифмическая функция		Контрольная работа №3		
ОК-01	**Раздел 5. Комплексные числа**				
	Тема 5.1. Комплексные числа		Устный опрос		
	Тема 5.2. Применение комплексных чисел		Устный опрос Самостоятельная работа №7		
ОК-01, ОК-02, ОК-03, ОК-04, ОК-05, ОК-06, ОК-07, ПК-1.2, ПК-2.3	**Раздел 6. Основы тригонометрии. Тригонометрические функции**			Итоговое тестирование по разделу 6	
	Тема 6.1. Тригонометрические функции произвольного угла, числа. Радианная и градусная мера угла				
	Тема 6.2. Основные тригонометрические тождества. Формулы приведения		Устный опрос		
	Тема 6.3. Синус, косинус, тангенс суммы и разности двух углов Синус и косинус двойного угла. Формулы половинного угла		Устный опрос Самостоятельная работа №8		
	Тема 6.4. Функции, их свойства. Способы задания функций				
	Тема 6.5. Тригонометрические функции, их свойства и графики		Устный опрос		

	Тема 6.6. Преобразование графиков тригонометрических функций		Самостоятельная работа №9		
	Тема 6.7. Описание производственных процессов с помощью графиков функций		**П-о/с**		
	Тема 6.8. Обратные тригонометрические функции				
	Тема 6.9. Тригонометрические уравнения и неравенства		Устный опрос Самостоятельная работа №10		
	Тема 6.10. Системы тригонометрических уравнений		Самостоятельная работа №11		
	Тема 6.11. Решение задач. основы тригонометрии. Тригонометрические функции		Контрольная работа №4		
ОК-01, ОК-02, ОК-03, ОК-04, ОК-05, ОК-06, ОК-07, ПК-2.3	**Раздел 7. Производная функции, ее применение**			Итоговое тестирование по разделу 7	
	Тема 7.1. Понятие производной. Формулы и правила дифференцирования				
	Тема 7.2. Производные суммы, разности произведения, частного		Устный опрос		
	Тема 7.3. Производные тригонометрических функций. Производная сложной функции		Устный опрос		
	Тема 7.4. Понятие о				

	непрерывности функции. Метод интервалов				
	Тема 7.5. Геометрический и физический смысл производной		Самостоятельная работа №12		
	Тема 7.6. Физический смысл производной в профессиональных задачах				
	Тема 7.7. Монотонность функции. Точки экстремума		Устный опрос Самостоятельная работа №13		
	Тема 7.8. Исследование функций и построение графиков				
	Тема 7.9. Наибольшее и наименьшее значения функции		Устный опрос Самостоятельная работа №14		
	Тема 7.10. Нахождение оптимального результата с помощью производной в практических задачах		**П-о/с**		
	Тема 7.11. Решение задач. Производная функции, ее применение		Контрольная работа №5		
ОК-01, ОК-02, ОК-03, ОК-04, ОК-05, ОК-06, ОК-07	**Раздел 8. Первообразная функции, ее применение**			Итоговое тестирование по разделу 8	
	Тема 8.1. Первообразная функции. Правила нахождения первообразных		Устный опрос		
	Тема 8.2. Площадь криволинейной трапеции. Формула Ньютона – Лейбница				
	Тема 8.3. Неопределенный и определенный интегралы		Самостоятельная работа №15		

	Тема 8.4. Понятие об определенном интеграле как площади криволинейной трапеции		Устный опрос Самостоятельная работа №16		
	Тема 8.5. Определенный интеграл в жизни		**П-о/с**		
	Тема 8.6. Решение задач. Первообразная функции, ее применение		Контрольная работа №6		
ОК-01, ОК-03, ОК-04, ОК-07, ПК-1.2, ПК-2.2, ПК-2.3	**Раздел 9. Прямые и плоскости в пространстве**				
	Тема 9.1. Основные понятия стереометрии. Расположение прямых и плоскостей				
	Тема 9.2. Параллельность прямых, прямой и плоскости, плоскостей		Устный опрос		
	Тема 9.3. Перпендикулярность прямых, прямой и плоскости, плоскостей		Самостоятельная работа №17		
	Тема 9.4. Теорема о трех перпендикулярах		Устный опрос Самостоятельная работа №18		
	Тема 9.5. Параллельные, перпендикулярные, скрещивающиеся прямые		Устный опрос **П-о/с**		
	Тема 9.6. Решение задач. Прямые и плоскости в пространстве		Контрольная работа №7		
ОК-02, ОК-03, ОК-04, ОК-07, ПК-1.2, ПК-2.2, ПК-2.3	**Раздел 10. Координаты и векторы**			Итоговое тестирование по разделу 10	
	Тема 10.1. Декартовы координаты в пространстве. Расстояние между двумя точками. Координаты середины отрезка		Устный опрос		

	Тема 10.2. Векторы в пространстве. Угол между векторами. Скалярное произведение векторов		Устный опрос Самостоятельная работа №19		
	Тема 10.3. Практико-ориентированные задачи на координатной плоскости		**П-о/с**		
	Тема 10.4. Решение задач. Координаты и векторы		Контрольная работа №8		
ОК-01, ОК-02, ОК-03, ОК-04, ОК-05, ОК-06, ОК-07, ПК-1.2, ПК-2.2, ПК-2.3	**Раздел 11.** **Многогранники и тела вращения**			Итоговое тестирование по разделу 11	
	Тема 11.1. Вершины, ребра, грани многогранника				
	Тема 11.2. Призма, ее составляющие, сечение. Прямая и правильная призмы		Устный опрос		
	Тема 11.3. Параллелепипед, куб. Сечение куба, параллелепипеда		Устный опрос		
	Тема 11.4. Пирамида, ее составляющие, сечение. Правильная пирамида. Усеченная пирамида		Устный опрос		
	Тема 11.5. Боковая и полная поверхность призмы, пирамиды		Самостоятельная работа №20		
	Тема 11.6. Симметрия в кубе, параллелепипеде, призме, пирамиде		Устный опрос		
	Тема 11.7. Примеры симметрий в профессии		**П-о/с**		
	Тема 11.8. Правильные многогранники, их свойства				

	Тема 11.9. Цилиндр, его составляющие. Сечение цилиндра				
	Тема 11.10. Конус, его составляющие. Сечение конуса		**П-о/с**		
	Тема 11.11. Усеченный конус. Сечение усеченного конуса		Устный опрос		
	Тема 11.12. Шар и сфера, их сечения		Самостоятельная работа №21		
	Тема 11.13. Понятие об объеме тела. Отношение объемов подобных тел		Устный опрос		
	Тема 11.14. Объемы и площади поверхностей тел				
	Тема 11.15. Комбинации многогранников и тел вращения		Устный опрос		
	Тема 11.16. Геометрические комбинации на практике		**П-о/с**		
	Тема 11.17. Решение задач. Многогранники и тела вращения		Контрольная работа №9		
ОК-01, ОК-02, ОК-03, ОК-04, ОК-05, ОК-07	**Раздел 12. Элементы комбинаторики, статистики и теории вероятностей**			Итоговое тестирование по разделу 12	
	Тема 12.1. Основные понятия комбинаторики				
	Тема 12.2. Событие, вероятность события. Сложение и умножение вероятностей		Устный опрос Самостоятельная работа №22		
	Тема 12.3. Вероятность в профессиональных задачах		**П-о/с**		
	Тема 12.4. Дискретная случайная величина, закон ее распределения				
	Тема 12.5. Задачи математической статистики				

	Тема 12.6. Составление таблиц и диаграмм на практике		**П-о/с**		
	Тема 12.7. Решение задач. Элементы комбинаторики, статистики и теории вероятностей		Устный опрос Контрольная работа №10		
ОК-01, ОК-02, ОК-03, ОК-04, ОК-05, ОК-07	**Раздел 13. Множества. Элементы теории графов**				
	Тема 13.1. Множества				
	Тема 13.2. Операции с множествами		**П-о/с** Устный опрос Самостоятельная работа №23		
	Тема 13.3. Графы		Устный опрос Самостоятельная работа №24		
	Тема 13.4. Решение задач. Множества, графы и их применение		Контрольная работа №11		

*** П-о/с –** Профессионально-ориентированное содержание

3. Критерии оценивания формируемых компетенций

Критерии оценки учебной деятельности по «Математики»

Результатом проверки уровня усвоения учебного материала является отметка. При оценке знаний учащихся предполагается обращать внимание на правильность, осознанность, логичность и доказательность в изложении материала, точность использования математической терминологии, самостоятельность ответа. Оценка знаний предполагает учёт индивидуальных особенностей учащихся, дифференцированный подход к организации работы.

Исходя из поставленных целей, учитывается:

- правильность и осознанность изложения содержания, полноту раскрытия понятий, точность употребления научных терминов;
- степень формирования интеллектуальных и общеучебных умений;
- самостоятельность ответа;
- речевую грамотность и логическую последовательность ответа.

Критерии оценки *устных ответов*

	Критерии оценки	Баллы	Оценка
1	•показывает глубокое и полное знание и понимание всего объема программного материала; полное понимание сущности рассматриваемых понятий, явлений и закономерностей, теорий, взаимосвязей; • умеет составить полный и правильный ответ на основе изученного материала; выделять главные положения, самостоятельно подтверждать ответ конкретными примерами, фактами; самостоятельно и аргументировано делать анализ, обобщения, выводы. Устанавливать межпредметные (на основе ранее приобретенных знаний) и внутрипредметные связи, творчески применять полученные знания в незнакомой ситуации. Последовательно, четко, связно, обоснованно и безошибочно излагать учебный материал; давать ответ в логической последовательности с использованием принятой терминологии; делать собственные выводы; формулировать точное определение и истолкование основных понятий, законов, теорий; при ответе не повторять дословно текст учебника; излагать материал литературным языком; правильно и обстоятельно отвечать на дополнительные вопросы учителя. Самостоятельно и рационально использовать наглядные пособия, справочные материалы, учебник, дополнительную литературу, первоисточники; применять систему	5	Отлично

	условных обозначений при ведении записей, сопровождающих ответ; использование для доказательства выводов из наблюдений и опытов; • самостоятельно, уверенно и безошибочно применяет полученные знания в решении проблем на творческом уровне; допускает не более одного недочета, который легко исправляет по требованию учителя; имеет необходимые навыки работы с приборами, чертежами, схемами и графиками, сопутствующими ответу; записи, сопровождающие ответ, соответствуют требованиям. • полно раскрыл содержание материала в объеме, предусмотренном программой и учебником, • изложил материал грамотным языком в определенной логической последовательности, точно используя математическую терминологию и символику; • правильно выполнил рисунки, чертежи, графики, сопутствующие ответу; • показал умение иллюстрировать теоретические положения конкретными примерами, применять их в новой ситуации при выполнении практического задания; • продемонстрировал сформированность и устойчивость используемых при отработке умений и навыков, усвоение ранее изученных сопутствующих вопросов; • отвечал самостоятельно без наводящих вопросов преподавателя. Возможны одна-две неточности при освещении второстепенных вопросов или в выкладках, которые студент легко исправил по замечанию преподавателя.		
2	• удовлетворяет названным выше требованиям, но обучающийся: • допускает одну негрубую ошибку или не более двух недочетов и может их исправить самостоятельно, или при небольшой помощи преподавателя; • не обладает достаточным навыком работы со справочной литературой (например, студент умеет все найти, правильно ориентируется в справочниках, но работает медленно)	4	Хорошо
3	• неполно или непоследовательно раскрыто содержание материала, но показано общее понимание вопроса и продемонстрированы умения, достаточные для дальнейшего усвоения программного материала (определенные «Требованиями к математической подготовке учащихся»); • имелись затруднения или допущены ошибки в определении понятий, использовании	3	Удовлетворительно

	математической терминологии, чертежах, выкладках, исправленные после нескольких наводящих вопросов преподавателя; • студент не справился с применением теории в новой ситуации при выполнении практического задания, но выполнил задания обязательного уровня сложности по данной теме; • при знании теоретического материала выявлена недостаточная сформированность основных умений и навыков.		
4	• не знает и не понимает значительную или основную часть программного материала в пределах поставленных вопросов. Имеет слабо сформированные и неполные знания и не умеет применять их к решению конкретных вопросов и задач по образцу и к проведению опытов. При ответе (на один вопрос) допускает более двух грубых ошибок, которые не может исправить даже при помощи преподавателя.	2-0	Неудовлетворительно

Критерии оценки письменной*самостоятельной работы*

	Критерии оценки	**Баллы**	**Оценка**
1	Выполнил работу без ошибок и недочетов. Допустил не более одного недочета. В работах с избыточной плотностью заданий допускается выставление отметки «5» в соответствии с заранее оговоренным нормативом.	5	Отлично
2	Выполнил работу полностью, но допустил в ней не более одной негрубой ошибки (за исключением решения количественных физических задач) и одного недочета или не более двух недочетов. В работах с избыточной плотностью заданий допускается выставление отметки «4» в соответствии с заранее оговоренным нормативом.	4	Хорошо
3	Правильно выполнил не менее половины работы или допустил: • не более двух грубых ошибок; • или не более одной грубой и одной негрубой ошибки и одного недочета; • или не более двух-трех негрубых ошибок; • или выполнил решение количественной физической задачи по действиям без вывода рабочей формулы при наличии правильного ответа • или одной негрубой ошибки и трех	3	Удовлетворительно

	недочетов; • или при отсутствии ошибок, но при наличии четырех-пяти недочетов. В работах с избыточной плотностью заданий допускается выставление отметки «3» в соответствии с заранее оговоренным нормативом.		
4	Допустил число ошибок и недочетов, превосходящее норму, при которой может быть выставлена отметка «3». Правильно выполнил менее части работы, достаточной для выставления отметки «3».	2-0	Неудовлетворительно

Критерии оценки *контрольной работы*

	Критерии оценки	**Баллы**	**Оценка**
1	•контрольная работа представлена в установленный срок и оформлена в строгом соответствии с изложенными требованиями; •показан высокий уровень знания изученного материала по заданной теме, проявлен творческий подход при ответе на вопросы, умение глубоко анализировать проблему и делать обобщающие выводы; •работа выполнена грамотно с точки зрения поставленной задачи, т. е. без ошибок и недочетов или допущено не более одного недочета.	5	Отлично
2	•контрольная работа представлена в установленный срок и оформлена в соответствии с изложенными требованиями; •показан достаточный уровень знания изученного материала по заданной теме, проявлен творческий подход при ответе на вопросы, умение анализировать проблему и делать обобщающие выводы; •работа выполнена полностью, но допущено в ней: а) не более одной негрубой ошибки и одного недочета; б) или не более двух недочетов.	4	Хорошо
3	•контрольная работа представлена в установленный срок, при оформлении работы допущены незначительные отклонения от изложенных требований; •показаны минимальные знания по основным темам контрольной работы;	3	Удовлетворительно

	•выполнено не менее половины работы или допущены в ней: а) не более двух грубых ошибок, б) не более одной грубой ошибки и одного недочета, в) не более двух-трех негрубых ошибок, г) одна негрубая ошибка и три недочета, д) при отсутствии ошибок 4–5 недочетов.		
4	•число ошибок и недочетов превосходит норму, при которой может быть выставлена оценка «удовлетворительно» или если правильно выполнено менее половины работы; •если обучающийся не приступал к выполнению работы или правильно выполнил не более 10 процентов всех заданий.	2-0	Неудовлетворительно

Таблица соответствия балльно-рейтингового и отметочного контроля

Уровень сформированности компетенций	Сумма рейтинговых баллов	Традиционная оценка
Повышенный	90-100	Отлично
Базовый	75-89	Хорошо
Пороговый	60-74	Удовлетворительно
Недостаточный	Менее 60	Неудовлетворительно

4. Контрольно-оценочные средства

4.1. Материалы оценочных средств для входного контроля

Образовательные результаты, подлежащие проверке (элементы):
ПРб 1, ПРб 5, ПРб 6, ПРб 9, ПРб 12, ПРб 14.
ПРу 1, ПРу 5, ПРу 7, ПРу 8, ПРу 18, ПРу 19.

Вариант 1.

<u>Обязательная часть</u>

1. Какое из следующих чисел заключено между числами $\frac{10}{17}$ и $\frac{5}{8}$? *В ответе укажите номер правильного варианта.*
   1) 0,4
   2) 0,5
   3) 0,6
   4) 0,7

2. Решите неравенство $20 - 3(x - 5) < 19 - 7x$. *В ответе укажите номер правильного варианта.*
   1) $(-4;\ +\infty)$
   2) $(-\infty;\ -\frac{1}{4})$
   3) $\left(-\frac{1}{4};\ +\infty\right)$
   4) $(-\infty;\ -4)$

3. Установите соответствие между графиками функций и формулами, которые их задают.

А)	Б)	В)
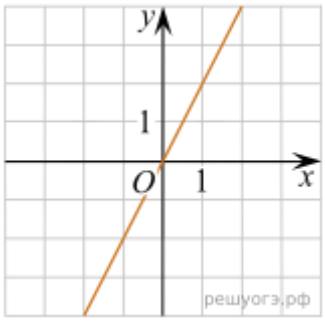	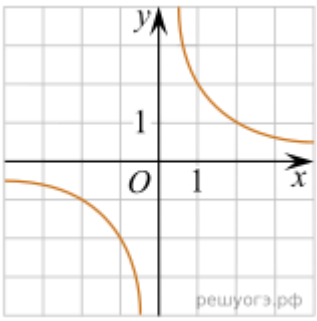	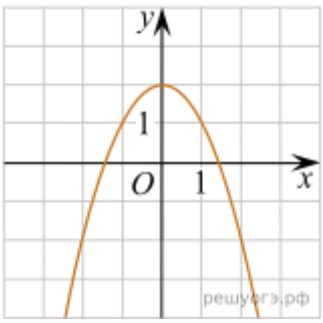

1) $y = \frac{2}{x}$ 2) $y = x^2 - 2$ 3) $y = 2x$ 4) $y = 2 - x^2$

Запишите в ответ цифры, расположив их в порядке, соответствующем буквам:

А	Б	В

При выполнении заданий 4-7 запишите ход решения и полученный ответ.

4. Найдите значение выражения $\left(2\frac{3}{4}+2\frac{1}{5}\right)\cdot 16$.
5. Решите уравнение $(x-4)^2+(x+9)^2=2x^2$.
6. Предприятие изготовило за квартал 500 деталей, из которых 60% имели высшую категорию качества. Сколько деталей высшей категории качества изготовило предприятие?
7. Высота BH параллелограмма $ABCD$ делит его сторону AD на отрезки $AH = 1$ и $HD = 28$. Диагональ параллелограмма BD равна 53. Найдите площадь параллелограмма.

<u>Дополнительная часть</u>

При выполнении задания 8 запишите ход, обоснование решения и полученный ответ.

8. Из 400 деталей 16 оказались бракованными. Какой процент составляют качественные детали?

Вариант 2.

<u>Обязательная часть</u>

1. Какому промежутку принадлежит число $\sqrt{26}$? *В ответе укажите номер правильного варианта.*
   1) [4; 5]
   2) [5; 6]
   3) [6; 7]
   4) [7; 8]
2. Решите неравенство $9x-4(2x+1)>-8$. *В ответе укажите номер правильного варианта.*
   1) $(-4; +\infty)$
   2) $(-12; +\infty)$
   3) $(-\infty; -4)$
   4) $(-\infty; -12)$
3.

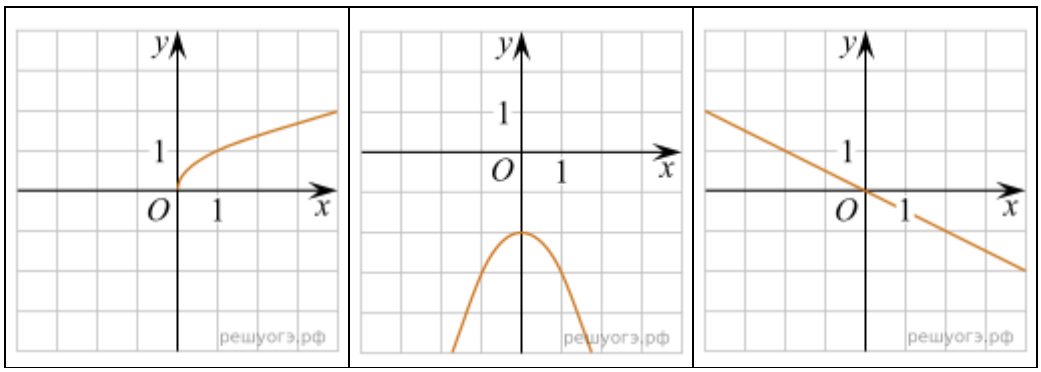

Установите соответствие между графиками функций и формулами, которые их задают.

А)	Б)	В)

1) $y = -\frac{1}{2}x$ 2) $y = -\frac{1}{x}$ 3) $y = -x^2 - 2$ 4) $y = \sqrt{x}$

Запишите в ответ цифры, расположив их в порядке, соответствующем буквам:

А	Б	В

При выполнении заданий 4-7 запишите ход решения и полученный ответ.

4. Найдите значение выражения $1\frac{8}{17} : \left(\frac{12}{17} + 2\frac{7}{11}\right)$.
5. Решите уравнение $(x+2)^2 + (x-3)^2 = 2x^2$.
6. Предприятие изготовило за квартал 600 деталей, из которых 40% имели высшую категорию качества. Сколько деталей высшей категории качества изготовило предприятие?
7. Основания трапеции равны 18 и 12, одна из боковых сторон равна $4\sqrt{2}$, а угол между ней и одним из оснований равен 135°. Найдите площадь трапеции.

<u>Дополнительная часть</u>

При выполнении задания 8 запишите ход, обоснование решения и полученный ответ.

8. Из 800 деталей 24оказались бракованными. Какой процент составляют качественные детали?

4.2. Материалы оценочных средств для текущего контроля

Текущий контроль проводится во время аудиторных занятий по математике в соответствии с учебным планом и рабочей программы ОД «Математика» по всем разделам программы. В качестве текущего контроля применяются теоретические вопросы, самостоятельная работа, системы заданий в тестовой форме, контрольные работы по разделам.

4.2.1 Теоретические вопросы

Теоретическая часть проходит в форме устных ответов: обучающиеся вытягивают пять карточек с вопросами, дают полный ответ (со списком вопросов обучающиеся знакомятся в начале изучения раздела).

4.2.1.1. Степени и корни. Степенная функция

Образовательные результаты, подлежащие проверке (элементы):
ПРб 01, ПРб 02, ПРб 03, ПРб 05, ПРб 06, ПРб 14.
ПРу 1, ПРу 5, ПРу 6, ПРу 7, ПРу 8, ПРу 18, ПРу 19.

Теоретические вопросы:

1. Дайте определение арифметического квадратного корня (не забываем пояснить область определения и область значений, иначе определение не раскрыто).
2. Дайте определение коня *n*-ой степени из числа (не забываем пояснить область определения и область значений, иначе определение не раскрыто)
3. Запишите и произнесите вслух все известные вам свойства корней.
4. Запишите и произнесите вслух все известные вам свойства степеней.
5. На что необходимо обратить внимание при решении иррационального уравнения четной степени?
6. Чему равен корень четной степени из отрицательного числа? Приведите пример.
7. Чему равен корень нечетной степени из отрицательного числа? Приведите пример.
8. На что стоит обратить внимание при решении иррациональных, дробно-рациональных уравнений и неравенств?
9. Назовите правило внесения множителя под знак корня.
10. Как избавляются от иррациональности в знаменателе?
11. Дайте определение степени с дробным и отрицательным показателем, сформулируйте их свойства.
12. Степенная функция – это функция …
13. Свойства степенной функции различаются в зависимости от …
14. Свойства степенной функции при четном значении *n*. Графиком функции является … , расположенная в … полуплоскости координат.

15. Свойства степенной функции при нечетном значении *n*. Графиком функции является …
16. Уравнения, в которых переменная ….., называются иррациональными.
17. Решение иррациональных уравнений сводится к переходу от иррационального к рациональному уравнению …

4.2.1.2 Показательная функция

Образовательные результаты, подлежащие проверке (элементы):
ПРб 01, ПРб 02, ПРб 03, ПРб 04, ПРб 05, ПРб 06, ПРб 14.
ПРу 01, ПРу 05, ПРу 06, ПРу 07, ПРу 08, ПРу 18, ПРу 19.

Теоретические вопросы:

1. Какая функция называется показательной?
2. Что является областью определения и множеством значений показательной функции?
3. Является ли показательная функция четной?
4. При каком условии показательная функция является возрастающей?
5. При каком условии показательная функция является убывающей?
6. Как зависит изменение показательной функции от основания?
7. Перечислите свойства функции $y=a^x$ при $a>1$.
8. Перечислите свойства функции $y=a^x$ при $0<a<1$.
9. Почему функция $y=2^x$ является возрастающей?
10. Какие преобразования необходимо выполнить на координатной плоскости с графиком $y=(0,5^x)$, чтобы получить график функции $y=2^x$?
11. Сколько точек пересечения имеют графики функций $y=2^x$ и $y=(0,28)^x$?
12. Какое уравнение называется показательным?
13. Почему при решении показательных уравнений полагают, что $a>0$, $a\neq0$?
14. $y=a^x$. При $a>0$ функция …
15. Укажи координаты точки пересечения $y=a^x$ с осью Ox.
16. Дано уравнение $a^{f(x)}=1$. Можно ли утверждать, что $f(x)=0$.
17. Сформулируйте правило решения простейших показательных уравнений.
18. При каких **b** показательное уравнение $\mathbf{a^x=b}$ имеет корень?
19. Сколько корней имеет уравнение $\mathbf{a^x=b}$**?**
20. Как решать уравнение вида $\mathbf{a^{f(x)}=a^{g(x)}}$**?**
21. В чем заключается графический способ решения уравнений.
22. Дайте определение показательного неравенства?

23. Сформулируйте методы решения показательных неравенств.

4.2.1.3. Логарифмы. Логарифмическая функция

Образовательные результаты, подлежащие проверке (элементы):
ПРб 01, ПРб 02, ПРб 03, ПРб 04, ПРб 05, ПРб 06, ПРб 14.
ПРу 01, ПРу 05, ПРу 06, ПРу 07, ПРу 08, ПРу 18, ПРу 19.

Теоретические вопросы:

1. Дайте определение логарифма.
2. Сформулируйте название действия нахождения логарифма.
3. Запишите основание натурального логарифма.
4. Сформулируйте основное логарифмическое тождество.
5. Сформулируйте теорему о логарифме произведения.
6. Сформулируйте теорему о логарифме частного.
7. Приведите формулу перехода к новому основанию.
8. Какие свойства логарифма используются при выполнении тождественных преобразований?
9. Какой логарифм называется десятичным?
10. Дайте определение логарифмической функции.
11. Сформулируйте определение логарифмического уравнения.
12. Сформулируйте методы решения логарифмических уравнений.
13. Дайте определение логарифмического неравенства.
14. Сформулируйте методы решения логарифмических неравенств.
15. Запишите общий вид логарифмической функции.
16. Как представить число в виде логарифма по основанию а?
17. Изобразите схематично график логарифмической функции.
18. Как определить посторонний корень логарифмического уравнения?
19. Перечислите основные свойства логарифмов $a>1$, $a\neq 1$.
20. Обязательно ли при решении логарифмического уравнения находить область существования функций, входящих в уравнение?
21. На что, в первую очередь следует обратить внимание при решении логарифмического неравенства?

4.2.1.4. Комплексные числа

Теоретические вопросы:

1. Дать определение комплексного числа.
2. Сформулировать определение мнимой единицы.
3. Как найти степень мнимой единицы?
4. Какие комплексные числа называют равными, сопряженными?
5. Записать формулу для нахождения произвольной степени мнимой единицы.
6. Приведите примеры чисто мнимых чисел.

7. Дать определение суммы двух комплексных чисел.
8. Дать определение частного двух комплексных чисел.
9. Как изображаются комплексные числа на координатной плоскости?
10. Дайте определение модуля и аргумента комплексного числа.
11. Запишите формулу для нахождения модуля комплексного числа.
12. Запишите формулу для нахождения модуля комплексного числа.
13. Как найти аргумент комплексного числа?
14. Запишите общий вид комплексного числа в тригонометрической форме.
15. Как перемножить два комплексного числа в тригонометрической форме?
16. Как разделить два комплексного числа в тригонометрической форме?
17. Как возвести в степень комплексное число в тригонометрической форме?
18. Сколько значений имеет корень n-й степени из комплексного числа?
19. Как найти все значения корня n-й степени из комплексного числа из комплексного числа?
20. Запишите общий вид комплексного числа в показательной форме.
21. Как осуществляется переход от алгебраической формы комплексного числа к показательной форме?
22. Как перемножить два комплексного числа в показательной форме?
23. Как разделить два комплексного числа в показательной форме?
24. Как возвести в степень комплексное число в показательной форме?
25. Как найти все значения корня n-й степени из комплексного числа в показательной форме?

4.2.1.5. Основы тригонометрии. Тригонометрические функции

Образовательные результаты, подлежащие проверке (элементы):
ПРб 01, ПРб 03, ПРб 05, ПРб 14.
ПРу 01, ПРу 06, ПРу 07, ПРу 08, ПРу 18, ПРу 19.

<u>Теоретические вопросы:</u>

1. Как строится угол на числовой окружности?
2. Дайте определение 1 радиана и 1 градуса.
3. Запишите формулу перехода от градусного измерения угла к радианному.
4. Дайте определение основным тригонометрическим функциям произвольного угла.
5. Дайте определение основным тригонометрическим функциям острого угла в прямоугольном треугольнике.
6. Перечислите значения некоторых тригонометрических функций.

7. Приведите знаки основных тригонометрических функций в разных четвертях.
8. Запишите основное тригонометрическое тождество.
9. Запишите формулу, связывающую тангенс и котангенс угла.
10. Запишите формулы, связывающие тангенс с косинусом и синус с котангенсом.
11. Перечислите основные формулы сложения.
12. Сформулируйте мнемоническое правило для запоминания формул приведения.
13. Сформулируйте правило написания формул приведения.
14. Приведите пример на применение формул приведения.
15. Приведите формулы суммы углов.
16. Запишите формулы двойного угла тригонометрических функций.
17. Запишите формулы половинного аргумента тригонометрических функций.
18. Запишите формулы преобразования суммы тригонометрических функций в произведение.
19. Запишите формулы преобразования произведения тригонометрических функций в сумму.
20. Выражение тригонометрических функций через тангенс половинного аргумента.
21. Перечислите формулы для решения простейших тригонометрических уравнений в общем виде.
22. Дайте определение арксинуса числа.
23. Дайте определение арккосинуса числа.
24. Как проходит линия тангенсов?
25. Как проходит линия котангенсов?
26. Приведите формулы решения простейших тригонометрических уравнений.
27. Перечислите формулы частных случаев решения простейших тригонометрических уравнений.
28. Объясните метод решения простейших тригонометрических уравнений с помощью единичной окружности.
29. Приведите формулы решения простейших тригонометрических уравнений.
30. Укажите два основных метода решения тригонометрических уравнений.
31. Дайте определение однородного тригонометрического уравнения первой и второй степеней.
32. Укажите способ решения однородного тригонометрического уравнения первой степени.

33. Приведите методы решения тригонометрических уравнений в зависимости от типа.
34. Что называется простейшими тригонометрическими неравенствами?
35. Проиллюстрируйте решение неравенства sin x>m на единичной окружности.
36. Расскажите о методе замены переменной пи решении тригонометрических неравенств.
37. Как применяется метод интервалов при решении тригонометрических неравенств?

4.2.1.6. Производная функции, ее применение

Образовательные результаты, подлежащие проверке (элементы):

ПРб 01, ПРб 04, ПРб 06, ПРб 14.

ПРу 01, ПРу 06, ПРу 07, ПРу 08, ПРу 09, ПРу 10, ПРу 11, ПРу 18, ПРу 19.

Теоретические вопросы:

1. Продолжите определение: «Последовательность – это…».
2. Приведите пример арифметической прогрессии.
3. Приведите пример геометрической прогрессии.
4. Приведите пример бесконечно убывающей геометрической прогрессии.
5. Продолжите определение: «Производная – это…».
6. Раскройте геометрический смысл производной.
7. Продолжите определение: «Касательная – это…».
8. Раскройте физический смысл производной.
9. Что такое дифференцирование?
10. Перечислите правила вычисления производных.
11. Чему равна производная степенной функции?
12. Чему равна производная произведения?
13. Чему равна производная частного?
14. Чему равна производная сложной функции?
15. Какой вид имеет уравнение касательной?
16. Когда касательная параллельна оси Ох?
17. Точки, в которых производная равна нулю, называются…
18. Сформулируйте признак возрастания функции.
19. Если на интервале функция возрастает, то значение производной на этом интервале…
20. Дифференцируемая функция может иметь экстремум в тех точках, где …
21. Сформулируйте признак убывания функции.
22. Сформулируйте признак точки максимума функции.
23. Сформулируйте признак точки минимума функции.

24. Если график производной расположен выше оси Ох на интервале, то функция…

25. Если график производной пересекает ось Ох в точке х0, располагается сначала ниже, потом выше Ох, то х0 для функции является …

26. Какие точки называются точками экстремума?

27. Какая точка называется точкой перегиба?

28. Составьте алгоритм решения задач на нахождения наибольшего и наименьшего значения функции на отрезке?

29. Составьте алгоритм исследования и построения графика функции с помощью производной.

30. Как найти вертикальную асимптоту графика функции?

4.2.1.7. Первообразная функции, ее применение

Образовательные результаты, подлежащие проверке (элементы):

ПРб 01, ПРб 04, ПРб 06, ПРб 14.

ПРу 01, ПРу 06, ПРу 07, ПРу 08, ПРу 09, ПРу 10, ПРу 11, ПРу 18, ПРу 19.

Теоретические вопросы:

1. Сформулируйте определение перообразной.
2. Сформулируйте основное свойство первообразной. Геометрический смысл основного свойства первообразных.
3. Сформулируйте три правила нахождения первообразных.
4. Какую фигуру называют криволинейной трапецией?
5. Запишите формулу для вычисления площади криволинейной трапеции.
6. Объясните, что такое интеграл. Запишите формулу Ньютона-Лейбница.
7. Геометрический и физический смысл определенного интеграла.
8. Что такое интегрирование?

4.2.1.8. Прямые и плоскости в пространстве

Образовательные результаты, подлежащие проверке (элементы):

ПРб 01, ПРб 09, ПРб 11, ПРб 12, ПРб 14.

ПРу 01, ПРу 14, ПРу 15, ПРу 16, ПРу 18, ПРу 19.

Теоретические вопросы:

1. Сформулируйте три аксиомы стереометрии
2. Сформулируйте теоремы, следующие из аксиом стереометрии
3. Дайте определение параллельных прямых в пространстве.
4. Перечислите случаи взаимного расположения двух прямых в пространстве.
5. Дайте определение параллельности прямой и плоскости.

6. Перечислите случаи взаимного расположения прямой и плоскости.
7. Сформулируйте признак скрещивающихся прямых.
8. Дайте определение скрещивающихся прямых.
9. Сформулируйте признак параллельности прямой и плоскости.
10. Сформулируйте признак параллельности плоскостей.
11. Сформулируйте свойства параллельных плоскостей.
12. Сформулируйте теоремы о параллельности прямых в пространстве
13. Верно ли, что через точку вне данной плоскости проходит прямая, параллельная данной плоскости, и при том только одна?
14. Верно ли, сто через точку вне данной плоскости проходит плоскость, параллельная данной плоскости, и притом только одна?
15. Могут ли скрещивающиеся прямые быть параллельными одной плоскости?
16. Могут ли скрещивающиеся прямые быть параллельными третьей прямой?
17. Сформулируйте определение перпендикулярности прямой и плоскости.
18. Сформулируйте признак перпендикулярности прямой и плоскости.
19. Сформулируйте теорему о прямой, перпендикулярной к плоскости.
20. Сформулируйте свойства, связывающие параллельность прямых и их перпендикулярность к плоскости.
21. Сформулируйте теорему о трех перпендикулярах.
22. Сформулируйте теорему, обратную к теореме о трех перпендикулярах.
23. Дайте определение двугранного угла.
24. Дайте определение угла между прямой и плоскостью.
25. Сформулируйте теорему о диагонали прямоугольного параллелепипеда.
26. Сформулируйте признак перпендикулярности плоскостей.
27. Верно ли, что плоскость, перпендикулярна к данной прямой, перпендикулярна к любой плоскости, содержащей эту прямую?
28. Верно ли, что прямая. перпендикулярная к двум данным пересекающимися прямым, перпендикулярна к любой плоскости, содержащей эти прямые?
29. Может ли расстояние от точки до плоскости изображаться двумя различными отрезками?
30. Может ли расстояние между параллельными плоскостями изображаться двумя различными отрезками?
31. OA – перпендикуляр к плоскости треугольника ABC. Назовите угол между прямой OB и плоскостью ABC.
32. OA – перпендикуляр к плоскости треугольника ABC. Назовите угол между прямой OC и плоскостью ABC.

4.2.1.9. Координаты и векторы

Образовательные результаты, подлежащие проверке (элементы):
ПРб 01, ПРб 09, ПРб 11, ПРб 12, ПРб 13.
ПРу 01, ПРу 14, ПРу 15, ПРу 16, ПРу 17, ПРу 19.

Теоретические вопросы:

1. Дайте определение вектора.
2. Дайте определение коллинеарных векторов.
3. Дайте определение произведения вектора на число.
4. Дайте определение равных векторов.
5. Сформулируйте правило треугольника для сложения двух векторов.
6. Сформулируйте правило многоугольника для сложения нескольких векторов.
7. Дайте определение компланарных векторов.
8. Сформулируйте признак компланарности трех векторов.
9. Сформулируйте теорему о разложении вектора по трем некомпланарным векторам.
10. Опишите с помощью чертежа правило параллелепипеда для сложения трех некомпланарных векторов.
11. Верно ли, что векторы, лежащие на боковых ребрах призмы, коллинеарны?
12. Верно ли, что векторы, лежащие на боковых ребрах пирамиды, коллинеарны?
13. Могут ли три компланарных вектора лежать на трех взаимно перпендикулярных прямых?
14. Могут ли три некомпланарных вектора лежать на трех параллельных прямых?
15. Верно ли, что координаты точки равны соответствующим координатам ее радиус-вектора?
16. Может ли длина вектора быть меньше одной из его координат?
17. Может ли длина вектора равняться одной из его координат?
18. Назовите координатную плоскость, в которой лежит точка M(0;-2;8).
19. Назовите координатную плоскость, в которой лежит точка M(-1;0;5).
20. Из точек A(2;0;-4), B(3;0;0),C(0;1;0),D(-1;7;0);E(0;0;11) выберите точку, лежащую на оси аппликат
21. Из точек A(2;0;-4), B(3;0;0),C(0;1;0),D(-1;7;0);E(0;0;11) выберите точку, лежащую на оси ординат.
22. Верно ли, что величина скалярного произведения векторов зависит от величины угла между ними?
23. Верно ли, что величина скалярного произведения векторов зависит от их длины?

24. Может ли скалярное произведение двух векторов быть равным их сумме?
25. Может ли скалярное произведение двух векторов быть равным произведению быть равным произведению одного из них на число?
26. Запишите формулу координат середины отрезка.
27. Запишите формулу длины вектора в пространстве.
28. Запишите формулу расстояния между двумя точками в пространстве.
29. Дайте определение скалярного произведения векторов в пространстве.
30. Запишите формулу вычисления скалярного произведения двух векторов по их координатам

4.2.1.10. Многогранники и тела вращения

Образовательные результаты, подлежащие проверке (элементы):
ПРб 01, ПРб 06, ПРб 09, ПРб 10, ПРб 11, ПРб 12, ПРб 14.
ПРу 01, ПРу 12, ПРу 13, ПРу 14, ПРу 15, ПРу 16, ПРу 18, ПРу 19

Теоретические вопросы:

1. Дайте определение прямой призмы.
2. Дайте определение правильной призмы.
3. Дайте определение правильной пирамиды.
4. Дайте определение апофемы правильной пирамиды.
5. Запищите формулы площадей боковой и полной поверхности правильной призмы.
6. Запищите формулы площадей боковой и полной поверхностей правильной пирамиды.
7. Дайте определение правильной усеченной пирамиды. Запишите формулы площадей ее боковой и полной поверхностей.
8. Дайте определение правильного многогранника.
9. Перечислите элементы симметрии многогранника.
10. Перечислите виды правильных многогранников.
11. Верно ли, что все грани прямой призмы – прямоугольники?
12. Верно ли, что боковые грани наклонной призмы – параллелограммы?
13. Может ли сечение куба делить его на две правильные призмы?
14. Может ли сечение куба делить его на две прямых треугольных призмы?
15. В треугольной пирамиде DABСназовите высоту, если боковые грани DAB и DBC перпендикулярны к основанию ABC.
16. В треугольной пирамиде DABСназовите высоту, если боковые грани DBC и DAC перпендикулярны к основанию ABC.
17. Дайте определение цилиндра. Нарисуйте цилиндр, укажите его образующую и осевое сечение.

18. Дайте определение конуса. Нарисуйте конус, укажите его образующую и осевое сечение.
19. Запишите формулы площадей боковой и полной поверхностей конуса.
20. Запишите формулы площадей боковой и полной поверхностей цилиндра.
21. Дайте определение сферы и шара.
22. Дайте определение касательной плоскости к сфере.
23. Запишите формулу площади боковой поверхности усеченного конуса.
24. Запишите формулу площади сферы.
25. Запишите уравнение сферы с данным центром и радиусом. Опишите все случаи взаимного расположения сферы и плоскости, удаленной от центра сферы на заданное расстояние.
26. Сформулируйте свойство и признак касательной плоскости к сфере.
27. Верно ли, что все точки шара удалены от центра на расстояние, равное радиусу шара?
28. Верно ли, что все точки сферы удалены от центра на расстояние, равное радиусу сферы?
29. Может ли осевое сечение цилиндра быть трапецией.
30. Может ли осевое сечение конуса быть неравнобедренным треугольником?
31. Запишите формулу объема прямоугольного параллелепипеда.
32. Запишите формулу объема куба.
33. Запишите формулу объема прямой призмы.
34. Запишите формулу объема конуса.
35. Запишите формулу объема цилиндра.
36. Запишите формулу объема пирамиды.
37. Запишите формулу объема шара.
38. Запишите формулу площади сферы.
39. Запишите формулу объема усеченной пирамиды.
40. Запишите формулу объема усеченного конуса.
41. Верно ли, что прямая и наклонная призмы с соответственно равными основаниями могут иметь равные объемы?
42. Верно ли, что правильная и неправильная пирамиды с равными основаниями могут иметь равные объемы?
43. Могут ли два цилиндра с равными объемами иметь неравные радиусы?
44. Могут ли два шара с равными объемами иметь неравные радиусы?

4.2.1.11 Элементы комбинаторики, статистики и теории вероятностей

Образовательные результаты, подлежащие проверке (элементы):
ПРб 07, ПРб 08, ПРб 14.
ПРу 01, ПРу 02, ПРу 03, ПРу 04, ПРу 12, ПРу 13, ПРу 14, ПРу 18, ПРу 19.

Теоретические вопросы:

1. Продолжите определение: «Случайное событие – это…». Приведите пример.
2. Что изучает наука комбинаторика?
3. Приведите пример достоверного события.
4. Приведите пример невозможного события.
5. Продолжите определение: «Вероятность случайного события – это…».
6. Сформулируйте правило нахождения сложения вероятностей.
7. Сформулируйте правило умножения вероятностей.
8. Дайте определение случайным величинам.
9. Как найти среднее арифметическое числового ряда?
10. Как найти медиану числового ряда?
11. Как вычисляется размах числового ряда?
12. Может ли ряд чисел иметь более одной моды?
13. Ряд, в котором каждое последующее число меньше (или больше) предыдущего, называется…
14. Для чего нужны диаграммы, графики? Перечислите виды диаграмм.
15. Приведите примеры проявления закона больших чисел в природных явлениях.
16. Приведите примеры проявления закона больших чисел в общественных явлениях.
17. Что изучает статистика?
18. Продолжите определение: «Сочетание – это…».
19. Продолжите определение: «Размещение – это…».
20. Продолжите определение: «Перестановки – это…».
21. Приведите пример множества из реальной жизни.
22. Приведите пример операции пересечения множеств.
23. Приведите пример операции объединения множеств.
24. Приведите пример операции разности множеств.
25. Какие исходы называют
26. Раскройте понятия «граф», «дерево», «цикл».

4.2.1.12. Множества. Элементы теории графов

Образовательные результаты, подлежащие проверке (элементы):
ПРб 01, ПРб 02.
ПРу 01, ПРу 02, ПРу 03.

Теоретические вопросы:

1. Сформулируйте определение множества.
2. Как можно задать множество?
3. Какие множества называются равными?

4. Какое множество называют пустым?
5. Какое множество является подмножеством другого множества?
6. Какие основные операции выполняются над множествами?
7. Как определяется объединение множеств?
8. Как определяется пересечение множеств?
9. Как определяется разность множеств?
10. Какие бывают множества?
11. Сформулируйте определение графа.
12. Точки графа называются…
13. Линии графа называются…
14. Если ребро графа соединяет две его вершины, то говорят, что это ребро им…
15. Если существует ребро, инцидентное двум вершинам графа, то эти вершины являются…
16. Как называется ребро, имеющее совпадающие начало и конец?
17. Ребра называются смежными, если они …
18. Эйлеров цикл…
19. Гамильтонов цикл…
20. В эйлеровом графе все вершины, какой степени?
21. Как найти степень вершины графа?
22. Назовите отличительные черты полного и неполного графов.
23. Назовите отличительные черты связного и несвязного графов.
24. Расстояние между вершинами есть…
25. Дерево есть….
26. Ребра называются кратными, если они …
27. Расстояние до вершины дерева называют …
28. Конечный связный граф с выделенной вершиной(корнем), не имеющий циклов, называют…
29. Дерево, в котором поддеревья каждого узла образуют упорядоченное подмножество, называется…
30. Если каждая из вершин неориентированного графа соединена ребрами с остальными, то такой граф называется…

4.2.2. Письменная самостоятельная работа
4.2.2.1 Степени и корни. Степенная функция

Образовательные результаты, подлежащие проверке (элементы):
ПРб 01, ПРб 02, ПРб 03, ПРб 05, ПРб 06, ПРб 14.
ПРу 1, ПРу 5, ПРу 6, ПРу 7, ПРу 8, ПРу 18, ПРу 19.

Индивидуальная самостоятельная работа **№1**
по теме **«Степени и корни. Степенная функция»**

Вариант №1

1. Вычислить:

1) $\frac{15^{\frac{2}{3}}\cdot 3^{\frac{7}{3}}}{5^{-\frac{1}{3}}}$; 2) $\left(\frac{4}{5}\right)^{-2}-\left(\frac{1}{27}\right)^{\frac{1}{3}}+4\cdot 379^{0}$; 3) $\left(\sqrt[3]{128}+\sqrt[3]{\frac{1}{4}}\right):\sqrt[3]{2}$.

2. Упростить выражение: 1) $\sqrt[5]{\frac{ab^2}{c}}\cdot\sqrt[5]{\frac{a^5b}{c^2}}$; 2) $\frac{a^{-3}\cdot a^{\frac{7}{3}}}{a^{\frac{1}{3}}}$.

3. Сократить дробь $\frac{a-9a^{\frac{1}{2}}}{7a^{\frac{1}{4}}+21}$.

4. Сравнить числа $\sqrt[5]{\left(\frac{2}{9}\right)^3}$ и $\sqrt[5]{\left(\frac{1}{4}\right)^3}$.

5. Упростить выражение $\left(\sqrt[3]{a}+\sqrt[3]{b}\right)^2-\left(\sqrt[3]{a}-\sqrt[3]{b}\right)^2$.

Вариант №2

1. Вычислить:

1) $\frac{7}{36}\cdot 9+8\cdot\frac{11}{32}+\frac{9}{10}\cdot\frac{5}{18}$; 2) $\left(\frac{1}{27}\cdot 125^{-1}\right)^{-\frac{1}{3}}$; 3) $\left(2\frac{10}{27}\right)^{-\frac{2}{3}}\cdot\left(\frac{3}{4}\right)^2$.

2. Упростить выражение: 1) $(a^{2.5})^2\cdot\sqrt[5]{a}$; 2) $\sqrt[7]{a^2}\cdot\left(a^{\frac{3}{14}}\right)^2$.

3. Сократить дробь $\frac{ab^{\frac{3}{2}}-b^{\frac{1}{2}}}{a^{\frac{1}{2}}b^{\frac{1}{2}}-1}$.

4. Сравнить числа $\left(\frac{11}{12}\right)^{-\sqrt{5}}$ и $\left(\frac{12}{13}\right)^{-\sqrt{5}}$.

5. Упростить выражение $\left(\sqrt[3]{a}+\sqrt[3]{b}\right)\left(a^{\frac{2}{3}}+b^{\frac{2}{3}}-\sqrt[3]{ab}\right)$.

Индивидуальная самостоятельная работа **№2**
по теме **«Равносильные уравнения и неравенства»**

Вариант №1

1. Равносильны ли следующие уравнения: $|x-2|=-3$и $3^x=(-1)^3$?
2. Равносильны ли следующие неравенства: $x(x+3)\geq 2x$и $x^2(x+3)\geq 2x^2$?
3. Решить уравнение: $\frac{x}{x+1}+\frac{2x}{x-1}=\frac{4x}{x^2-1}$.
4. Решить неравенство: $\frac{x+3}{2+x^2}<3$.

5. Выяснить, равносильны ли уравнения: $2^{3x+1} = 2^{-3}$ и $3x + 1 = -3$.

Вариант №2

1. Равносильны ли следующие уравнения: $x^2 - 1 = 0$и $2^{x-1} = 0$?
2. Равносильны ли следующие неравенства: $(x-2)(x+1) < 3x + 3$и $x - 2 < 3$?
3. Решить уравнение: $\frac{x-1}{x-2} - \frac{2}{x} = \frac{1}{x-2}$.
4. Решить неравенство: $\frac{x-2}{5-x} > 1$.
5. Выяснить, равносильны ли уравнения: $\sqrt{x+2} = 3$и $x + 2 = 9$.

4.2.2.2 Показательная функция

Образовательные результаты, подлежащие проверке (элементы):
ПРб 01, ПРб 02, ПРб 03, ПРб 04, ПРб 05, ПРб 06, ПРб 14.
ПРу 01, ПРу 05, ПРу 06, ПРу 07, ПРу 08, ПРу 18, ПРу 19.

Индивидуальная самостоятельная работа **№3**
по теме **«Показательная функция»**

Вариант №1

1. Построить график функции: 1) $y = \left(\frac{1}{5}\right)^x$; 2) $y = 5^x$.
2. Сравнить числа: 1) $\left(\frac{1}{5}\right)^{0.2}$ и $\left(\frac{1}{5}\right)^{1.2}$; 2) $5^{-0.2}$ и $5^{-1.2}$.

Вариант №2

1. Построить график функции: 1) $y = \left(\frac{1}{3}\right)^x$; 2) $y = 3^x$.
2. Сравнить числа: 1) $\left(\frac{1}{3}\right)^{0.4}$ и $\left(\frac{1}{3}\right)^{1.4}$; 2) $3^{-0.4}$ и $3^{-1.4}$.

Индивидуальная самостоятельная работа **№4**
по теме **«Решение показательных уравнений и неравенств»**

Вариант №1

1. Решить уравнение:
   1) $3^{x+1} = 27^{x-1}$; 2) $0.2^{x^2+4x-5} = 1$;
   3) $2^{x+3} - 2^{x+1} = 12$; 4) $4 \cdot 2^{2x} - 5 \cdot 2^x + 1 = 0$.
2. Решить неравенство:
   1) $7^{x-2} > 49$; 2) $0.5^{x^2-2} \geq \frac{1}{4}$.
3. Решить графически уравнение: $2^{-x} = 3x + 10$.

Вариант №2

1. Решить уравнение:
   1) $3^x + 4 \cdot 3^{x+1} = 13$; 2) $2 \cdot 3^{3x-1} + 27^{x-\frac{2}{3}} = 9^{x-1} + 2 \cdot 3^{2x-1}$;

3) $2^{\sqrt{x}+2} - 2^{\sqrt{x}+1} = 12 + 2^{\sqrt{x}-1}$; 4) $2^{x+4} + 2^{x+2} = 5^{x+1} + 3 \cdot 5^{x}$.

2. Решить неравенство:

1) $9^{x+3} < 81$; 2) $0.7^{x^2+2x} < \left(\frac{7}{10}\right)^3$.

3. Решить графически уравнение: $\left(\frac{1}{3}\right)^{-x} = 2x + 5$.

4.2.2.3. Логарифмы. Логарифмическая функция

Образовательные результаты, подлежащие проверке (элементы):
ПРб 01, ПРб 02, ПРб 03, ПРб 04, ПРб 05, ПРб 06, ПРб 14.
ПРу 01, ПРу 05, ПРу 06, ПРу 07, ПРу 08, ПРу 18, ПРу 19.

Индивидуальная самостоятельная работа **№5**
по теме **«Логарифмическая функция»**

Вариант №1

1. Вычислить:

1) $\log_5 125$; 2) $\lg 0.01$; 3) $2^{\log_2 3}$; 4) $3^{2\log_3 7}$; 5) $\log_2 68 - \log_2 17$.

2. Построить график функции:

1) $y = \log_{0.2} x$; 2) $y = \log_2 x$.

3. Сравнить числа: 1) $\log_{0.2} 3$ и $\log_{0.2} 2.5$; 2) $\log_2 0.7$ и $\log_2 1.2$.

Вариант №2

1. Вычислить:

1) $\log_5 \frac{1}{125}$; 2) $\ln 0.17$; 3) $\left(\frac{1}{2}\right)^{6\log_{\frac{1}{2}} 2}$; 4) $0.3^{2\log_{0.3} 6}$;

5) $\log_8 \frac{1}{16} - \log_8 32$.

2. Построить график функции:

1) $y = \log_{\frac{1}{5}} x$; 2) $y = \log_3 x$.

3. Сравнить числа: 1) $\log_{\frac{1}{3}} 9$ и $\log_{\frac{1}{3}} 17$; 2) $\log_2 \frac{\sqrt{5}}{2}$ и $\log_2 \frac{\sqrt{3}}{2}$.

Индивидуальная самостоятельная работа **№6**
по теме **«Решение логарифмических уравнений и неравенств»**

Вариант №1

1. Решить уравнение:

1) $\log_5(3x+1) = 2$; 2) $\log_3(x+2) + \log_3 x = 1$;

3) $\ln(x^2 - 6x + 9) = \ln 3 + \ln(x+3)$.

2. Решить систему уравнение: $\begin{cases} \ln x - \ln y = \ln 3 \\ x - 2y = 5 \end{cases}$.

3. Решить неравенство:

1) $\log_3(x-1) \le 2$; 2) $\log_{\frac{1}{5}}(2-x) > -1$.

Вариант №2

1. Решить уравнение:

1) $\lg(x^2-2)=\lg x$; 2) $\log_2(x-5)+\log_2(x+2)=3$;
3) $\log_{\sqrt{3}}(x-2)\log_5 x=2\log_3(x-2)$.

2. Решить систему уравнение: $\begin{cases}\lg x-\lg y=7\\ \lg x+\lg y=5\end{cases}$.

3. Решить неравенство:
1) $\log_2(x-4)<1$; 2) $\log_{\frac{1}{5}}(4-3x)\geq -1$.

4.2.2.4. Комплексные числа

Индивидуальная самостоятельная работа **№7**
по теме **«Комплексные числа»**

Вариант №1

1. Выполните сложение $(3-i)+(-1+2i)$.
2. Выполните вычитание $(4-2i)-(-3+2i)$.
3. Выполните умножение $(2+3i)(5-7i)$.
4. Найти честное $\frac{2-3i}{5+2i}$.
5. Вычислите: 1) $(i^{36}+i^{17})\cdot i^{23}$; 2) $(4+2i)^3$.

Вариант №2

1. Выполните сложение $(2+3i)+(5-7i)$.
2. Выполните вычитание $(6-2i)-(4+i)$.
3. Выполните умножение $(3+2i)(7-5i)$.
4. Найти честное $\frac{5+3i}{1-2i}$.
5. Вычислите: 1) $(i^{32}+i^{21})\cdot i^{25}$; 2) $(3-2i)^2$.

4.2.2.5. Основы тригонометрии. Тригонометрические функции

Образовательные результаты, подлежащие проверке (элементы):
ПРб 01, ПРб 03, ПРб 05, ПРб 14.
ПРу 01, ПРу 06, ПРу 07, ПРу 08, ПРу 18, ПРу 19.

Индивидуальная самостоятельная работа **№8**
по теме **«Основы тригонометрии»**

Вариант №1

1. Вычислить:
1) $\sin\alpha, \mathrm{tg}\alpha, \mathrm{ctg}\alpha$, если $\cos\alpha=-\frac{3}{5}$ и $\frac{\pi}{2}<\alpha<\pi$;
2) $\sin\alpha, \cos\alpha, \mathrm{ctg}\alpha$, если $\mathrm{tg}\alpha=\frac{15}{8}$ и $\pi<\alpha<\frac{3\pi}{2}$.
2. Вычислить: 1) $\cos 135°$; 2) $\sin 150°$; 3) $\mathrm{tg}\frac{7\pi}{16}$; 4) $\mathrm{ctg}\frac{3\pi}{16}$.
3. Доказать тождество:
1) $1-2\sin^2\left(\frac{\pi}{4}-\frac{\alpha}{2}\right)=\sin\alpha$;
2) $\frac{\sin\alpha+\sin 2\alpha}{1+\cos\alpha+\cos 2\alpha}=\mathrm{tg}\alpha$.

4. Упростить выражение:

1) $\frac{2(\cos\alpha+\cos3\alpha)}{2\sin2\alpha+\sin4\alpha}$;

2) $2\sin(\pi-\alpha)\cos\left(\frac{\pi}{2}-\alpha\right)+3\sin^2\left(\frac{\pi}{2}-\alpha\right)-2$;

3) $\left(\frac{1+\cos^2\alpha}{\sin\alpha}-\sin\alpha\right)\cdot\frac{1}{2}\ \mathrm{tg}\alpha$;

4) $\frac{\sin\left(\frac{\pi}{4}+\alpha\right)-\cos\left(\frac{\pi}{4}+\alpha\right)}{\sin\left(\frac{\pi}{4}+\alpha\right)+\cos\left(\frac{\pi}{4}+\alpha\right)}$.

<u>Вариант №2</u>

1. Вычислить:

1) $\cos\alpha, \mathrm{tg}\alpha, \mathrm{ctg}\alpha$, если $\sin\alpha=0.8$ и $\frac{\pi}{2}<\alpha<\pi$;

2) $\sin\alpha, \cos\alpha, \mathrm{tg}\alpha$, если $\mathrm{ctg}\alpha=-3$ и $\frac{3\pi}{2}<\alpha<2\pi$.

2. Вычислить: 1) $\cos240°$; 2) $\sin225°$; 3) $\mathrm{tg}\frac{7\pi}{3}$; 4) $\mathrm{ctg}\frac{8\pi}{3}$.

3. Доказать тождество:

1) $3\cos2\alpha+\sin^2\alpha-\cos^2\alpha=2\cos2\alpha$;

2) $\frac{\sin5\alpha-\sin3\alpha}{2\cos4\alpha}=\sin\alpha$.

4. Упростить выражение:

1) $\frac{1+\sin\alpha-\cos2\alpha-\sin3\alpha}{2\sin^2\alpha+\sin\alpha-1}$;

2) $\frac{\sin(\pi+\alpha)\cos\left(\frac{3\pi}{2}-\alpha\right)\mathrm{tg}\left(\alpha-\frac{\pi}{2}\right)}{\cos\left(\frac{\pi}{2}+\alpha\right)\cos\left(\frac{3\pi}{2}+\alpha\right)\mathrm{tg}(\pi+\alpha)}$;

3) $\mathrm{ctg}\alpha\left(\frac{1+\sin^2\alpha}{\cos\alpha}-\cos\alpha\right)$;

4) $\frac{\sin\left(\frac{\pi}{4}-\alpha\right)+\cos\left(\frac{\pi}{4}-\alpha\right)}{\sin\left(\frac{\pi}{4}-\alpha\right)-\cos\left(\frac{\pi}{4}-\alpha\right)}$.

Индивидуальная самостоятельная работа **№9**

по теме **«Преобразование графиков тригонометрических функций»**

<u>Вариант №1</u>

Построить график функции

1. $y=sin\left(2x+\frac{\pi}{6}\right)$
2. $y=3cos\left(x-\frac{\pi}{3}\right)$
3. $y=2sin\frac{1}{2}x+1$

<u>Вариант №2</u>

Построить график функции

1. $y=cos\left(3x+\frac{\pi}{6}\right)$
2. $y=2sin\left(x-\frac{\pi}{3}\right)$
3. $y=2cos3x-2$

Индивидуальная самостоятельная работа **№10**
по теме **«Тригонометрические уравнения и неравенства»**

Вариант №1

1. Вычислить:

1) $2\arcsin\frac{\sqrt{3}}{2}+3\arcsin\left(-\frac{1}{2}\right)$;

2)$\arccos\left(-\frac{1}{2}\right)-\arcsin\frac{\sqrt{3}}{2}$;

3) $2\mathrm{arctg}1+3\mathrm{arctg}\left(-\frac{1}{\sqrt{3}}\right)$;

4) $\cos\left(\arcsin\frac{1}{5}\right)$;

5) $\mathrm{tg}\left(\arccos\frac{3}{5}\right)$.

2. Решить уравнение:

1) $\left(\mathrm{tg}x-\sqrt{3}\right)\left(2\sin\frac{x}{12}+1\right)=0$;

2) $\left(1-\sqrt{2}\cos\frac{x}{4}\right)\left(1+\sqrt{3}\mathrm{tg}x\right)=0$;

3) $3\cos^2x-\sin x-1=0$;

Вариант №2

1. Вычислить:

1) $\arcsin\frac{1}{\sqrt{2}}-4\arcsin1$;

2)$\arccos(-1)-\arcsin(-1)$;

3) $4\mathrm{arctg}(-1)+3\mathrm{arctg}\sqrt{3}$;

4) $\mathrm{ctg}\left(\mathrm{arctg}\frac{1}{3}\right)$;

5) $\mathrm{ctg}\left(\arccos\frac{1}{5}\right)$.

2. Решить уравнение:

1) $\left(2\sin\left(x+\frac{\pi}{6}\right)-1\right)(2\mathrm{tg}x+1)=0$;

2) $\left(1+\sqrt{2}\cos\left(x+\frac{\pi}{4}\right)\right)(\mathrm{tg}x-3)=0$;

3) $2\sin^2x+3\cos x=0$;

Индивидуальная самостоятельная работа **№11**
по теме **«Системы тригонометрических уравнений»**

Вариант №1

1. Решить систему уравнений: $\begin{cases}\cos(x+y)=0\\ \cos(x-y)=1\end{cases}$.

2. Решить неравенства:

1) $\cos\left(\frac{x}{3}+2\right)\geq\frac{1}{2}$; 2) $\sin^2x+2\sin x>0$.

Вариант №2

1. Решить систему уравнений: $\begin{cases}\sin x-\sin y=1\\ \sin^2x+\cos^2y=1\end{cases}$.

2. Решить неравенства:

1) $\sin\left(\frac{x}{4}-3\right)<-\frac{\sqrt{2}}{2}$; 2) $\cos^2 x-\cos x<0$.

4.2.2.6. Производная функции, ее применение

Образовательные результаты, подлежащие проверке (элементы):
ПРб 01, ПРб 04, ПРб 06, ПРб 14.
ПРу 01, ПРу 06, ПРу 07, ПРу 08, ПРу 09, ПРу 10, ПРу 11, ПРу 18, ПРу 19.

Индивидуальная самостоятельная работа **№12**
по теме **«Производная функции»**

Вариант №1

1. Найти производную функции
   1) $\sin x+x^2$; 2) $3\ln x-2^x$; 3) $\ln x\cdot\cos 3x$; 4) $\frac{3^x}{\sin x}$.
2. Найти значение производной функции $f(x)$ в точке x_0, если:
   1) $f(x)=\cos x\,\sin x, x_0=\frac{\pi}{6}$; 2) $f(x)=\frac{x}{1+e^x}, x_0=0$.
3. Найти значения x, при которых значения производной функции $f(x)$ равно нулю; положительно; отрицательно:
   1) $f(x)=2x^3-x^2$; 2) $f(x)=x^5-5x^3-20x$; 3) $f(x)=\frac{3x+1}{x-2}$.
4. Написать уравнение касательной к графику функции в точке с абсциссой x_0:
   1) $y=x^2-2x, x_0=3$; 2) $y=\sin x, x_0=\frac{\pi}{6}$.

Вариант №2

1. Найти производную функции
   1) $\cos x+2x^5$; 2) $2\ln x+3^x$; 3) $\log_3 x\cdot\sin 2x$; 4) $\frac{\cos x}{5^x}$.
2. Найти значение производной функции $f(x)$ в точке x_0, если:
   1) $f(x)=e^x\ln x, x_0=1$; 2) $f(x)=\frac{2\cos x}{\sin x}, x_0=\frac{\pi}{4}$.
3. Найти значения x, при которых значения производной функции $f(x)$ равно нулю; положительно; отрицательно:
   1) $f(x)=-3x^3+2x^2+4$; 2) $f(x)=(x+3)^3(x-4)^2$; 3) $f(x)=x^2+\frac{2}{x}$.
4. Написать уравнение касательной к графику функции в точке с абсциссой x_0:
   1) $y=x^3+3x, x_0=3$; 2) $y=\cos x, x_0=\frac{\pi}{3}$.

Индивидуальная самостоятельная работа **№13**
по теме **«Применение производной к исследованию функции»**

Вариант №1

1. Найти интервалы возрастания и убывания функции $y=6x-2x^3$.

2. Найти точки экстремума функции $y = \frac{x}{3} + \frac{3}{x}$.

Вариант №2

1. Найти интервалы возрастания и убывания функции $y = 2x^3 + 3x^2 - 2$.
2. Найти точки экстремума функции $y = 0.2x^5 - 4x^2 - 3$.

Индивидуальная самостоятельная работа **№14**
по теме **«Применение производной к исследованию функции»**

Вариант №1

1. Построить график функции:
   1) $y = 2x^4 - x^2 + 1$; 2) $y = x^3 - 3x$.
2. Функция $y = x + \frac{4}{x}$ непрерывна на отрезке $[1; 5]$. Найти ее наибольшее и наименьшее значения.

Вариант №2

1. Построить график функции:
   1) $y = \frac{x^3}{3} + 3x^2$; 2) $y = -\frac{x^4}{4} + x^2$.
2. Функция $y = x^4 - 2x^2 + 3$ непрерывна на отрезке $[-4; 3]$. Найти ее наибольшее и наименьшее значения.

4.2.2.7. Первообразная функции, ее применение

Образовательные результаты, подлежащие проверке (элементы):
ПРб 01, ПРб 04, ПРб 06, ПРб 14.
ПРу 01, ПРу 06, ПРу 07, ПРу 08, ПРу 09, ПРу 10, ПРу 11, ПРу 18, ПРу 19

Индивидуальная самостоятельная работа **№15**
по теме **«Первообразная функции»**

Вариант №1

1. Для функции $f(x)$ найти первообразную, график которой проходит через точку M:
   1) $f(x) = \cos x,\ M(\frac{3\pi}{2}, 4)$;
   2) $f(x) = e^x,\ M(1, \frac{1}{2})$;
   3) $f(x) = 4x^3 + 4,\ M(1, -4)$.
2. Вычислить интеграл:
   1) $\int_{-1}^{2} (5x^4 - 8x^3)\, dx$;
   2) $\int_{0}^{1} 4\sqrt[3]{x}\left(1 - \frac{4}{x}\right) dx$;
   3) $\int_{3}^{7} \sqrt{2x - 5}\, dx$.

Вариант №2

1. Для функции $f(x)$ найти первообразную, график которой проходит через точку M:
   1) $f(x) = \sin x,\ M(\pi, 2)$;

2) $f(x) = \frac{1}{\sqrt{x}},\ M(16{,}9)$;

3) $f(x) = 3x - 2,\ M(2, 5)$.

2. Вычислить интеграл:

1) $\int_0^4 \sqrt{x}\left(3 - \frac{7}{x}\right) dx$;

2) $\int_0^3 \left(\sqrt{x+1} - 2\right) dx$;

3) $\int_{\frac{\pi}{2}}^{\frac{3\pi}{2}} \frac{1}{2} \sin\left(x - \frac{3\pi}{2}\right) dx$.

Индивидуальная самостоятельная работа **№16**
по теме **«Площадь криволинейной трапеции»**

Вариант №1

Найти площадь фигуры, ограниченной линиями (обязательно нарисовать):

1) $y = x^2 + 2,\ y = x + 2$; 2) $y = \frac{1}{x^2},\ y = x,\ y = 0,\ x = 4$.

Вариант №2

Найти площадь фигуры, ограниченной линиями (обязательно нарисовать):

1) $y = x^2 + 1,\ y = 3x + 1$; 2) $y = \sqrt{x},\ y = \sqrt{2 - x}$.

4.2.2.8. Прямые и плоскости в пространстве

Образовательные результаты, подлежащие проверке (элементы):
ПРб 01, ПРб 09, ПРб 11, ПРб 12, ПРб 14.
ПРу 01, ПРу 14, ПРу 15, ПРу 16, ПРу 18, ПРу 19.

Индивидуальная самостоятельная работа **№17**
по теме **«Прямые и плоскости в пространстве»**

Вариант №1

1. Докажите, что если прямые AB и CD скрещивающиеся, то прямые AC и BD тоже скрещивающиеся.

2. Через концы отрезка AB и его середину M проведены параллельные прямые, пересекающие некоторую плоскость в точках A_1, B_1 и M_1. Найдите длину отрезка MM_1, если отрезок AB не пересекает плоскость и если $AA_1 = 5$ м, $BB_1 = 7$ м.

3. Докажите, что через любую точку прямой в пространстве можно провести перпендикулярную ей прямую.

Вариант №2

1. Можно ли через точку C, не принадлежащую скрещивающимся прямым a и b, провести две различные прямые, каждая из которых пересекает прямые a и b? Объясните ответ.

2. Через концы отрезка AB и его середину M проведены параллельные прямые, пересекающие некоторую плоскость в точках A_1, B_1 и M_1. Найдите

длину отрезка MM_1, если отрезок AB не пересекает плоскость и если $AA_1 = 11$ м, $BB_1 = 16$ м.
3. Докажите, что через любую точку прямой в пространстве можно провести две различные перпендикулярные ей прямые.

Индивидуальная самостоятельная работа **№18**
по теме **«Прямые и плоскости в пространстве»**

Вариант №1

1. Даны параллельные плоскости α и β. Через точки A и B плоскости проведены параллельные прямые, пересекающие плоскость β в точках A_1 и B_1. Найдите A_1B_1, если $AB = 5$ см.
2. Две плоскости параллельны между собой. Из точки M, не лежащей ни в одной из этих плоскостей, ни между плоскостями, проведены две прямые, пересекающие эти плоскости соответственно в точках A_1 и A_2, B_1 и B_2. Известно, что $MA_1 = 4$ см, $B_1B_2 = 9$ см, $A_1A_2 = MB_1$. Найдите MA_2 и MB_2.

Вариант №2

1. Даны параллельные плоскости α и β. Через точки A и B плоскости проведены параллельные прямые, пересекающие плоскость β в точках A_1 и B_1. Найдите A_1B_1, если $AB = 7$ см.
2. Две плоскости параллельны между собой. Из точки M, не лежащей ни в одной из этих плоскостей, ни между плоскостями, проведены две прямые, пересекающие эти плоскости соответственно в точках A_1 и A_2, B_1 и B_2. Известно, что $MA_1 = 6$ см, $B_1B_2 = 11$ см, $A_1A_2 = MB_1$. Найдите MA_2 и MB_2.

4.2.2.9. Координаты и векторы

Образовательные результаты, подлежащие проверке (элементы):
ПРб 01, ПРб 09, ПРб 11, ПРб 12, ПРб 13.
ПРу 01, ПРу 14, ПРу 15, ПРу 16, ПРу 17, ПРу 19.

Индивидуальная самостоятельная работа **№19**
по теме **«Координаты и векторы»**

Вариант №1

1. Даны векторы: $\vec{a} = 4\vec{i} - 2\vec{j}$, $\vec{b}(-3, 1, 2)$. Найдите координаты вектора $\vec{c} = 2\vec{a} - 3\vec{b}$.
2. Даны векторы: $\vec{a}(2, -1, 0)$, $\vec{b}(3, 1, 4)$, $\vec{c}(1, 1, 4)$. Найдите координаты вектора
$\vec{p} = \frac{1}{2}\vec{a} + 3\vec{b} - 2\vec{c}$.
3. Даны векторы: $\vec{a}(2, -4, 0)$, $\vec{b}(3, -1, -2)$. Найдите значения величин m и n, при которых векторы $2\vec{a} - 3\vec{b}$ и $\vec{c}(m + n, m - n,\ 2)$ – коллинеарные.
4. Заданы точки $A(2, 5, 8)$ и $B(6, 1, 0)$, на оси ординат расположена точка C, равноудаленная от точек A и B. Найдите площадь ΔABC.

5. Известны точки $A(2,-1,0)$, $B(-3,2,1)$ и $C(1,1,4)$. Найдите координаты точки D, если выполняется равенство $\overrightarrow{CD} = -2\overrightarrow{AB}$.
6. Заданы точки $A(3,-1,3)$, $B(3,-2,2)$, $C(2,2,3)$ и $D(1,2,2)$. Найдите угол между прямыми AB и CD.

Вариант №2

1. Даны векторы: $\vec{a} = 6\vec{\imath} + 3\vec{\jmath}$, $\vec{b}(2,-3,1)$. Найдите координаты вектора $\vec{c} = 3\vec{a} + 2\vec{b}$.
2. Даны векторы: $\vec{a}(-3,2,4)$, $\vec{b}(0,-2,3)$, $\vec{c}(-1,5,0)$. Найдите координаты вектора
$\vec{p} = 2\vec{a} - \frac{1}{2}\vec{b} + 2\vec{c}$.
3. Даны векторы: $\vec{a}(-2,4,2)$, $\vec{b}(5,1,-3)$. Найдите значения величин m и n, при которых векторы $4\vec{a} + 2\vec{b}$ и $\vec{c}(m-n, m+n,\ 4)$ – коллинеарные.
4. Заданы точки $A(3,2,4)$ и $B(7,2,9)$, на оси ординат расположена точка C, равноудаленная от точек A и B. Найдите площадь ΔABC.
5. Известны точки $A(4,-2,5)$, $B(6,7,0)$ и $C(2,3,-5)$. Найдите координаты точки D, если выполняется равенство $\overrightarrow{CD} = -2\overrightarrow{AB}$.
6. Заданы точки $A(0,-5,4)$, $B(6,-2,3)$, $C(1,1,3)$ и $D(3,-2,-2)$. Найдите косинус угла между прямыми AB и CD.

4.2.2.10. Многогранники и тела вращения

Образовательные результаты, подлежащие проверке (элементы):
ПРб 01, ПРб 06, ПРб 09, ПРб 10, ПРб 11, ПРб 12, ПРб 14.
ПРу 01, ПРу 12, ПРу 13, ПРу 14, ПРу 15, ПРу 16, ПРу 18, ПРу 19

Индивидуальная самостоятельная работа **№20**
по теме **«Многогранники и тела вращения»**

Вариант №1

1. Из точек A и B, лежащих в гранях двугранного угла, опущены перпендикуляры AA_1 и BB_1 на ребро угла. Найдите отрезок AB, если $AA_1 = 5$ см, $BB_1 = 7$ см, $A_1B_1 = 9$ см и двугранный угол равен $60°$.
2. В прямой треугольной призме стороны основания равны 10 см, 12 см и 15 см, а высота призмы 13 см. Найдите площадь сечения, проведенного через боковое ребро и меньшую высоту основания.
3. В прямом параллелепипеде стороны основания 4 см и 7 см, угол между ними $30°$. Боковая поверхность равна 225 см^2. Найдите полную поверхность.

Вариант №2

1. Из точек A и B, лежащих в гранях двугранного угла, опущены перпендикуляры AA_1 и BB_1 на ребро угла. Найдите отрезок AB, если $AA_1 = 4$ см, $BB_1 = 6$ см, $A_1B_1 = 8$ см и двугранный угол равен $30°$.

2. В прямой треугольной призме стороны основания равны 8 см, 10 см и 13 см, а высота призмы 11 см. Найдите площадь сечения, проведенного через боковое ребро и меньшую высоту основания.
3. В прямом параллелепипеде стороны основания 6 см и 8 см, угол между ними 45°. Боковая поверхность равна 110 см^2. Найдите полную поверхность.

Индивидуальная самостоятельная работа **№21**
по теме **«Многогранники и тела вращения»**

Вариант №1
1. Высота цилиндра 6 см, радиус основания 5 см. Найдите площадь сечения, проведенного параллельно оси цилиндра на расстоянии 4 см от нее.
2. Диагонали ромба 15 см и 20 см. Шаровая поверхность касается всех его сторон. Радиус шара 10 см. Найдите расстояние от центра шара до плоскости ромба.

Вариант №2
1. Высота цилиндра 7 см, радиус основания 6 см. Найдите площадь сечения, проведенного параллельно оси цилиндра на расстоянии 5 см от нее.
2. Диагонали ромба 10 см и 15 см. Шаровая поверхность касается всех его сторон. Радиус шара 5 см. Найдите расстояние от центра шара до плоскости ромба.

4.2.2.11 Элементы комбинаторики, статистики и теории вероятностей

Образовательные результаты, подлежащие проверке (элементы):
ПРб 07, ПРб 08, ПРб 14.
ПРу 01, ПРу 02, ПРу 03, ПРу 04, ПРу 12, ПРу 13, ПРу 14, ПРу 18, ПРу 19.

Индивидуальная самостоятельная работа **№22**
по теме **«Элементы комбинаторики, статистики и теории вероятностей»**

Вариант №1
1. В вазе лежат 7 разных пирожных. Сколько существует вариантов выбора из них двух пирожных?
2. Сколькими способами можно подарить 6 различных по окраске мячей шести малышам, вручая каждому по одному мячу?
3. Сколько существует способов занять 3 одноместные парты в первом ряду класса, если в выборе мест участвуют 22 школьника?
4. Брошены 2 игральных кубика. Какова вероятность того, что на первой кости выпало число 4, а на второй – нечетное число?
5. Вероятность попадания по цели при одном выстреле у первого орудия равна 0.6, а у второго – 0.7. Найти вероятность того, что по цели попадет хотя бы одно орудие после того, как оба сделают по одному выстрелу.

Вариант №2

1. На окружности отмечено 10 точек. Сколько различных треугольников с вершинами, выбранными из этих точек, можно построить?
2. Сколькими способами для участия в конференции из 9 членов научного общества можно выбрать троих студентов?
3. Сколькими способами можно рассадить четверых детей на четырех стульях в столовой детского сада?
4. Бросают две игральные кости. Найти вероятность события, если произведение появившихся чисел равно 6.
5. Из колоды карт в 36 листов наугад вынимается одна карта. Найти вероятность того, что эта карта дама красной масти.

4.2.2.12. Множества. Элементы теории графов

Образовательные результаты, подлежащие проверке (элементы):
ПРб 01, ПРб 02.
ПРу 01, ПРу 02, ПРу 03.

Индивидуальная самостоятельная работа **№23**
по теме **«Операции с множествами»**

Вариант №1

1. Выпишите все элементы множества A, если A – множество нечетных двузначных натуральных чисел.
2. Найдите пересечение и объединение множеств A и B, если $A = \{1, 2, 3, 7, 8\}$,
$B = \{-1, 0, 3, 4, 5, 7\}$.
3. Пусть для решения некоторой задачи выделены множества $A = \{1, 2, 3, 4, 5\}$,
$B = \{3, 4, 5, 6, 7\}$, $C = \{8, 9, 10\}$. Найдите $A \cup B$, $A \cap B$, $B \cup C$, $B \cap C$, $A \setminus B$, $B \setminus C$.

Вариант №2

1. Выпишите все элементы множества B, если B – множество четных однозначных чисел.
2. Найдите пересечение и объединение множеств A и B, если $A = \{0, 1, 2\}$, $B = \{-3, -2, -1, 0, 1\}$.
3. Пусть для решения некоторой задачи выделены множества $A = \{1, 3, 5, 7, 9, 0\}$,
$B = \{3, 4, 5, 6, 7\}$, $C = \{1, 0, 2, 3\}$. Найдите $A \cup B$, $A \cap B$, $B \cup C$, $B \cap C$, $A \setminus B$, $B \setminus C$.

Индивидуальная самостоятельная работа **№24**
по теме **«Графы»**

Вариант №1

1.

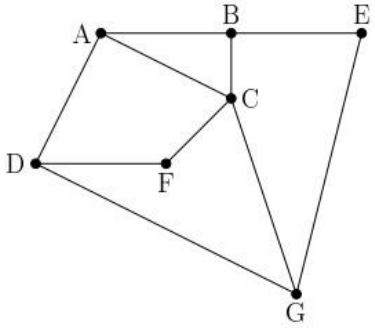

Неориентированный граф задан в виде рисунка и в виде таблицы. Установите соответствие между вершинами этих представлений графа.

	1	2	3	4	5	6	7
1					1	1	
2				1	1		1
3				1			1
4		1	1		1	1	
5	1	1		1			
6	1			1			1
7		1	1			1	

2. Неориентированный граф задан таблицей. Найдите длину кратчайшего пути из вершины A в вершину D.

	A	B	C	D	E	F	G
A		10	12				
B	10		7				1
C	12	7		9	1		
D			9			4	
E			1			3	2
F				4	3		7
G		1			2	7	

<u>Вариант №2</u>

1.

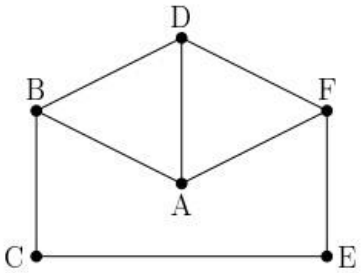

Нагруженный неориентированный граф задан в виде рисунка и в виде таблицы. Чему равна длина ребра, соединяющего вершины B и D?

	1	2	3	4	5	6
1			5	5	7	
2					12	7
3	5			9		5
4	5		9			5
5	7	12				
6		7	5	5		

2. Ориентированный граф задан таблицей. Найдите длину кратчайших путей из B в E и из E в B.

	A	B	C	D	E	F	G
A			1	5			3
B	2				10		
C		1			8	6	3
D							4
E	6						3
F					4		
G	2					2	

4.2.3. Фонд тестовых заданий

На выполнение теста дается 1 академический час (45 минут), в тесте 30 вопросов.

4.2.3.1 Степени и корни. Степенная функция

Тест:

1. **Укажите промежуток, которому принадлежат все корни уравнения** $\sqrt{5-2x}+x=1$

○ $(-2;2]$

○ (-4;-3)

● $(-3;-2]$

○ $[0;2]$

2. **Укажите абсциссы общих точек графиков функций** $y=\sqrt{7-6x^2}$ **и** $y=x$

○ -1

● -1;1

○ 1

○ 0

3. **Пусть** x_0 **- корень уравнения** $\sqrt{6-4x-x^2}-4=x$. **Найдите** $3x_0+1$

● -2

○ -14

○ 7

○ 16

4. **Найдите сумму корней уравнения** $\sqrt{x^2+3}-\sqrt{4x}=0$

○ 2

○ -2

○ 1

● 4

5. **Укажите промежуток, которому принадлежат все корни уравнения** $x-1=\sqrt{x+11}$

● $[3;6]$

○ $[-2;5)$

○ (0;4)

○ (-4;-1)

6. **Укажите абсциссы общих точек графиков функций** $y = \sqrt{4 - x^2}$ **и** $y = x$

- ● $\sqrt{2}$
- ○ $-\sqrt{2}$
- ○ 2
- ○ -2

7. **Найдите сумму абсцисс общих точек графиков функций** $f(x) = \sqrt{13x}$ **и** $f(x) = \sqrt{x^2 + 22}$

- ● 13
- ○ -13
- ○ 11
- ○ 2

8. **Укажите промежуток, которому принадлежат все корни уравнения** $\sqrt{3x + 7} - 3 = x$

- ○ $(-7; -1{,}5)$
- ● $(-2{,}1; -1]$
- ○ $[0; 3]$
- ○ $(2; 8)$

9. **Найдите сумму абсцисс общих точек графиков функций** $y = \sqrt{3x^2 - 2}$ **и** $y = 2x - 1$

- ● 4
- ○ -4
- ○ 2
- ○ -2

10. **Укажите промежуток, которому принадлежат все нули функции** $f(x) = \sqrt{3 - 2x^2} - x$

- ● $(-2; 1]$
- ○ $(-2; 0]$
- ○ $(1; +\infty)$
- ○ $[-1; 0]$

11. **Найдите абсциссы общих точек графиков функций** $f(x) = \sqrt{6 - 5x^2}$ **и** $f(x) = x$

- ● 1
- ○ 0
- ○ -1
- ○ 2

12. **Укажите сумму абсцисс общих точек графиков функций** $y = \sqrt{x^2 + 64}$ **и** $y = \sqrt{-20x}$

- ● 20
- ○ -16
- ○ -20
- ○ -4

13. **Укажите промежуток, которому принадлежат все нули функции**

$$f(x) = \sqrt{3x + 7} - x - 3.$$

- ○ $(-2; -1]$
- ○ $(0; 1]$
- ● $[-2; 0]$
- ○ $[2; 4]$

14. **Укажите промежуток, которому принадлежат все корни уравнения**

$$\sqrt{-5x - 1} = 1 - x$$

- ● $(-3; -1]$
- ○ $(-2; 1]$
- ○ $(1; 6)$
- ○ $(-5; -1)$

15. **Укажите промежуток, которому принадлежат все нули функции**

$$f(x) = \sqrt{3(x + 1)} - 1 - x.$$

- ○ $[-1; 2)$
- ○ $(-3; 0]$
- ● $(-2; 2]$
- ○ $[0; 5)$

16. **Укажите промежуток, которому принадлежат все корни уравнения**

$$\sqrt{15 - 7x} = 3 - x$$

- ○ $(-7; 1]$
- ● $[-5; 2]$
- ○ $(-6; 1)$
- ○ $(-7; 1)$

17. **Пусть** x_0 **- положительный корень уравнения** $\sqrt{4 + 2x - x^2} = x - 2.$ **Найдите** $3x_0 + 1$

- ○ 1

- -8
- 10
- -2
- Нет положительных корней

18. **Пусть** x_0 **- корень уравнения** $\sqrt{8-6x-x^2}=x+6$. **Найдите** $3-x_0$

- 5
- 10
- 1
- -4

19. **Укажите промежуток, которому принадлежат все корни уравнения** $\sqrt{3x+7}=x+3$

- $[1;3)$
- $(-3;-1]$
- $[-1;2]$
- $(-2;-1)$

20. **Найдите среднее арифметическое корней уравнения** $\sqrt{8-3x}-\sqrt{3x^2+2x}=0$

- $-\frac{5}{6}$
- 1
- 0,5
- $-\frac{4}{3}$

21. **Найдите среднее арифметическое корней уравнения** $\sqrt{x^2+3x+7}=\sqrt{1-2x}$ $-\frac{1}{5}$

- $\sqrt{6}$
- $-2{,}5$
- $\sqrt{5}$
- -5

22. **Найдите среднее арифметическое корней уравнения** $\sqrt{7-x}=\sqrt{5x^2+x}$

- 1
- $-\frac{1}{5}$
- $\sqrt{\frac{7}{5}}$
- Нет корней

23. **Найдите произведение корней уравнения:** $\sqrt{-72-17x}=-x.$

- 72

24. **Решите уравнение** $\sqrt{6+5x}=x.$ **Если уравнение имеет более одного корня, в ответе запишите меньший из корней.**

- 6

25. **Сколько корней имеет уравнение** $\sqrt{x-1}+x=3$

- один
- два
- нет корней

26. **Решите уравнение** $\sqrt[3]{9x+1}=3x+1$

- 0
- $-1; -\frac{1}{3}$
- 0;-1
- -1

27. **Решите уравнение** $\sqrt[3]{x-2}+\sqrt{3x-5}=3$

- 3

28. **Решите уравнение** $(-3x+8)\sqrt{10+3x-4x^2}=0$

- – 1,25
- 2
- – 1,25; 2

29. **Сколько корней имеет уравнение** $x-\sqrt{1-2x}=4$

- один
- два
- нет корней

30. **Решите уравнение** $(x^2-9)\sqrt{x-5x^2+4}=0$

- –3; 1
- 4;1
- 3; 1; 4

31. **Решить уравнение:** $\sqrt[3]{x^2+125}=5$

- ○ 1
- ○ $\sqrt{300}$
- ● 0
- ○ 125

32. **Найдите корень уравнения:** $\sqrt{x+1} = x - 5$

- ● 8

33. **Запишите наименьший корень уравнения:** $\sqrt{3x-2} + x = 4$

- ● 2

34. **Сколько корней имеет уравнение:** $\sqrt{(x+1)(2x+3)} = x + 3$

- ● 1

35. **Решите уравнение:** $\sqrt{-27-x} = 11$

- ● -148

36. **Решите уравнение:** $\sqrt{-41+3x} = 7$

- ● 30

37. **Решите неравенство** $\sqrt{4x+5} > \sqrt{5x+4}$

- ● $\left[-\frac{4}{5}; 1\right)$
- ○ (-0,8;1)
- ○ (-0,2;1]
- ○ (0,8;1)

38. **Решите неравенство** $\sqrt{x} < x - 2$

- ○ $(2; +\infty)$
- ● $(4; +\infty)$
- ○ [0; 2)

39. **Решите неравенство** $\sqrt{x^2 - x} < \frac{6}{\sqrt{x^2 - x}}$

- ● (–2;0);(1;3)
- ○ (1;3)
- ○ (–2;0)
- ○ (2;0);(-1;3)

40. **При каких значениях *a* решением неравенства $\sqrt{x+1} < 2 - a$ является промежуток [-1; 15)?**

- –2

41. **Решите неравенство $\sqrt{x+7} \geq \sqrt{-1-x}$**

- [-4; -1]
- (-7; 1]
- [-7; -1]
- (-4; -1]

42. **Решите неравенство $\sqrt{x+2} > x$**

- (-1; 2)
- (-2;2)
- [-2;2)
- (-2; 0)

43. **При каких значениях *a* решением неравенства $\sqrt{x-2} < 3 - a$ является промежуток [2; 18)?**

- –1
- (–1;7)
- –1; 7

44. **Найдите наибольшее целое решение неравенства $\sqrt{x^2-3x-18} < 4 - x$**

- 6

45. **Найдите квадрат наименьшего целого решения неравенства: $\sqrt{3x^2+13} \geq 1 - 2x$**

- 4

46. **Установите соответствие между неравенствами и их областью определения:**

1) $\sqrt{x-2}+\sqrt{2x+5} \geq 3$	А) $[2; +\infty)$
2) $\sqrt{2x-20}+\sqrt{x+15} \geq 5$	Б) $[10; +\infty)$
3) $(x-1)\sqrt{x^2+1} \leq x^2-1$	В) R
4) $\sqrt{\frac{x^3+27}{x}} > x-3$	Г) $(-\infty; -3] \cup (0; +\infty)$

1	А
2	Б

3

В

4

Г

47. **Найдите область определения выражения:** $\sqrt[4]{x-7}$

- ○ x>7
- ○ x≤7
- ○ x<7
- ● x≥7

48. **Найдите область определения выражения:** $\sqrt[6]{5-x}$

- ○ x>5
- ○ x≥5
- ● x≤5
- ○ x<5

49. **Найдите область определения функции:** $y = \frac{\sqrt{-x}}{16-x^2}$

- ● $x \le 0, x \ne -4$
- ○ $x \ne \frac{1}{4}$
- ○ $x \le 0, x \ne \pm 4$
- ○ $x \ge 0, x \ne \pm 4$
- ○ $x \le 0$
- ○ $x \ge 0, x \ne 4$

50. **Представьте в виде степени выражение** $20^{\frac{1}{6}} \cdot 20^{\frac{17}{6}}$

- ○ $20^{\frac{17}{36}}$
- ○ $20^{\frac{18}{12}}$
- ● 20^3
- ○ 400^3

51. **Представьте в виде степени выражение** $\left(12^{\frac{1}{4}}\right)^{12} \cdot 12^0$

- ○ 12^2

- 12^3
- 12^{13}
- 12^5

52. **Вычислите** $\left(\sqrt{2\frac{2}{3}}-\sqrt{16\frac{2}{3}}\right):\sqrt{\frac{2}{27}}$

- -9

53. **Решите уравнение** $\sqrt{2x^2-x-6}=-x$ **. Если уравнение имеет более одного корня, то в ответ запишите сумму всех его корней**

- -2

54. **Решите уравнение** $\sqrt{2x+37}=x+1$. **Если уравнение имеет более одного корня, то в ответ запишите сумму всех его корней**

- 6

55. **Решите уравнение.** $x^2\sqrt{x-1}-4\sqrt{x-1}=0$ **Если уравнение имеет более одного корня, то в ответ запишите произведение всех его корней**

- 2

56. **Решите уравнение** $(x^2-9)\left(\sqrt{3-2x}-x\right)=0.$ **Если уравнение имеет более одного корня, то в ответ запишите произведение всех его корней**

- -3

57. **Для заданной функции** $f(x)=x^{\frac{3}{2}}-2x+3x^{\frac{1}{2}}$ **найдите значение** ***f(4)***

- 6

58. **Для заданной функции** $f(x)=2x^{\frac{3}{2}}-3x-x^{\frac{1}{2}}$ **найдите значение** ***f(9)***

- 24

59. **Найдите значение выражения** $\left(\sqrt[5]{9\sqrt{3}}+\sqrt[5]{\frac{27}{\sqrt{3}}}\right)^4$ **. В ответ запишите количество натуральных делителей полученного числа.**

- 15

60. **Вычислите** $\sqrt[4]{2\frac{113}{256}}-\sqrt[3]{\frac{64}{125}}$**. Ответ запишите в виде десятичной дроби**

- 0,45

61. **Найдите значение выражения** $\left(1,5\sqrt{6\sqrt[3]{36}}+4,5\sqrt[3]{36\sqrt{6}}\right)^{\frac{6}{11}}$ **. В ответ запишите сумму всех натуральных делителей полученного числа.**

- 12

62. **Выберите выражения, большие единицы**

1) $3,7^{-2}$; 2) $\sqrt[3]{7}$; 3) $2,78^{8}$; 4) $0,99^{99}$; 5) $0,6^{-10}$

- ○ **-33.333%** 1
- ● **33.333%** 2
- ● **33.333%** 3
- ○ **-33.333%** 4
- ● **33.333%** 5

63. **Если функция имеет обратную, то график обратной функции симметричен графику данной функции относительно**

- ○ оси абсцисс
- ○ оси ординат
- ● прямой y=x
- ○ любой прямой

64. **Монотонная функция является _____**

- ● обратимой

65. **Решите уравнение** $\sqrt{3-x-x^2}=x$ **и укажите промежуток, которому принадлежат корни уравнения**

- ○ $(-\infty;0)$
- ○ $(1;+\infty)$
- ● (-5;7)
- ○ (-7;0,5)

66. **Найдите область определения функции** $y=\sqrt[4]{4+3x-x^2}$

- ○ $(-\infty;+\infty)$
- ○ $(-\infty;-1)\cup(4;+\infty)$
- ○ $(-\infty;-1]\cup[4;+\infty)$
- ● $[-1;4]$

67. **Укажите промежуток, которому принадлежат корни уравнения** $\sqrt{x^2 - 5x + 15} = 3$

- ○ $(-\infty; 0)$
- ● $(0; +\infty)$
- ○ $(-\infty; 2]$
- ○ $(2; +\infty)$

68. **Укажите промежуток, которому принадлежат корни уравнения**

$$\sqrt{3x^2 - 2x + 1} = \sqrt{2x^2 - 6x + 13}$$

- ○ $[2; +\infty)$
- ○ $(-\infty; -5]$
- ○ $(-\infty; 2)$
- ● (-8;3)

69. **Корни какого уравнения принадлежат промежутку (-1;1)**

- ○ $x - 6 = \sqrt{2x + 12}$
- ● $\sqrt{5x - 3} - \sqrt{2x - 1} = \sqrt{3x - 2}$
- ○ $x + 1 = \sqrt{-1 - x}$

70. **Найдите выражение, значение которого соответствует сумме корней иррационального уравнения** $x + 4 = \sqrt{28 + 12x}$

- ● $2^{4-4\sqrt{5}} \cdot 4^{2\sqrt{5}-1}$
- ○ $(\sqrt{20} - \sqrt{5})\sqrt{20}$
- ○ $\frac{(\sqrt{2}+\sqrt{12})^2}{7+\sqrt{24}}$

71. **Выберите неверные утверждения.**

Степенная функция $y = x^{2n}$, где n - натуральное число, обладает следующими свойствами:
1) область определения - любое действительное число;
2) множество значений - любое действительное число;
3) функция чётная;
4) функция ограничена сверху;
5) функция принимает наименьшее значение y=0 при x=0;
6) функция является убывающей на промежутке x≥0 и возрастающей на промежутке x≤0.

- ● **33.333%** 2
- ○ **-33.333%** 1
- ○ **-33.333%** 3
- ● **33.333%** 4

Степенная функция $y = x^{2n-1}$, где n - натуральное число, обладает следующими свойствами:
1) область определения - множество действительных чисел;
2) множество значений - множество действительных чисел
3) функция нечётная;
4) функция является убывающей;
5) функция является ограниченной сверху.

- ● **33.333%** 1
- ● **33.333%** 2
- ● **33.333%** 3
- ○ **-33.333%** 4
- ○ **-33.333%** 5

72. **Выберите верные утверждения.**

- ○ **-33.333%** 5
- ● **33.333%** 6

73. **Сравните значения выражений** $\left(\frac{7}{9}\right)^{-2}$ и $\left(\frac{8}{10}\right)^{-2}$

- ● первое больше
- ○ равны
- ○ первое меньше
- ○ второе больше

74. **Сравните значения выражений** $\left(\frac{14}{15}\right)^{-6}$ и $\left(\frac{15}{16}\right)^{-6}$

- ○ первое меньше
- ○ второе больше
- ○ равны
- ● второе меньше

75. **Сравните значения выражений** $(4\sqrt{3})^{-3}$ и $(3\sqrt{4})^{-3}$

- ○ **-50%** равны
- ● **50%** первое меньше
- ○ **-50%** второе меньше
- ● **50%** второе больше
- ○ **-50%** первое больше

76. **Сравните значения выражений** $(2\sqrt[3]{6})^{-5}$ и $(6\sqrt[3]{2})^{-5}$

- ○ первое меньше
- ○ равны
- ○ второе больше
- ● первое больше

77. **В каких координатных четвертях лежит график функции** $y = |x|^{\frac{1}{3}}$

- ○ I и IV
- ○ III и IV
- ● I и II
- ○ III и II

78. **Найдите область определения функции** $y = \sqrt{3x^2 - 2x - 5}$**. В ответ запишите наименьшее положительное целое число из области определения**

- ● 2

79. **Найдите область определения функции** $y = \frac{5}{\sqrt{17-2x}}$**. Какие из чисел не входят в область определения данной функции**

- ○ **-50%** 0
- ● **50%** 10
- ○ **-50%** -100
- ○ **-50%** 8,3
- ○ **-50%** -10
- ● **50%** 9,4

80. **Вычислите** $\sqrt[4]{5\frac{1}{16}} + \sqrt[3]{\frac{27}{64}}$**. Ответ запишите в виде десятичной дроби**

- ● 2,25

81. **Найдите область определения функции** $y = \frac{5-x}{\sqrt{10x-6}}$**. Какие из чисел входят в область определения данной функции**

- ○ **-33.333%** -3
- ● **33.333%** 1
- ● **33.333%** 100
- ○ **-33.333%** -0,25
- ○ **-33.333%** -16

- ○ -33.333% 0,45
- ● 33.333% 0,65

82. **Найдите область определения функции** $y=\sqrt{\frac{(x-6)^2\cdot(x+11)}{3-x}}$ **В ответ запишите наибольшее целое число из области определения**

- ● 2

83. **Выберите выражения, которые меньше единицы**

1) $3{,}7^{-2}$; 2) $\sqrt[5]{2^4}$; 3) $1{,}735^5$; 4) $0{,}79^{79}$; 5) 25^{10}; 6) $\sqrt[4]{(0{,}99)^5}$

- ● 33.333% 1
- ○ -33.333% 2
- ○ -33.333% 3
- ● 33.333% 4
- ○ -33.333% 5
- ● 33.333% 6

84. **Вычислите значение числовых выражений и выберете те, значение которых равно наименьшему простому числу.**

1) $\left(\sqrt{3\frac{6}{7}}-\sqrt{1\frac{5}{7}}\right):\sqrt{\frac{3}{28}}$; 2) $\sqrt[3]{49}\cdot\sqrt[6]{49}$; 3) $\frac{(\sqrt{13}+\sqrt{7})^2}{10+\sqrt{91}}$

4) $(\sqrt{63}-\sqrt{28})\cdot\sqrt{7}$; 5) $(\sqrt{15}-\sqrt{60})\cdot\sqrt{15}$

- ● 50% 1
- ○ -50% 2
- ● 50% 3
- ○ -50% 4
- ○ -50% 5

85. **Вычислите значение числовых выражений и выберете те, значения которых равны**

1) $\frac{\sqrt{2{,}8}\cdot\sqrt{4{,}2}}{\sqrt{0{,}24}}$; 2) $\frac{\sqrt[9]{7}\cdot\sqrt[18]{7}}{\sqrt[6]{7}}$; 3) $(\sqrt{13}-\sqrt{7})\cdot(\sqrt{13}+\sqrt{7})$

4) $\sqrt[3]{49}\cdot\sqrt[6]{49}$; 5) $\sqrt{65^2-56^2}$

- ● 50% 1
- ○ -50% 2
- ○ -50% 3
- ● 50% 4
- ○ -50% 5

86. **Какая из данных функций является четной**

- ○ $y=x^6-x^3$
- ● $y=3x^4+2x^2$
- ○ $y=(x-1)^2$
- ○ $y=3x^2+2x-1$

87.

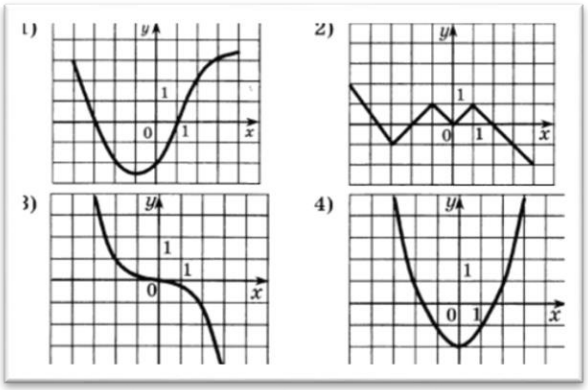

Определите на каком чертеже изображен график нечетной функции и укажите его номер

- ○ 1
- ○ 2
- ● 3
- ○ 4

88. **В каком промежутке лежит значение выражения** $\sqrt{7-4\sqrt{3}}$

- ○ $[-2;0)$
- ○ $(1;5]$
- ● (-2;2)
- ○ (-8;0)

89. **Дана функция $f(x)=x^{2023}-1$. Расположите в порядке возрастания f(-2), f(2), f(1)**

- ○ f(-2), f(2), f(1)
- ○ f(2), f(-2), f(1).
- ○ f(2), f(1), f(-2).
- ○ f(1), f(-2), f(2).
- ● f(-2), f(1), f(2).
- ○ f(1), f(2), f(-2).

90. **Сколько решений имеет уравнение $x^{19}=19$**

- ○ ∞
- ○ 19
- ○ 2

- 1
- 38

91. **Вычислите значение выражений** $\sqrt[3]{11\frac{1}{4}}:\sqrt[3]{3\frac{1}{3}}$ и $\left(2\frac{10}{27}\right)^{-\frac{2}{3}}$. **Найдите модуль разности полученных значений и впишите в ответ в виде десятичной дроби**

- 0,9375

92. **Какие из чисел не входят в область определения функции** $y=\frac{\sqrt[16]{4x-3}}{\sqrt[15]{x^2+2x-8}}$

- **33.333%** -1
- **-33.333%** 2,099
- **33.333%** 2
- **-33.333%** 2023
- **33.333%** 0,5
- **-33.333%** 1

93. **Какие из чисел входят в область определения функции** $y=\frac{\sqrt[22]{5x-2}}{\sqrt[121]{x^2-x-30}}$

- **-33.333%** 0
- **33.333%** 1
- **33.333%** 5
- **-33.333%** 6
- **33.333%** 2022
- **-33.333%** -1
- **-33.333%** -10

94. **Сравните числа:** $\left(-2\sqrt{3}\right)^7$ и $\left(-3\sqrt{2}\right)^7$

- первое меньше
- равны
- первое больше
- второе больше

95. **Сравните числа:** $\left(-3\sqrt{5}\right)^6$ и $\left(-5\sqrt{3}\right)^6$

- равны
- первое больше

- второе больше
- второе меньше

96. **Вычислите** $\sqrt[5]{-\frac{32}{243}}+\sqrt[3]{-\frac{1}{27}}$

- -1

97. **Расположите числа в порядке возрастания:** $\sqrt[3]{3}, \sqrt{2}, \sqrt[4]{5}$

- $\sqrt[3]{3}, \sqrt{2}, \sqrt[4]{5}$
- $\sqrt[3]{3}, \sqrt[4]{5}, \sqrt{2}$
- $\sqrt{2}, \sqrt[3]{3}, \sqrt[4]{5}$
- $\sqrt{2}, \sqrt[4]{5}, \sqrt[3]{3}$
- $\sqrt[4]{5}, \sqrt[3]{3}, \sqrt{2}$
- $\sqrt[4]{5}, \sqrt{2}, \sqrt[3]{3}$

98. **Расположите числа в порядке возрастания:** $\sqrt[6]{17}, \sqrt[3]{4}, \sqrt[4]{6}$

- $\sqrt[6]{17}, \sqrt[3]{4}, \sqrt[4]{6}$
- $\sqrt[6]{17}, \sqrt[4]{6}, \sqrt[3]{4}$
- $\sqrt[3]{4}, \sqrt[6]{17}, \sqrt[4]{6}$
- $\sqrt[3]{4}, \sqrt[4]{6}, \sqrt[6]{17}$
- $\sqrt[4]{6}, \sqrt[3]{4}, \sqrt[6]{17}$
- $\sqrt[4]{6}, \sqrt[6]{17}, \sqrt[3]{4}$

99. **Вычислите** $\sqrt[5]{16}\cdot\sqrt[5]{486}+\frac{\sqrt[7]{256}}{\sqrt[7]{2}}$

- 8

100. **Вычислите** $\frac{\sqrt[4]{512}}{\sqrt[4]{2}}-\frac{\sqrt[3]{2}}{\sqrt[3]{128}}$ **. Ответ запишите в виде десятичной дроби**

- 3,75

101. **Вычислите** $\left(\sqrt{41\frac{2}{3}}-\sqrt{6\frac{2}{3}}\right):\sqrt{\frac{5}{27}}$**. В ответ запишите количество натуральных делителей полученного числа.**

- 3

102. **Вычислите** $\sqrt[5]{6-2\sqrt{17}}\cdot\sqrt[5]{6+2\sqrt{17}}-\sqrt[3]{\sqrt{17}+3}\cdot\sqrt[3]{\sqrt{17}-3}$

- -4

103. **Найдите 0,25*a*, где *a* –значение выражения**

$$\sqrt[4]{6-2\sqrt{5}}\cdot\sqrt[4]{6+2\sqrt{5}}+\sqrt[3]{8-\sqrt{37}}\cdot\sqrt[3]{8+\sqrt{37}}$$

- 1,25

104. **Вычислите** $\left(\frac{8^{\frac{1}{6}}\cdot 8^{\frac{1}{9}}}{\sqrt[18]{8}}\right)^3$

- 4

105. **Расположите числа в порядке убывания:** $\sqrt[3]{9}, 2, \sqrt{5}$

- ○ $\sqrt[3]{9}, 2, \sqrt{5}$
- ○ $\sqrt[3]{9}, \sqrt{5}, 2$
- ● $\sqrt{5}, \sqrt[3]{9}, 2$
- ○ $\sqrt{5}, 2, \sqrt[3]{9}$
- ○ $2, \sqrt[3]{9}, \sqrt{5}$
- ○ $2, \sqrt{5}, \sqrt[3]{9}$

106. **Расположите числа в порядке убывания:** $\sqrt{3}, \sqrt[3]{6}, \sqrt[4]{10}$

- ○ $\sqrt{3}, \sqrt[3]{6}, \sqrt[4]{10}$
- ○ $\sqrt[3]{6}, \sqrt{3}, \sqrt[4]{10}$
- ○ $\sqrt[4]{10}, \sqrt{3}, \sqrt[3]{6}$
- ○ $\sqrt{3}, \sqrt[4]{10}, \sqrt[3]{6}$
- ○ $\sqrt[4]{10}, \sqrt[3]{6}, \sqrt{3}$
- ● $\sqrt[3]{6}, \sqrt[4]{10}, \sqrt{3}$

107. **Вычислите** $\sqrt{5\sqrt[3]{5\sqrt[4]{5^2}}}\cdot\sqrt[4]{5}.$ **В ответ запишите значение выражения (*a*:0,001), где *a* – результат вычисления.**

- 5000

108. **Вычислите** $(4-\sqrt{3})\cdot\sqrt{19+8\sqrt{3}}$

- 13

109. **Вычислите** $(2+\sqrt{3})\cdot\sqrt{7-4\sqrt{3}}$

- 1

110. **Степенной функцией называется функция вида:**

- $y = x^p$
- $y = px$
- $y = p^x$
- $y = \frac{x}{p}$

111. **График, кокой функции, изображен на картинке:** 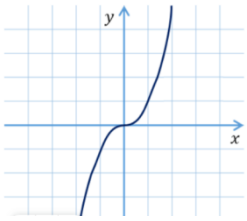

- $y = x^{2n-1}$
- $y = x^{2n}$
- $y = x^{-2n}$
- $y = x^{-2n-1}$

112.

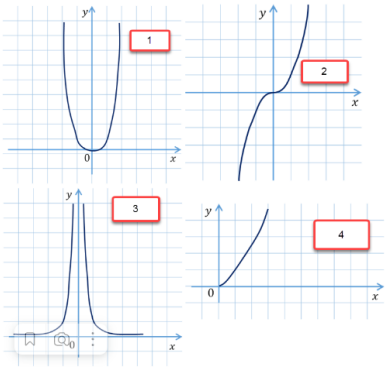

Укажите номер рисунка, на котором изображен график нечетной функции

- 2

113. **Все допустимые значения переменной x называются…**

- области значений функции
- области определения функции
- оонотонностью функции
- ограниченностью функции

114. **Все допустимые значения переменной y называются…**

- области значений функции
- области определения функции
- монотонностью функции
- ограниченностью функции

115. **Определение промежутков возрастания или убывания функции называется…**

- ○ Областью значений функции
- ○ Областью определения функции
- ● Монотонностью функции
- ○ Ограниченностью функции

116. **Функция называется возрастающей на некотором промежутке если:**

- ● большему значению переменной x соответствует большее значение переменной y
- ○ большему значению переменной x соответствует меньшее значение переменной y
- ○ равному значению переменной x соответствует равное значение переменной y

117. **Функция называется убывающей на некотором промежутке если:**

- ○ большему значению переменной x соответствует большее значение переменной y
- ● большему значению переменной x соответствует меньшее значение переменнойy
- ○ равному значению переменной x соответствует равное значение переменной y

118. **Вставьте пропущенное слово: Функция** $y=f(x)$, **определенная на множестве X, называется … на множестве X, если существует такое число C, что для любого x из множества X выполняется неравенство** $f(x) \geq C$ **.**

- ● ограниченной снизу
- ○ ограниченной сверху
- ○ ограниченной сбоку
- ○ ограниченной

119. **Вставьте пропущенное слово: Функция** $y=f(x)$, **определенная на множестве X, называется … на множестве X, если существует такое число C, что для любого x из множества X выполняется неравенство** $f(x) \leq C$ **.**

- ○ ограниченной снизу
- ● ограниченной сверху
- ○ ограниченной сбоку
- ○ ограниченной

120. **Выберите все возможные виды степенных функций в зависимости от показателя степени**

- ● **16.667%** Показатель степени – четное натуральное число
- ○ **-16.667%** Показатель степени – положительное комплексное число
- ○ **-16.667%** Показатель степени – положительное иррациональное число
- ● **16.667%** Показатель степени – отрицательное четное целое число

- ○ **-16.667%** Показатель степени – отрицательное комплексное число
- ● **16.667%** Показатель степени – нечетное натуральное число
- ● **16.667%** Показатель степени – отрицательное дробное число
- ● **16.667%** Показатель степени – отрицательное нечетное целое число
- ○ **-16.667%** Показатель степени – отрицательное иррациональное число
- ● **16.667%** Показатель степени – положительное дробное число

121. **Выберите из перечисленных функций убывающие на промежутке** $(0;\ +\infty)$**.**

1) $y = x^7$; 2) $y = x^{-9}$; 3) $y = x^{-4}$

4) $y = x^2$; 5) $y = x^{\frac{1}{3}}$; 6) $y = x^{-\frac{2}{5}}$

- ○ **-50%** 1
- ○ **-50%** 2
- ● **50%** 3
- ○ **-50%** 4
- ○ **-50%** 5
- ● **50%** 6

А) $y = x^8$ Б) $y = x^{-0,7}$ В) $y = x^{15}$ Г) $y = x^{-5}$

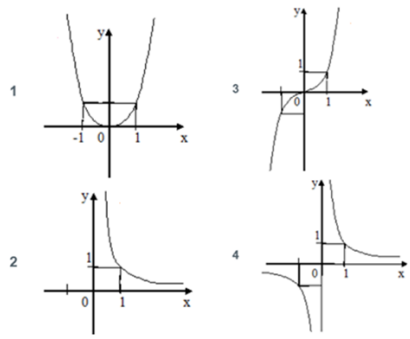

122.

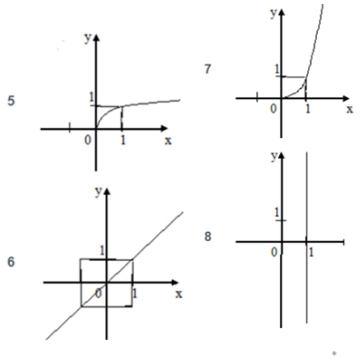

Поставьте в соответствие функции ее график

А

1

Б

2

В

3

Г

4

123.

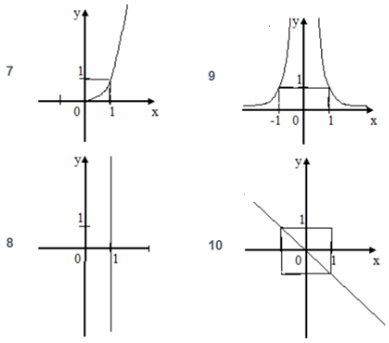

Поставьте в соответствие функции ее график А) $x = 1$ Б) $y = x^{1,7}$ В) $y = x^{0,11}$ Г) y=x

А

8

Б

7

В

5

Г

6

124. **Поставьте в соответствие функции ее график** А) $y = x^{-12}$ Б) $x = 1$ В) $y = -x$ Г) $y = x^{1,7}$

А

9

Б

8

В

10

Г

7

4.2.3.2 Показательная функция

Тест:

1. **Решите уравнение** $3^{4-x} = 27$

- ● 1
- ○ 4
- ○ -1
- ○ 0

2. **Решите уравнение** $\left(\frac{1}{5\sqrt{5}}\right)^{x} = \sqrt[3]{5}$

- ○ $-\frac{1}{3}$
- ○ $\frac{1}{3}$
- ○ $\frac{2}{9}$
- ● $-\frac{2}{9}$

3. **Укажите промежуток, содержащий корень уравнения** $4^{2x} \cdot 4^{5} = 4^{-3x}$

- ● $(-\infty; -1]$
- ○ $(-0{,}8; 2]$
- ○ $(2; 3{,}5)$
- ○ $[4; 10)$

4. **Решите уравнение** $\left(\frac{3}{7}\right)^{x} = \left(\frac{1}{9}\right)^{\frac{x}{2}}$

- ○ -2
- ○ 2
- ○ $\frac{1}{2}$
- ● 0

5. **Укажите промежуток, содержащий корень уравнения** $\frac{4}{2^{2x}} = \frac{1}{32}$

- ○ $[-3{,}5; 0)$
- ○ $[0; 2)$

- ● $[3{,}5; 4{,}5]$
- ○ $(5; 8)$

6. **Укажите промежуток, содержащий все корни уравнения** $\sqrt{5}^{x^2+x} = 5$

- ○ $(-1; 1)$
- ○ $(-\infty; -2)$
- ● $[-2; 2]$
- ○ $[3; 5]$

7. **Решите уравнение** $7^{x^2-6x} = 1$

- ● 0;6
- ○ 0
- ○ 6
- ○ -6

8. **Решите уравнение** $\left(\frac{1}{13}\right)^{2x+1} = 169$

- ○ -13
- ○ 13
- ● -1,5
- ○ 1,5

9. **Решите уравнение** $5^{10x} \cdot 5^{-4} = 5^{6x}$

- ○ $-\frac{1}{2}$
- ○ $\frac{1}{2}$
- ○ -1
- ● 1

10. **Найдите сумму корней уравнения** $0,2^{x^2+0,6} = 0,04^{0,8}$

- ○ $\frac{\sqrt{5}}{5}$
- ○ $-\frac{\sqrt{5}}{5}$
- ○ 1
- ● 0

11. **Решите уравнение** $0,2^x \cdot 0,2^3 = \frac{0,2^{2x}}{0,2^5}$

- ○ 0
- ● 8
- ○ -8
- ○ 4

12. **Найдите среднее арифметическое корней уравнения** $9^{x^2+4x+2} = 3^{2x}$

- ○ 2
- ○ -2
- ○ 1,5
- ● -1,5

13. Какому промежутку принадлежит сумма всех различных корней уравнения $19^{x^2-10+9} = 1$?

- ○ $(-\infty; -10]$
- ○ $(-10; 0)$
- ○ $[1; 10)$
- ● $[10; +\infty)$

14. **Решите уравнение** $4^x = 5^{\frac{x}{2}}$

- ● 0
- ○ 2
- ○ -2
- ○ Нет корней

15. **При каких значениях x значение функции** $f(x) = 2,75^{8x+2}$ **не больше и не меньше** $\frac{16}{121}$**?**

- ○ -1
- ○ 2
- ○ 0,5
- ● -0,5

16. **Показательной является функция**

- ● $y = 5,6^x$
- ○ $y = 2x^2 + 3x - 4$

- $y = x^{3,4}$

17. **Укажите функцию, которая является возрастающей**

- $y = 5{,}6^{-2x}$
- $y = 0{,}6^{-2x}$
- $y = \left(\frac{4}{7}\right)^{x}$

18. **Расположите в порядке возрастания числа** $1)\ \left(\frac{1}{8}\right)^{2,3}$; $2)\ \left(\frac{1}{8}\right)^{-2,7}$; $3)\ 1$; $4)\ \left(\left(\sqrt{8}\right)^{-\sqrt{6}}\right)^{\sqrt{6}}$ **(В ответ запишите номера без пробелов, без запятых и других дополнительных символов)**

- 4132

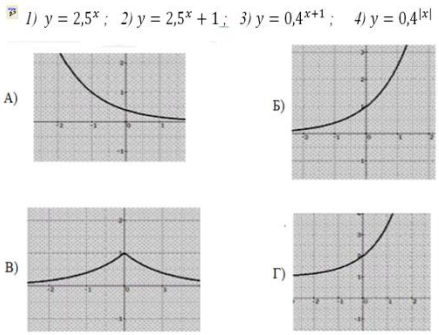

19. **Поставьте в соответствие функции ее график**

1	Б
2	Г
3	А
4	В

20. **Укажите множество (область) значений функции** $y = 3^x - 3$

- $(-\infty; 3)$
- $(-3; +\infty)$
- $[-3; +\infty)$
- $[3; +\infty)$

21. **Укажите абсциссу точки пересечения графиков функций** $y = 1{,}5^{3x+1}$ и $y = \left(\frac{2}{3}\right)^{2x-6}$.

- 1

- 5
- -5
- -1

22. **Дана функция** $f(x) = a^x$. **Известно, что** $f(-2) = 16.$ **. Найдите** $f(0,5)$**.**

- 0.5
- 0,5

23. **Какое свойство степени не существует**

- $\frac{a^x}{a^y} = a^{x-y}$
- $(a^x)^y = a^{x+y}$
- $(ab)^x = a^x b^x$
- $a^0 = 1$

24. **Область определения функции** $y = a^x$

- X-любое
- X-любое, $x \neq 0$
- X>0
- *Затрудняюсь ответить*

25. **Какие из следующих утверждений являются показательными**

- $2y - 7^x = 8$
- $y = 6x^{14} + 2$
- $y = 2x + 5$
- $y = x^5 - 7$

26. **Укажите промежуток, которому принадлежит корень уравнения** $\left(\frac{1}{25}\right)^{0,4x-2} = 125.$

- $(-4;-2]$
- $(-2;0]$
- $(2;4]$
- $(0;2]$

27. **Какие из перечисленных показательных функций являются убывающими?**

- ○ $y = (\sqrt{2})^x$
- ● $y = \left(\frac{2}{3}\right)^x$
- ○ $y = \pi^x$
- ○ $y = 49^{\frac{x}{2}}$

28. **Установите соответствие между видами показательных уравнений**

1) $4^{4x-1} + 3 \cdot 4^{4x-3} - 4^{4x-2} = 60$
2) $25^x = 5^{3-x}$
3) $5^{2x} - 4 \cdot 5^{x-5} = 0$
4) $3^{x-5} = 7^{x-5}$

1	Уравнение, решаемое с помощью вынесения общего множителя за скобку
2	Уравнение, решаемое с помощью свойств степени
3	Уравнение, приводимое к квадратному
4	Однородное показательное уравнение

29. **Функция** $y = \left(2\frac{1}{10}\right)^x$ **является**

- ● возрастающей
- ○ убывающей
- ○ периодической
- ○ четной

30. **Функция** $y = \left(\frac{9}{10}\right)^x$ **является**

- ○ Возрастающей
- ● Убывающей
- ○ Периодической
- ○ Нечетной

31. **Выберете функцию, которая являются показательной**

- ○ $y = x^2$
- ○ $y = (x+5)^3$
- ○ $y = \sqrt{x^3}$
- ○ $y = 2x$
- ● $y = 3^{x+5}$

32. **Выберите верное утверждение**

- ● $3^{1,43} > 3^{1,4}$
- ○ $3^{1,43} < 3^{1,4}$
- ○ $3^{1,43} = 3^{1,4}$

33. **Выберите верное утверждение**

- ● $0{,}3^{162} > 0{,}3^{170}$
- ○ $0{,}3^{162} < 0{,}3^{170}$
- ○ $0{,}3^{162} = 0{,}3^{170}$

34. **Выберите число, которое меньше 1**

- ○ $17^{\frac{3}{4}}$
- ● $17^{-\frac{3}{4}}$
- ○ $(0{,}9)^{-\sqrt{7}}$
- ○ $\left(\frac{5}{3}\right)^{2,5}$
- ○ $\left(\frac{5}{8}\right)^{-0,8}$

35. **Выберите число, которое больше 1**

- ○ $17^{-\frac{3}{4}}$
- ○ $(0{,}9)^{\sqrt{7}}$
- ● $\left(\frac{5}{8}\right)^{-0,8}$

36. **Выберите число, которое больше 1**

- ○ $17^{-\frac{3}{4}}$
- ○ $(0{,}9)^{\sqrt{7}}$
- ● $(0{,}9)^{-\sqrt{7}}$

37. **Выберите число, которое больше 1**

- ○ $17^{-\frac{3}{4}}$
- ○ $(0{,}9)^{\sqrt{7}}$
- ● $\left(\frac{5}{3}\right)^{2{,}5}$

38. **Среди предложенных функций выберете возрастающую**

- ○ $y = \left(\frac{9}{14}\right)^{x}$
- ○ $y = (0{,}3)^{x}$
- ● $y = 21^{x}$

39. **Среди предложенных функций выберете возрастающую**

- ● $y = \left(\sqrt{3}\right)^{x}$
- ○ $y = \left(\frac{9}{14}\right)^{x}$
- ○ $y = (0{,}3)^{x}$

40. **Среди предложенных функций выберете убывающую**

- ○ $y = (0{,}2)^{-x}$
- ○ $y = \left(\frac{4}{\sqrt{15}}\right)^{x}$
- ● $y = \left(\frac{7}{\sqrt{51}}\right)^{x}$

41. **Среди предложенных функций выберете убывающую**

- ○ $y = (0{,}2)^{-x}$
- ○ $y = \left(\frac{4}{\sqrt{15}}\right)^{x}$
- ● $y = 2^{-x}$

42. **Найдите область определения функции** $f(x) = \dfrac{x-3}{3^{x+4}-9}$

- ○ $(-\infty;3)$
- ○ $(-\infty;3) \cup (3;+\infty)$
- ○ $(-\infty;-2)$
- ● $(-\infty;-2) \cup (-2;+\infty)$

43. **Найдите область определения функции** $y=\sqrt{1-(\frac{1}{11})^{\frac{1}{2}x-7}}$

- ○ $[3,5;+\infty)$
- ○ $[14;+\infty)$
- ○ $(14;+\infty)$
- ● $(-\infty;14]$

44. **Укажите промежуток, которому принадлежит корень уравнения** $3^{x-\frac{1}{2}}\cdot 3^{x+1}=1$

- ○ $[-4;-2]$
- ○ $(-2;-1)$
- ● $[-1;0]$
- ○ $(1;2)$

45. **Найдите произведение корней уравнения** $3^{x^2-1}=243$

- ● -6
- ○ -4
- ○ 4
- ○ 6

46. **Решите уравнение** $2^x\cdot(\frac{3}{2})^x=\frac{1}{9}$

- ● -2

47. **Сколько корней имеет уравнение** $27^{\sqrt{x-1}}=\sqrt{9^{x+1}}$

- ● два
- ○ один
- ○ три
- ○ четыре

48. **Решите неравенство** $(\sqrt{3})^x\le\frac{1}{27}$

- ● $(-\infty;-6]$
- ○ $(-\infty;-12]$
- ○ $[-6;+\infty)$
- ○ $(-\infty;-1,5]$

49. **Решите неравенство** $81>9^{1-4x}$

- ○ $(-\infty;0,75)$
- ○ $(0,75;+\infty)$
- ○ $(-\infty;-0,25)$
- ● $(-0,25;+\infty)$

50. **Решите неравенство** $(\frac{1}{5})^{3x+4}+(\frac{1}{5})^{3x+5}>6$

- ● $(-\infty;-1\frac{2}{3})$
- ○ $(0;1\frac{2}{3})$
- ○ $(-\infty;-1\frac{2}{3}]$
- ○ $[\frac{1}{3};+\infty)$

51. **Найдите область определения функции** $f(x)=\sqrt{2^{3x+1}-16}$

- ○ $(1;+\infty)$
- ○ $(-\infty;-1]$
- ○ $(-\infty;-1)$
- ● $[1;+\infty)$

52. **Найдите область определения функции** $y=\sqrt{(\frac{1}{3})^{3x-7}-1}$

- ● $[\frac{7}{3};+\infty)$
- ○ $(-\infty;-\frac{7}{3}]$
- ○ $(-\infty;\frac{7}{3}]$
- ○ $(-\infty;\frac{7}{3})$

53. **Укажите промежуток, которому принадлежит корень уравнения** $4^{x-2}=(\frac{1}{2})^{1-x}$

- ○ $(-4;-2)$
- ○ $(1;2)$
- ● $[2;4]$

○ $(4;6)$

54. **Найдите сумму корней уравнения** $49\cdot 7^{2x}-50\cdot 7^{x}+1=0$

● -2

55. **Решите уравнение** $(\frac{1}{5})^{x}\cdot 3^{x}=\sqrt{\frac{27}{125}}$

● 1,5

○ 2

○ 3

○ 1

56. **Сколько корней имеет уравнение** $2^{\sqrt{13-x^2}}=\sqrt{2}\cdot\sqrt{32}$

○ один

● два

○ ни одного

○ три

57. **Решите неравенство** $(\frac{1}{3})^{2-5x}-1\le 0$

○ $(-\infty;\frac{2}{5})$

● $(-\infty;\frac{2}{5}]$

○ $(\frac{1}{5};+\infty)$

○ $[\frac{2}{5};+\infty)$

58. **Решите неравенство** $49\cdot 7^{x}<7^{3x+3}$

○ $(-1;+\infty)$

○ $(-\infty;3)$

● $(-0,5;+\infty)$

○ $(-\infty;0,5)$

59. **Решите неравенство** $0,3^{6x-1}-0,3^{6x}\ge 0,7$

● $(-\infty;\frac{1}{6}]$

○ $(\frac{1}{6};+\infty)$

○ $(-\infty;-\frac{1}{6})$

○ $[\frac{1}{6};+\infty)$

60. **Найдите область определения функции** $f(x)=2^{\frac{x}{2-x}}$

● $(-\infty;2)\cup(2;+\infty)$

○ $(-\infty;2)$

○ $(2;+\infty)$

○ $(0;2)$

61. **Найдите область определения функции** $y=\sqrt{5^{3x+1}-1}$

○ $(-\infty;-\frac{1}{3}]$

○ $[\frac{1}{3};+\infty)$

● $[-\frac{1}{3};+\infty)$

○ $(-\infty;\frac{1}{3})$

62. **Укажите промежуток, которому принадлежит корень уравнения** $4^{x+1}-2^{2x}=24$

○ $(2;4)$

● $[1;2]$

○ $(0;1)$

○ $[4;6)$

63. **Найдите сумму корней уравнения** $6^{x^2-2x}=1$

● 2

64. **Решите уравнение** $5^x\cdot 2^x=0{,}1^{-3}$

● 3

65. **Сколько корней имеет уравнение** $3^x\cdot(\frac{1}{3})^{\sqrt{x+1}}=243$

● один

- три
- два
- ни одного

66. **Решите неравенство** $4^x \geq \frac{1}{2}$

- $(-\infty;-0,5]$
- $[0,5;+\infty)$
- $[-0,5;+\infty)$
- $(-\infty;0,5]$

67. **Решите неравенство** $(\frac{4}{11})^{6x-3} \leq 1$

- $(-\infty;2]$
- $[0,5;+\infty)$
- $(-\infty;-4]$
- $[4;+\infty)$

68. **Решите неравенство** $2^x + 2^{x+2} \leq 20$

- $(-\infty;2]$
- $(-\infty;2)$
- $[2;+\infty)$
- $(-\infty;-2]$

69. **Найдите область определения функции** $f(x) = \sqrt{1 - 7^{x^2} \cdot 49^x}$

- $[-2;0]$
- $[0;2]$
- $(-\infty;2] \cup [0;+\infty)$
- $[-2;2]$

70. **Найдите область определения функции** $y = \sqrt{4^{3x-1} - \frac{1}{4}}$

- $[\frac{2}{3};+\infty)$
- $(-\infty;\frac{2}{3}]$
- $[0;+\infty)$

○ $(-\infty;0]$

71. **Укажите промежуток, которому принадлежит корень уравнения** $3^{x+2}+3^{x+1}+3^{x}=39$

○ $[-2;0]$

○ $[2;4]$

○ $(4;9]$

● $(0;2)$

72. **Найдите сумму корней уравнения** $5^{x^2-2x-1}=25$

● 2

73. **Решите уравнение** $0{,}3^{x}\cdot 3^{x}=\sqrt[3]{0{,}81}$

● $\frac{2}{3}$

○ $\frac{1}{3}$

○ 2

○ 1

74. **Сколько корней имеет уравнение** $(0{,}1^{\sqrt{x+1}})^{\sqrt{x+6}}=\frac{1}{10^{6}}$

○ два

● один

○ ни одного

○ три

75. **Решите неравенство** $0{,}4^{2x-1}\geq 0{,}16$

○ $[1{,}5;+\infty)$

○ $[-0{,}5;+\infty)$

● $(-\infty;1{,}5]$

○ $(-\infty;-0{,}5]$

76. **Решите неравенство** $3^{2x-1}>27^{2}$

○ $(1{,}5;+\infty)$

○ $(-\infty;1{,}5)$

○ $(-\infty;-3{,}5)$

● $(3{,}5;+\infty)$

77. **Решите неравенство** $3^{2x-1} - 3^{2x-3} < \frac{8}{3}$

- ● $(-\infty;1)$
- ○ $[1;+\infty)$
- ○ $(-\infty;1]$
- ○ $(1;+\infty)$

78. **Из приведенных ниже функций укажите показательные**

- ○ **-50%** $y=x^3$
- ● **50%** $y = \sqrt{7^x}$
- ○ **-50%** $y = \frac{1}{x^2}$
- ● **50%** $y = e^x$

79. **Из приведенных ниже утверждений верными являются:**

- ○ **-50%** функция $y = a^x$ принимает в некоторой точке значение 0;
- ○ **-50%** функция $y = a^x$ является нечетной;
- ● **50%** функция $y = a^x$ пересекает ось Oy в точке (0; 1);
- ● **50%** функция $y = a^x$ принимает только положительные значения.

80. **При каких значениях *x* выражении** 4^x **больше 1?**

- ● $x>0$
- ○ $x<0$
- ○ $x>1$
- ○ $x<1$

81. **Корень уравнения** $\sqrt{2^x}\sqrt{3^x} = 36$ **равен**

- ● 4

82. **Выражение 2*a*, где а - корень уравнения** $\left(\frac{49}{16}\right)^{x+1} = \left(\frac{4}{7}\right)^9$**, равно**

- ○ 9
- ○ 11
- ● -11
- ○ -9

83. **Наибольшее целое значение x, удовлетворяющее неравенству** $10^{\frac{2x}{7}} < 0{,}1$**, равно**

- ○ -3
- ● -4
- ○ 0
- ○ Не существует

84. **Наименьшее целое значение x, удовлетворяющее неравенству** $2^{-x} < \sqrt{2}$**, равно**

- ● 0
- ○ -1
- ○ 1
- ○ Не существует

85. **Наименьшее целое значение x, удовлетворяющее неравенству** $4^{-\frac{x}{2}} < 8$**, равно**

- ○ -4
- ○ -3
- ● -2
- ○ Не существует

86. **Из приведенных ниже функций укажите показательные:**

- ○ **-50%** $y=x^3$
- ● **50%** $y=\sqrt{15^x}$
- ○ **-50%** $y=\frac{1}{x^5}$
- ● **50%** $y=-\frac{e^x}{3}$

87. **Из приведенных ниже утверждений верными являются:**

- ○ **-50%** функция $y=a^x$ не принимает значение 0;
- ○ **-50%** функция $y=a^x$ является четной;
- ● **50%** функция $y=a^x$ пересекает ось Oy в точке (0; 1);
- ● **50%** функция $y=a^x$ принимает только неотрицательные значения.

88. **При каких значениях *x* выражении** 5^x **меньше 1?**

- ○ $x>0$
- ● $x<0$

- $x>1$
- $x<1$

89. **Корень уравнения** $\sqrt{5^x}\sqrt{3^x}=225$ **равен**

- 4

90. **Произведение корней уравнения** $36^x-4\cdot 6^x-12=0$ **равно**

- 1

91. **Сумма корней уравнения** $\left(\frac{21}{4}\right)^{29x^2-8x}=\left(\frac{4}{21}\right)^{8x^2-29x}$ **равна**

- -37
- 37
- 1
- -1

92. **Сумма корней уравнения** $4^x-10\cdot 2^x+16=0$ **равна**

- 4

93. **Выражение 0,3+*a*, где *a* - корень уравнения** $\sqrt[3]{4^{x+2}}=\frac{4}{\sqrt[5]{2}}$**, равно**

- 0,7
- 1
- 2,7
- 7

94. **Наибольшее целое значение x, удовлетворяющее неравенству** $2^{3x-2}<2^{x+3}$**, равно**

- 2
- 3
- 0
- Не существует

95. **Количество натуральных решений неравенства** $(0,2)^{2x^2-3x+3}\geq 0,04$ **равно**

- 1
- 2
- 3
- Нет ответа

96.

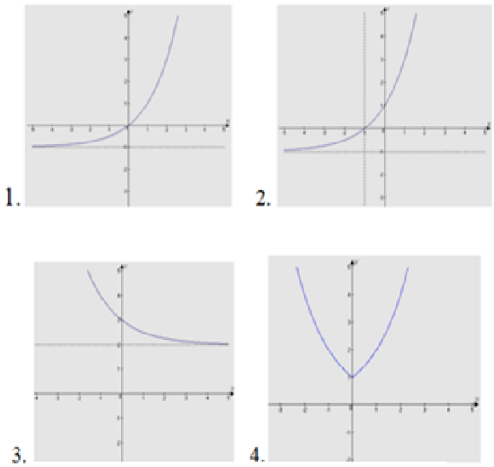

Установите соответствие между графиком функции, полученной в результате преобразования графика функции $y = 2^x$ **и её аналитической формулой:**

А) $y = 2^x - 1$ Б) $y = 2^{x+1} - 1$

В) $y = 2^{|x|}$ Г) $y = 2^{-x} + 2$

1	А
2	Б
3	Г
4	В

97. **Установите соответствие между показательным уравнением и методом его решения.**

1) $5^{3x-1} = 0{,}2$
2) $4^x - 9 \cdot 2^x + 8 = 24$
3) $5^{x+1} - 5^{x-1} = 24$
4) $2^{2x+1} - 3^{2x+1} = 3^{2x} - 7 \cdot 2^{2x}$
5) $2^x = x + 2$

1	приведение к общему основанию
2	введения новой переменной
3	вынесение общего множителя за скобки
4	группировка
5	функционально -графический

98.

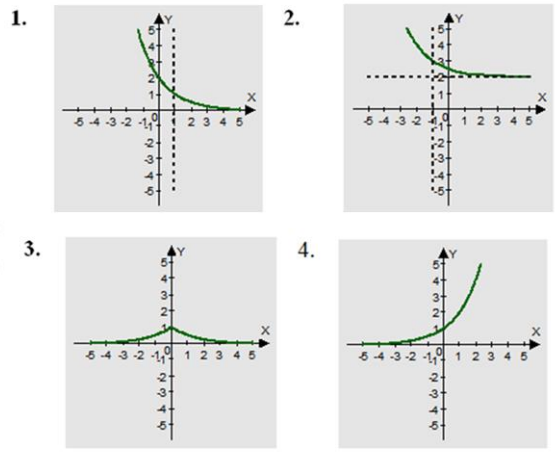

Установите соответствие между графиком функции, полученной в результате преобразования графика функции $y = 0,5^x$ **и её аналитической формулой:**

А) $y = 0,5^{-x}$ Б) $y = 0,5^{|x|}$

В) $y = 0,5^{x-1}$ Г) $y = 0,5^{x+1} + 2$

1	В
2	Г
3	Б
4	А

99. **Установите соответствие между показательным уравнением и методом его**

1) $(0,5)^{x^2} \cdot 4^{x+1} = 64^{-1}$
2) $3^{x-2} - 3^x = 72$
3) $5^{2x} - 4 \cdot 5^{x-5} = 0$
4) $2^{5x+6} - 7^{5x+2} - 2^{5x+3} - 7^{5x+1} = 0$
5) $3^x = \sqrt{x} + 1$

решения

1	приведение к общему основанию
2	вынесение общего множителя за скобки
3	введения новой переменной
4	группировка
5	функционально -графический

100. **Найдите абсциссу точки пересечения графиков функций** $y = 2^x$ **и** $y = 8$.

- 3

101. **Найдите абсциссу точки пересечения графиков функций** $y=(\frac{1}{4})^x$ **и** $y=\frac{1}{16}$.

- 2

102. **Решите систему уравнений** $\begin{cases} x-y=4; \\ 5^{x+y}=25. \end{cases}$

- (3;-1)
- (3;1)
- (-1;3)
- (1;3)

103. **Решите систему уравнений** $\begin{cases} 3^x=9; \\ 2^{x+y}=4. \end{cases}$

- (2;0)
- (-2;0)
- (0;2)
- (0;-2)

104. **Решите систему уравнений** $\begin{cases} x+y=-2 \\ 6^{x+5y}=36 \end{cases}$

- (-3;1)
- (3;1)
- (1;3)
- (-1;3)

105. **Количество натуральных решений неравенства** $(0,2)^{2x^2-3x+3} \geq 0,04$ **равно**

- 1
- 2
- 3
- Нет ответа

106. **Сумма корней уравнения** $4^x-10\cdot 2^x+16=0$ **равна**

- 4
- -4
- 10
- -10

107. **Укажите промежуток, содержащий корень уравнения** $(0,125)^{2-\frac{x}{3}}=16$

- (9;11)
- (9;10)
- (3;5]
- [0;3]

108. **Укажите промежуток, содержащий корень уравнения** $750 = 6 \cdot 5^{1+2x}$

- (-1;2)
- [2;3]
- $(-\infty; 0)$
- (5;6]

109. **Укажите промежуток, содержащий все корни уравнения** $3^{x^2-3x} = 81$

- $(-\infty; -1)$
- [-1;5)
- [5;7)
- (9;11)

110. **Укажите промежуток, содержащий отрицательный корень уравнения** $\sqrt{3}^{x^2-14} = \sqrt{3}^{5x}$

- $(-2.5; 1)$
- $(-\infty; -7]$
- $(-7; -3]$
- $(-3; -2.6)$

111. **Укажите промежуток, содержащий корень уравнения** $4^{2x} \cdot 4^5 = 4^{-3x}$

- $(-\infty; -1]$
- $(-0.8; 2]$
- $(2; 3.5)$
- $[4; 10)$

112. **Укажите промежуток, содержащий корень уравнения** $\frac{4}{2^{2x}} = \frac{1}{32}$

- [-3.5;0)
- [0;2)
- [3.5;4.5]

○ (5;8)

113. **Укажите промежуток, содержащий все корни уравнения** $\sqrt{5}^{x^2+x} = 5$

○ $(-1;1)$

○ $(-\infty;-2)$

● $[-2;2]$

○ $[3;5]$

114. **Укажите промежуток, содержащий отрицательный корень уравнения** $\sqrt{5}^{x^2-21} = \sqrt{5}^{16x}$

○ $(-\infty;-6)$

○ $[-4;-2]$

● $(-2;0)$

○ $[-6;-4]$

115. **Укажите промежуток, содержащий нули функции** $f(x) = 3^{7x+2} - \frac{1}{81}$

○ (-7;-3]

● [-2;0]

○ (0;5)

○ [6;10]

116. **Пусть** x_0**– наименьший корень уравнения** $81^{x^2+4x+2} = 9^{2x}$**. Найдите** $3x_0 + 2$

● -4

117. **Какому промежутку принадлежит произведение всех различных корней уравнения** $4^{x^2} \cdot 4^2 = 16^{\frac{x}{2}+1}$

○ $(-\infty;-1)$

○ $[2;4)$

○ $(10;18)$

● $[0;7]$

118. **Найдите сумму абсцисс общих точек графиков функций** $f(x) = 0,8^{x^2+\frac{1}{2}}$ $g(x) = \left(\frac{5}{4}\right)^{-\frac{3}{2}x}$

● 1.5

● 1,5

119. **Укажите промежуток, содержащий нули функции** $y = 5^{16x+10} - 25$

- ○ (-5;-1.7)
- ● (-1;0.7)
- ○ (0.3;2)
- ○ [3;9]

120. **Пусть** x_0 **– наибольший корень уравнения** $625^{x^2-5x} = 25^{12}$**. Найдите** $2x_0 - 5$

- ● 7

121. **Какому промежутку принадлежит произведение всех различных корней уравнения** $3^{x^2} \cdot 3^2 = 9^{\frac{x+2}{2}}$

- ○ (-3;-1.5]
- ○ (-2;-1]
- ● [0;1.1]
- ○ (4;6]

122. **Найдите произведение абсцисс общих точек графиков функций**

$f(x) = 0.9^{x^2+1}$, $g(x) = \left(\frac{10}{9}\right)^{-\frac{5}{4}}$

- ● -0.25
- ● -0,25

123. **Укажите промежуток, содержащий нули функции** $f(x) = 1.7^{18x+8} - 2.89$

- ○ (-3;-1)
- ● [-1;0)
- ○ [0;5]
- ○ (9;10]

124. **Пусть** x_0 **– наибольший корень уравнения** $121^{x^2-x} = 11^{24}$**. Найдите** $\frac{1}{3}x_0 + 1$

- ○ 0
- ● $2\frac{1}{3}$
- ○ $-2\frac{1}{3}$
- ○ 1

125. **Какому промежутку принадлежит произведение всех различных корней уравнения** $5^{-x^2-2x+12} = 25^x$

- ○ $(-\infty;-13]$
- ● [-14;-12]
- ○ [0;12]
- ○ (15;19]

126. **Найдите произведение абсцисс общих точек графиков функций** $f(x) = 1.4^{x^2+1}$, $g(x) = \left(\frac{10}{14}\right)^{-\frac{7}{3}}$

- ● $-\frac{4}{3}$
- ○ $\frac{4}{3}$
- ○ 0
- ○ $\frac{2}{\sqrt{3}}$

127. **Укажите промежуток, содержащий положительный корень уравнения** $\left(\frac{1}{2}\right)^{x^2-3} = 2^{-x-3}$

- ○ [-1;2]
- ● (2.5;3.5)
- ○ [4;6)
- ○ [6;8]

128. **Найдите произведение корней уравнения** $\sqrt{3.1}^{x^2+10} = 3.1^{\frac{11x}{2}}$

- ● 10

129. **Решите уравнение** $81 \cdot 3^x = \frac{1}{9}$

- ● -6

130. **Решите уравнение** $9^x + 2 \cdot 3^{x+1} - 7 = 0$

- ● 0

131. **Решите систему уравнений** $\begin{cases} 2^x + 2^{x+3} = 9 \\ \frac{3^{8x}}{3^{3y}} = 9 \end{cases}$

- ● (0;-2/3)

- (0;2/3)
- (-2/3;0)
- (2/3;0)

132. **Решите уравнение** $\sqrt{2^{x-1}} = 2\sqrt{2}$

- **4**

133. **Решите уравнение:** $3^x = 243$

- 5

134. **Решите уравнение:** $7^x = 343$

- 3

135. **Решите уравнение:** $5^{x+1} + 5^x = 150$

- 2

136. **Решите уравнение:** $5^x + 5^{x+1} = 750$

- 3

137. **Решите уравнение** $(2)^x = \frac{1}{16}$

- -4

138. **Решите уравнение:** $16^x = \frac{1}{2}$

- -0,25

139. **Решите уравнение:** $\left(7\sqrt{7}\right)^x = \frac{1}{343}$

- -2

140. **Решите уравнение:** $\left(\frac{1}{5}\right)^{x-8} = 0{,}04$

- 10

141. **Решите уравнение:** $4^{3x-4} : 4^{-5x+2} = 64$

- 1,125
- 1.125

142. **Решите уравнение:** $\left(\frac{1}{\sqrt{2}}\right)^{x^2}=\frac{1}{4}$. **Запишите сумму его корней.**

- 0

143. **Решите уравнение:** $\left(\sqrt{\frac{1}{49}}\right)^{x^2}=0$

- 0
- 1
- 1 и -1
- корней нет

144. **Решите уравнение:** $25^{x^2}=1$

- 0

145. **Решите уравнение** $6^x-3^x=2^x-1$

- 0

146. **Решите систему уравнений:** $\begin{cases} 2^{x+5y}=\frac{1}{4} \\ 5^{x-y}=625 \end{cases}$

- (2;3)
- (1; -3)
- (3; - 1)
- (1; - 2)
- (2;1)

147. **Сколько корней имеет данное уравнение:** $17^{X-16}=17$?

- 1

148. **Решите неравенство** $2^x \geq 2$.

- $x \geq 1$
- $x \leq 1$
- $x \leq -1$
- $x \geq -1$

149. **Решите неравенство** $0,5^x \geq 2$

- $x \geq 1$
- $x \leq 1$
- $x \leq -1$

○ $x \geq -1$

150. **Решите неравенство** $0,5^x \leq 2$

○ $x \geq 1$

○ $x \leq 1$

○ $x \leq -1$

● $x \geq -1$

151. **Решите неравенство** $2^x \leq 2$

○ $x \geq 1$

● $x \leq 1$

○ $x \leq -1$

○ $x \geq -1$

152. **Решите неравенство** $2^x \geq 2$

○ 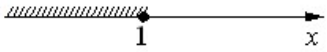

○ 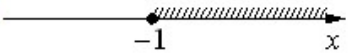

○ 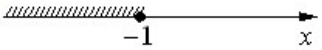

● 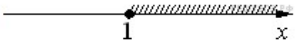

153. **Решите неравенство** $0,5^x \geq 2$

○ 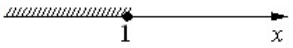

○ 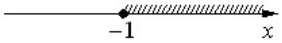

● 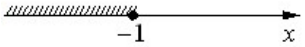

○ 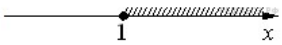

154. **Решите неравенство** $0,5^x \leq 2$

○ 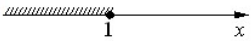

● 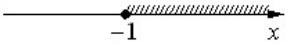

○ 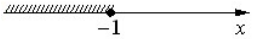

○ 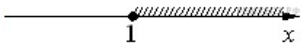

155. **Решите неравенство** $2^x \leq 2$

● 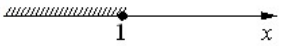

○ 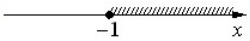

○ 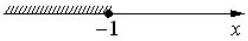

○ 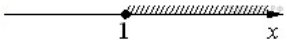

156. **Решите неравенство** $2^{-x} > 2$

○ 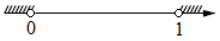

● 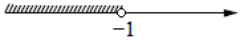

○ 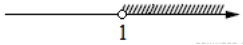

○ 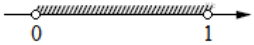

157. **Решите неравенство** $3^{-x+3} > 3$

● 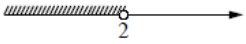

○ 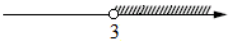

○ 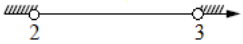

○ 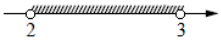

158. **Решите неравенство** $3^{-x+3} > 3$

○ $(-\infty;\ 2) \cup (3;\ +\infty)$

○ $(3;\ +\infty)$

● $(-\infty;\ 2)$

○ $(2;\ 3)$

159. **Решите неравенство** $3^{-x+3} > 3$

○ $x < 2$ или $x > 3$

○ $2 < x < 3$

● $x < 2$

○ $x > 3$

160. **Решите неравенство** $0{,}5^x \geq 4$

○ $[-2; +\infty)$

○ $[2; +\infty)$

○ $(-\infty; 2]$

● $(-\infty; -2]$

161. **Решите неравенство** $2^x \geq 4$

○ $[-2; +\infty)$

● $[2; +\infty)$

- $(-\infty;2]$
- $(-\infty;-2]$

162. **Решите неравенство** $0{,}5^x \le 4$

- $[-2;+\infty)$
- $[2;+\infty)$
- $(-\infty;2]$
- $(-\infty;-2]$

163. **Решите неравенство** $2^x \le 4$

- $[-2;+\infty)$
- $[2;+\infty)$
- $(-\infty;2]$
- $(-\infty;-2]$

164. **Решите неравенство** $0{,}5^x \ge 2$

- $x \le -1$
- $x \ge -1$
- $x \le 0$
- $x \ge 0$

165. **Решите неравенство** $0{,}5^x \le 2$

- $x \le -1$
- $x \ge -1$
- $x \le 0$
- $x \ge 0$

166. **Решите неравенство** $2^x \ge 1$

- $x \le -1$
- $x \ge -1$
- $x \le 0$
- $x \ge 0$

167. **Решите неравенство** $\left(\frac{1}{3}\right)^x \ge \frac{1}{3}$

- $x \le -1$
- $x \le 1$
- $x \ge 1$
- $x \ge -1$

168. **Решите неравенство** $3^x \le \frac{1}{3}$

- ● $x \le -1$
- ○ $x \le 1$
- ○ $x \ge 1$
- ○ $x \ge -1$

169. **Решите неравенство** $3^x \ge \frac{1}{3}$

- ○ $x \le -1$
- ○ $x \le 1$
- ○ $x \ge 1$
- ● $x \ge -1$

170. **Решите неравенство** $\left(\frac{1}{3}\right)^x \le \frac{1}{3}$

- ○ $x \le -1$
- ○ $x \le 1$
- ● $x \ge 1$
- ○ $x \ge -1$

171. **Решите неравенство** $0{,}5^x \ge 2$

- ○ $x \ge -1$
- ○ $x \ge 1$
- ● $x \le -1$
- ○ $x \le 1$

172. **Решите неравенство** $0{,}5^x \le 2$

- ● $x \ge -1$
- ○ $x \ge 1$
- ○ $x \le -1$
- ○ $x \le 1$

173. **Решите неравенство** $2^x \le 2$

- ○ $x \ge -1$
- ○ $x \ge 1$
- ○ $x \le -1$
- ● $x \le 1$

174. **Решите неравенство** $2^x \ge 2$

- ○ $x \geq -1$
- ● $x \geq 1$
- ○ $x \leq -1$
- ○ $x \leq 1$

175. **Решите неравенство** $3^x \geq \frac{1}{3}$

- ○ $x \leq -1$
- ○ $x \geq 1$
- ○ $x \leq 1$
- ● $x \geq -1$

176. **Решите неравенство** $\left(\frac{1}{3}\right)^x \geq \frac{1}{3}$

- ○ $x \leq -1$
- ○ $x \geq 1$
- ● $x \leq 1$
- ○ $x \geq -1$

177. **Решите неравенство** $\left(\frac{1}{3}\right)^x \leq \frac{1}{3}$

- ○ $x \leq -1$
- ● $x \geq 1$
- ○ $x \leq 1$
- ○ $x \geq -1$

178. **Решите неравенство** $3^x \leq \frac{1}{3}$

- ● $x \leq -1$
- ○ $x \geq 1$
- ○ $x \leq 1$
- ○ $x \geq -1$

179. **Решите неравенство** $2^x \geq 1$

- ● 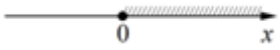

- ○ 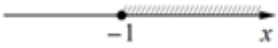

- ○ 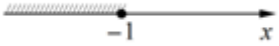

○ 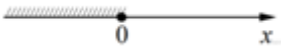

180. **Решите неравенство** $0,5^x \geq 2$

○ 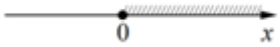

○ 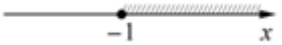

● 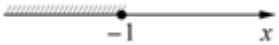

○ 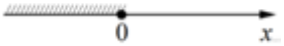

181. **Решите неравенство** $0,5^x \leq 2$

○ 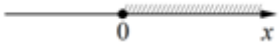

● 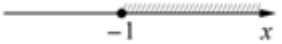

○ 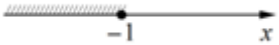

○ 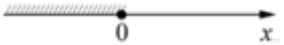

182. **Решите неравенство** $2^x \leq 1$

○ 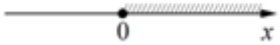

○ 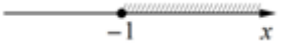

○ 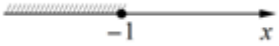

● 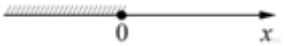

183. **Решите неравенство** $3^x \geq \frac{1}{3}$

○ 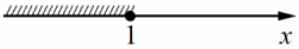

○ 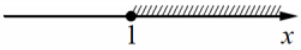

● 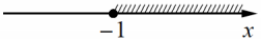

○ 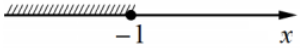

184. **Решите неравенство** $\left(\frac{1}{3}\right)^x \geq \frac{1}{3}$

● 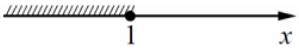

○ 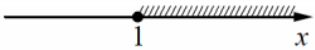

○ 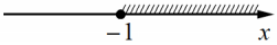

○ 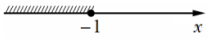

185. **Решите неравенство** $\left(\frac{1}{3}\right)^x \le \frac{1}{3}$

○ 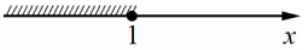

● 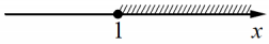

○ 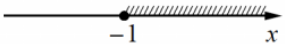

○ 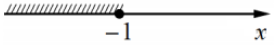

186. **Решите неравенство** $3^x \le \frac{1}{3}$

○ 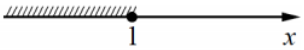

○ 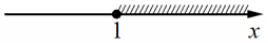

○ 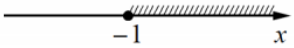

● 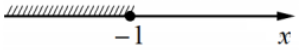

187. **Решите неравенство** $8 \cdot 2^{1-x} > 4$

● $(-\infty; 2)$

○ $(0; +\infty)$

○ $[2; +\infty)$

○ $(-\infty; 6)$

188. **Решите неравенство** $\frac{1}{25} \le \left(\frac{1}{5}\right)^{3+x}$.

○ $(-\infty;-5]$

○ $[-1; +\infty)$

○ $[-5; +\infty)$

● $(-\infty; -1]$

189. **Решите неравенство** $3^{2x+1} + 1 < 4 \cdot 3^x$

● (–1;0)

○ [-1;0)

○ (-1;0]

○ [-1;0]

190. **Решите неравенство:** $2^{3x-4} \le 8$

● x≤7/3

- x>7/3
- x≥7/3
- x<7/3

191. **Решите неравенство:** $0{,}5^{2x-1} \geq 1$

- x≤1/2
- x>1/2
- x≥1/2
- x<1/2

192. **Решите неравенство** $\mathbf{2 \cdot 2^{2x} - 7 \cdot 10^{x} + 5 \cdot 5^{2x} < 0}$

- (–1;0)
- [-1;0)
- [-1;0]
- (-1;0]

193. **Найдите область значения функции** $\mathbf{y = 2^{x-6}}$

- $(-\infty; +\infty)$
- $(0; +\infty)$
- $[-6; +\infty)$
- $(6; +\infty)$

194. **Решите неравенство** $\left(\frac{5}{6}\right)^{x^2-x} \leq \left(\frac{5}{6}\right)^{6}$

- $[-2;3]$
- $(-\infty;-2]$
- $[3;+\infty)$
- $(-\infty;-2]\cup[3;+\infty)$

195. **Решите неравенство** $3^{x^2} < 3^{x+6}$

- $(-\infty;-2)\cup(3;+\infty)$
- $(-\infty;-2)$
- $(3;+\infty)$
- $(-2;3)$

196. **Найдите наибольшее целое решение неравенства** $\mathbf{\left(\frac{1}{3}\right)^{2-5x} - 1 \leq 0}$

- 0

197. **Найдите наименьшее целое решение неравенства** $\left(\frac{4}{11}\right)^{6x-3} - 1 \leq 0$

- 1

198. **Какая функция является возрастающей?**

- ○ $y=0.2^x$
- ● $y=3^x$
- ○ $y=(5/6)^x$
- ○ $y=2^{-x}$

199. **Какая функция является убывающей?**

- ○ $y=0.2^{-x}$
- ○ $y=3^x$
- ● $y=(5/6)^x$
- ○ $y=22^x$

200. **Закончите предложение: Уравнение, содержащее переменную в показателе степени, называется _____ уравнением.**

- показательным
- показательное

201. **Решите систему уравнений** $\begin{cases} \frac{2^x}{4^y} = 32, \\ 9^x \cdot 27^y = 27. \end{cases}$ **В ответ запишите значение выражения** 2^{x-y}

- 16

202. **В каких координатных четвертях лежит график функции** $y = 3^{x-1}$

- ○ IV и III
- ○ IV и I
- ● I и II
- ○ II и III

203. **Решите систему уравнений** $\begin{cases} \frac{3^x}{9^y} = 27, \\ 32^x \cdot 2^y = 16. \end{cases}$ **В ответ запишите значение выражения** 3^{x-y}

- 9

204. **Решите систему уравнений** $\begin{cases} 5^x - 5^y = 100, \\ 5^{x-1} + 5^{y-1} = 30. \end{cases}$ **В ответ запишите значение** $x + y$

- 5

4.2.3.3 Логарифмы. Логарифмическая функция

Тест:

1. **Какое из соотношений соответствует определению логарифма?**

○ $\log x = a^b \Leftrightarrow a^x = b$

○ $\log_b x = a \Leftrightarrow a^x = b$

● $\log_a b = x \Leftrightarrow a^x = b$

2. **Как называется равенство:** $a^{\log_a b} = b$ **?**

○ возведение в степень логарифма

○ логарифм степени

● основное логарифмическое тождество

3. **Какое утверждение справедливо для чисел *a* и *b*, присутствующих в формулах для вычисления логарифмов?**

● b>0; a>0 и a≠ 1

○ a>0; b>0 и b≠ 1

○ b≠1; a>0 и a≠ 1

4. **Какими свойствами обладают логарифмы?**

○ логарифм суммы, логарифм разности

● логарифм произведения, логарифм частного, логарифм степени

○ произведение логарифмов,частное логарифмов

5. **Какой логарифм называют натуральным?**

● логарифм по основанию e=2,71

○ логарифм, в основании которого лежит натуральное число

○ логарифм, который равен натуральному числу

6. **Вычислите:** $\log_{0,5} 8$

● -3

7. **Вычислите:** $\log_{0,3} 0,1 + \log_{0,3} 0,9$

● 2

8. **Вычислите:** $\log_6 37 - \log_6 222$

○ 1

- ○ 0,5
- ● -1

9. **Вычислите:** $\frac{1}{2}\log_2 64$

- ● 3

10. **При каких значениях *x* и *y* верно равенство: lg(-x·y) = lg (-x) +lgy ?**

- ○ *x>0, y>0*
- ○ x>0, y<0
- ● x<0, y>0

11. **Сравните выражения:** $\log_{12} 5$ и $\log_{11} 7$

- ○ $\log_{12} 5 > \log_{11} 7$
- ● $\log_{12} 5 < \log_{11} 7$
- ○ $\log_{12} 5 = \log_{11} 7$

12. **Расположите числа в порядке убывания:** a= $\log_3 5$; b=$\log_4 5$; c=1

- ○ b>a>c
- ● a>b>c
- ○ c>b>a

13. **Вычислите:** $\log_2 2^3 + (\log_2 2)^3 + \log_{2^3} 2$

- ○ 4,2
- ○ 4,3
- ● $4\frac{1}{3}$

14. **Вычислите:** $\log_2(\log_4 12 - \frac{1}{\log_3 4})$

- ● 0

15. **Прологарифмируйте по основанию 10 выражение:** A= $\frac{2ab}{xy}$

- ○ $\log_{10}$ A= 2·($\log_{10}$ a +$\log_{10}$ b) - $\log_{10}$ x- $\log_{10}$ y
- ○ lg A= 2+ (lg a +lg b) – (lg x + lg y)
- ● lg A=lg 2+ lg a +lg b - lg x- lg y

16. **Какое понятие соответствует соотношению** $\log_a b = x \Leftrightarrow a^x = b$**?**

- ○ основное логарифмическое тождество

- логарифмическая функция
- определение логарифма

17. **Как называется равенство:** $\log_a b^m = m \log_a b$ **?**

- возведение логарифма в степень
- логарифм степени
- формула понижения степени

18. **Какими свойствами не обладают логарифмы?**

- логарифм произведения, логарифм частного
- логарифм степени
- логарифм суммы, логарифм разности

19. **Какое обозначение имеет натуральный логарифм?**

- $\log_e x = \ln x$
- $\ln_e x = \log x$
- $\log_x e = \ln x$

20. **Какие значения может принимать основание логарифма?**

- $0 \leq a < 1$ и $a > 1$
- $0 < a \leq 1$ и $a > 1$
- $0 < a < 1$ и $a > 1$

21. **Вычислите:** $\log_{0,25} 16$

- -2

22. **Вычислите:** $\log_3 2 - \log_3 486$

- -5
- 0,5
- $-\frac{1}{5}$

23. **Вычислите:** $\log_{0,6} \frac{3}{10} + \log_{0,6} 0,72$

- 3

24. **Вычислите:** $0,5 \log_{\frac{1}{4}} 256$

- 0,2
- 2

- -2

25. **Во сколько раз логарифмы чисел по основанию 2 больше логарифмов этих же чисел по основанию 16?**

- 2
- 4
- 8

26. **Сравните выражения:** $\log_9 80$ и $\log_7 50$

- $\log_9 80 = \log_7 50$
- $\log_9 80 < \log_7 50$
- $\log_9 80 > \log_7 50$

27. **Найдите равные среди данных выражений:**
$\log_2 6 + \log_2 3$; $\log_2 51 - \log_2 3$; $2 + \log_2 4,5$

- $\log_2 6 + \log_2 3$ и $\log_2 51 - \log_2 3$
- $\log_2 51 - \log_2 3$ и $2 + \log_2 4,5$
- $\log_2 6 + \log_2 3$ и $2 + \log_2 4,5$

28. **Вычислите:** $\log_9 3^3 - 2\log_{16} 8 + \log_{25} 5 + \log_{36} 6$

- 0,1
- 10
- 1

29. **Вычислите:** $\frac{\log_2 18}{\log_{36} 2} - \frac{\log_2 9}{\log_{72} 2}$

- 2

30. **Найдите число А по его логарифму:** $\log_a A = 3\log_a 2 - 2\log_a 3 + \log_a 0,125$

- 9
- $\frac{1}{9}$
- 0,9

31. **Логарифмом _____ числа b по основанию a, где** $a>0$, $a\neq 1$ **называется показатель степени, в которую надо возвести основание a, чтобы получить число b.**

- положительного

32. **Логарифмом положительного числа b по основанию a, где $a>0$, $a\neq1$ называется показатель _____, в которую надо возвести основание a, чтобы получить число b.**

- степени
- степень

33. **Логарифмом положительного числа b по основанию a, где $a>0$, $a\neq1$ называется показатель степени, в которую надо возвести _____ a, чтобы получить число b.**

- основание
- основания

34. **Логарифм произведения – это _____ логарифмов.**

- сумма

35. **Логарифм частного – это _____ логарифмов.**

- разность

36. **Логарифм, основание которого равно 10 называется _____.**

- десятичным
- десятичный

37. **Логарифм, основание которого равно $e\approx2,7$ называется _____.**

- натуральным
- натуральный

38. **Найдите значение выражения** $\log_3 2+\log_3 4,5$

- -2
- 2
- $\log_3 65$
- 9

39. **Упростите выражение** $2^{1+\log_2 6}$

- 12
- 8
- 24
- 7

40. **Вычислите** $(2\log_2 10-\log_2 25)\cdot\log_6 36$

- 0

- ○ $2\log_2 5$
- ○ 2
- ● 4

41. **Найдите значение выражения** $3^{2-\log_3 18}$.

- ● 0.5
- ● 0,5

42. **Найдите значение выражения** $36^{\log_6 5}+10^{2-\lg 4}+4^{\log_4 49}$

- ● 99

43. **Вычислите значение выражения** $2\log_3 6-\log_3 4+5^{\log_5 2}$

- ● 4

44. **Вычислите значение выражения** $49^{\frac{1}{2}\log_7 9}+16\cdot 5^{-\log_{\sqrt{5}} 4}$

- ● 10

45. **Чему равно** $\log_a b + \log_a c$?

- ○ $\log_a (b + c)$
- ● $\log_a bc$
- ○ $\log_a \frac{b}{c}$
- ○ $\log_a (b - c)$

46. **Найдите область определения функции** $y = \log_2 (x - 2)$.

- ○ $(0; \infty)$
- ● $(2;+\infty)$
- ○ $(-\infty;1)$
- ○ $(-\infty; +\infty)$

47. **Решите уравнение** $\log_2 x = -2$

- ○ 4
- ○ 2
- ● $\frac{1}{4}$
- ○ -4

48. **Решите уравнение** $\log_3 (x + 2) = 1$.

- 1

49. **Решите неравенство** $\lg x > 1$.

- $x > 10$
- $x < 10$
- $x > 1$
- $x > 0$

50. **Какое из множеств является решением неравенства** $\log_2 (x + 3) < 1$.

- $(-\infty; -1)$
- $(-\infty; +\infty)$
- $(-1; +\infty)$
- $(-1; 3)$
- $(-3; -1)$

51. **Назовите область определения функции** $y = \log_{0,5} (x + 5)$.

- $(-6; +\infty)$
- $(-5; +\infty)$
- $(-\infty; 5)$
- $(-\infty; -5)$

52. **Решите уравнение** $\log_6 x = 2$.

- 36

53. **Решите уравнение** $\log_5 (x - 3) = 2$.

- 28

54. **Какое из множеств является решением неравенства** $\log_2 (x - 1) > 2$.

- $(5; +\infty)$
- $(-\infty; 5)$
- $(1; +\infty)$
- $(-\infty; 1)$

55. **Найдите значение выражения** $\log_2 16 + \log_2 2$

- 4
- 5

- ○ 6
- ○ 4,5

56. **Найдите значение выражения** $\log_{12}36 + \log_{12}4$**:**

- ● 2
- ○ 12
- ○ 0
- ○ 40

57. **Найдите значение выражения** $\log_2 7 - \log_2 \frac{7}{16}$ **:**

- ○ 3
- ● 4
- ○ 1
- ○ 16

58. **Найдите значение выражения** $\log_3 \frac{27}{a^2}$, если $\log_3 a = 0{,}5$**:**

- ○ 2,75
- ● 2
- ○ 3
- ○ 5

59. **Найдите значение выражения** $0{,}5^{4\log_{0,5} 3}$ **:**

- ○ 0
- ● 81
- ○ 12
- ○ $\frac{1}{2}$

60. **Найдите значение выражения** $\log_{0,3}9 - 2\log_{0,3}10$ **:**

- ● 2
- ○ 1
- ○ –2
- ○ 90

61. **Найдите значение выражения** $\log_{12}\frac{9}{144} - \log_{12}9$**:**

- ○ 2
- ○ 1
- ● –2

○ 12

62. **Определить верное равенство:**

○ $\log_3 24 - \log_3 8 = 16$

○ $\log_3 15 + \log_3 3 = \log_3 5$

○ $\log_5 5^3 = 2$

● $\log_2 16^2 = 8$

63. **Определить верное равенство:**

○ $3\log_2 4 = \log_2 (4 \cdot 3)$

● $3\log_2 3 = \log_2 27$

○ $\log_3 27 = 4$

○ $\log_2 2^3 = 8$

64. **Найдите значение выражения** $\log_3 6 + \log_{\frac{1}{3}} 2$ **:**

○ 2

● 1

○ 4

○ 12

65. **Найдите число *x* , если** $\lg x = \frac{1}{2}\lg 9 - \frac{2}{3}\lg 8$

● $\frac{3}{4}$

○ $\frac{4}{3}$

○ $\frac{3}{2}$

○ 6

66. **Найдите число *x* , если** $\lg x = \lg 12 + \lg 15 - \lg 18$

● 10

○ 1

○ 0,1

○ $\frac{3}{2}$

67. **Найдите число *x*, если** $\log_6 x = 3\log_6 2 + 0{,}5\log_6 25 - 2\log_6 3$

- ○ 360
- ○ 46
- ○ -6
- ● $\frac{40}{9}$

68. **Вычислить** $\frac{\lg 8 + \lg 18}{2\lg 2 + \lg 3}$ **:**

- ● 2
- ○ lg12
- ○ 3
- ○ 10

69. **Вычислить** $\log_{125}5 - \log_{\sqrt{2}}\frac{1}{2} + \log_{25}0{,}2$

- ○ $\frac{4}{3}$
- ○ $-\frac{1}{6}$
- ○ -2
- ● $\frac{11}{6}$

70. **Вычислить** $9^{\log_3 6 - 1{,}5}$

- ● $\frac{4}{3}$
- ○ $\frac{3}{4}$
- ○ 1,5
- ○ 6

71. **Вычислить** $2^{\log_2 3} + \log_7 2 - \log_7 14$

- ● 2
- ○ 7
- ○ $2 + 2\log_7 2$
- ○ 3

72. **Упростить выражение** $\log_2 0{,}04 + 2\log_2 5$

- ● 0
- ○ 3
- ○ -1

- ○ 10

73. **Упростите выражение** $25^{1+\log_5 3}$

- ● 225
- ○ 125
- ○ 625
- ○ 25

74. **Упростите выражение:** $6^{\log_5 0,2 + \log_6 15}$

- ○ $\frac{5}{6}$
- ○ $15 \log_5 0,2$
- ● 2,5
- ○ 15

75. **Какому промежутку принадлежит корень уравнения** $\log_7(2x - 20) = \log_7 4$

- ○ $(-\infty; 3)$
- ○ $(-\infty; 12)$
- ● $(11; 14)$
- ○ $[0; 2]$

76. **Найдите область определения функции** $\lg(x + 7)$

- ○ $(-7; 0)$
- ○ $[-7; +\infty)$
- ○ $(7; +\infty)$
- ● $(-7; +\infty)$

77. **Какая функция является убывающей?**

- ○ $y = \log_5 x$
- ○ $y = \log_{\frac{10}{3}} x$
- ○ $y = \log_{1,3} x$
- ● $y = \log_{0,8} x$

78. **Какому промежутку принадлежит корень уравнения** $\log_2(x - 10) = \log_2 3$.

- ○ $(-\infty; 8)$

- (12; + ∞)
- (11; 13)
- [15; 18]

79. **Найдите область определения функции** $\lg(x-4)$

- [4; +∞)
- (- 4; +∞)
- (0; 4)
- (4; +∞)

80. **Какая функция является возрастающей?**

- $y = \log_{0,5} x$
- $y = \log_{\frac{1}{3}} x$
- $y = \log_{13} x$
- $y = \log_{\frac{4}{5}} x$

81. **Укажите промежуток, которому принадлежит корень уравнения** $\log_2(x-1)^3=6$

- (0;6)
- [-6;0)
- [18;26]
- (26; 30)

82. **Найдите сумму корней уравнения** $\log_3(1-x^2)=\log_3(2x(x+1))$.

- $-\frac{2}{3}$
- $\frac{1}{3}$
- $\frac{1}{4}$
- 4

83. **Решите неравенство** $\log_{0,25}(2-0,5x) > -1$.

- (-4; 0)
- (-4; +∞)
- (-∞;-4)
- (-4; 4)

84. **Решите неравенство** $\log_{\frac{1}{2}}(1-0,5x) \le -1.$

- ○ (-∞; -2)
- ○ (-2; +∞)
- ● (-∞;-2]
- ○ [-2; +∞)

85. **Решите неравенство** $\left(\frac{1}{2}\right)^{x+2} \ge 4.$

- ○ (-∞; -4)
- ○ (-4; +∞)
- ● (-∞;-4]
- ○ [4; +∞)

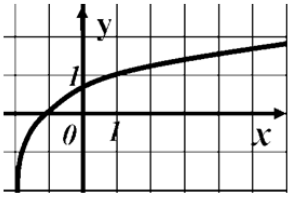

86. **График какой функции изображен на рисунке?**

- ○ $y = \log_3(x-1)$
- ● $y = \log_3(x+1)$
- ○ $y = \log_3(1-x)$
- ○ $y = \log_3(x-2)$

87. **Какая функция является убывающей?**

- ○ $y=2^x$
- ○ $y=\log_{1,15} x$
- ● $y=\log_{0,5} x$
- ○ $y=\log_{\frac{3}{2}} x$

88. **Укажите промежуток, которому принадлежит корень уравнения** $\log_{0,3}(13+2x)=\log_{0,3}(1-x).$

- ○ (0; 1)
- ○ (-2; 0)
- ● (-6; -2)
- ○ (1; 3)

89. **Найдите сумму корней уравнения** $lg(5x-6)=2lgx.$

- ● 5
- ○ 2
- ○ 1
- ○ 12

90. **Решите неравенство** $log_{0,5}(1-0,5x) > -3.$

- ○ (-∞; 2)
- ○ [-14; 2]
- ● (-14;2)
- ○ (-14; +∞)

91. **Найдите число целых решений неравенства** $log_5 (5 - 2x) < 1.$

- ● 2
- ○ 3
- ○ 1
- ○ 4

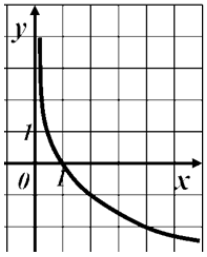

92. **График какой функции изображен на рисунке?**

- ○ $y=\left(\frac{1}{2}\right)^x$
- ○ $y=\log_2 x$
- ○ $y=\log_{0,2} x$
- ● $y=\log_{\frac{1}{2}} x$

93. **Какая функция является убывающей?**

- ● $y=0,2^x$
- ○ $y= \log_{1,1} x$
- ○ $y= - \log_{0,5} x$
- ○ $y=\log_{\frac{5}{4}} x$

94. **Укажите промежуток, содержащий корень уравнения**
$\log_{\pi} 13 - \log_{\pi}(x-2) = \log_{\pi} 2$

- ○ [1;8]
- ○ [-3;0)
- ● (0.5;8.5]
- ○ (9;10.5]

95. **Укажите промежуток, содержащий отрицательный корень уравнения**
$lg(x^2 - x) = lg(10 + 2x)$

- ○ (-10;-5]
- ● (-3;-1]
- ○ [-1.5;-1]
- ○ (-1;0)

96. **Найдите сумму корней уравнения** $\frac{5}{2}\log_3 x + \log_9 x = 3$

- ● 3

97. **Какому промежутку принадлежит произведение корней уравнения**
$lg(x^2 - 4x + 10) = lg(14x - x^2 - 30)$

- ○ (-40;-20]
- ○ (-20;0)
- ● [19;20]
- ○ (40;60)

98. **Укажите промежуток, содержащий все корни уравнения** $\log_3(x^2 - 1) = 1$

- ○ $(-\infty; -3)$
- ● $[-2; 2]$
- ○ $(0; 2]$
- ○ $[4; 10]$

99. **Укажите промежуток, содержащий все корни уравнения**
$lg(x^2 - x + 14) = lg(2 - 9x)$

- ● $(-\infty; -2]$
- ○ $[-2; -1]$
- ○ $[-1; 0)$
- ○ $(-\infty; -6]$

100. **Найдите сумму корней уравнения** $\frac{7}{2}\log_2 x + \log_4 x = 4$

- 2

101. **Укажите промежуток, содержащий корень уравнения** $\log_2(5-6x) = \log_2 5 + \log_2 6$

- (-5;-4]
- (-3;-1)
- (-1;1)
- (2;16]

102. **Укажите промежуток, содержащий все корни уравнения** $\log_3(x^2-4) = 1$

- [-3;3]
- (0;3.1]
- (-3;0)
- [5;8)

103. **Укажите промежуток, содержащий отрицательный корень уравнения** $\log_6(x^2-x) = \log_6(3-3x)$

- $[-2;-1]$
- $[-9;-3]$
- $[-11;-10]$
- $(-\infty;-7)$

104. **Пусть** x_0 **– наибольший корень уравнения** $lg(2x^2-5x) = lg(15x-42)$. **Найдите** $7-\frac{1}{7}x_0$

- 6
- 7
- 8
- 17

105. **Укажите промежуток, содержащий корень уравнения** $\log_{29}(4-3x) = \log_{29}3 + \log_{29}4$

- $(-8;-6)$
- $[-3;-2]$
- $(1;0)$
- $[5;9]$

106. **Укажите промежуток, содержащий все корни уравнения** $\log_2(x^2-9)=1$

- ● $[-4;4]$
- ○ $(-6;-3]$
- ○ $[0;5]$
- ○ $(20;21]$

107. **Найдите наибольший корень уравнения** $ln(x^2+2x)=ln(12-2x)$

- ○ 6
- ○ -2
- ● 2
- ○ -6

108. **Пусть** x_0 **– наименьший корень уравнения** $lg(3x^2+16)=lg(x^2-12x)$. **Найдите** $\frac{1}{2}x_0+5$

- ● 3

109. **Найдите произведение абсцисс всех общих точек графиков функций** $f(x)=\log_\pi(x^2+3x)$, $g(x)=\log_\pi(8+x)$

- ○ 8
- ● -8
- ○ 0
- ○ 3

110. **Укажите промежуток, содержащий корень уравнения** $\log_{113}(5-8x)=\log_{113}5+\log_{113}3$

- ○ (-10;-7)
- ● [-3;-1]
- ○ [-1;1]
- ○ (2;20)

111. **Укажите промежуток, содержащий все корни уравнения** $\log_{0.1}(x^2+3x)=-1$

- ● $(-6;3]$
- ○ $(-15;-10)$
- ○ $(4;8]$
- ○ $(10;+\infty)$

112. **Укажите промежуток, содержащий наименьший корень уравнения** $\log_8(x^2-x)=\log_8(x+8)$

- ○ $[-\infty;-4]$

- ● $[-2;4)$
- ○ $[4;6]$
- ○ $(10;18)$

113. **Пусть x_0 – наибольший корень уравнения $lg(3x^2+12)=lg(x^2-10x)$. Найдите $4+\frac{1}{2}x_0$**

- ● 3

114. **Укажите промежуток, содержащий корень уравнения $\log_7(3x)+\log_7 2=\log_7 6$**

- ○ $(-\infty;-4)$
- ○ $(-1.5;0)$
- ● $[0;2.1]$
- ○ $(5;7]$

115. **Укажите промежуток, содержащий все корни уравнения $\log_6(x^2+5x)=1$**

- ● [-6;2)
- ○ (-10;-6]
- ○ [1;6]
- ○ [0;5)

116. **Найдите наименьший корень уравнения $ln(10x-x^2)=ln(12-4x+x^2)$**

- ● 1
- ○ 6
- ○ -1
- ○ -6

117. **Найдите произведение абсцисс всех общих точек графиков функций $f(x)=lg(x^2-3x),\ g(x)=lg(3x+7)$**

- ● -7
- ○ 8
- ○ 3
- ○ 0

118. **Укажите промежуток, содержащий нули функции $f(x)=\log_3\big((4-x)\cdot 2\big)-\log_3 2x$**

- ○ [3;4]
- ○ (-2;1]
- ● [2;3)
- ○ [-4;-1)

119 **Найдите произведение абсцисс общих точек графиков функций** $f(x) = ln(x^2 - 2x + 10)$, $g(x) = ln(20x - x^2 - 10)$

- 10
- 11
- 12
- 14

120. **Решите уравнение** $\log_{x-5} 49 = 2$. **Если уравнение имеет более одного корня, в ответе укажите меньший из них.**

- 12

121. **Найдите корень уравнения** $\log_2(5x-7) - \log_2 5 = \log_2 21$.

- 22,4
- 22.4

122. **Решите уравнение:** $\log_3 x = \log_3 18 - \frac{1}{4}\log_3 16 + 2\log_3 5$

- 225

123. **Решите уравнение:** $\log_7 x = 2\log_7 3 + \log_7 6 - \frac{1}{2}\log_7 9$

- 18

124. **Найдите x:** $\log_3 x = 0$

- 1

125. **Найдите x:** $\log_7 x = 1$

- 7

126. **Решите уравнение** $log_{0,7}\, x^2 = 3log_{0,7}1$

- -1;1
- 0
- 0,7
- 1

127. **Укажите промежуток, которому принадлежит корень уравнения:** $4log_3(x-5) = log_3 16$

- [-3;3)
- [3;6)
- [6;8)
- [8;12)

128. **Решите уравнение** $\log_5 x+\log_5 3=\log_5 12$

- 4

129. **Решите уравнение** $\log_7 x+\log_7 6=\log_7 18$

- 3

130. **Решите неравенство** $\log_2 x \geq 1$

- 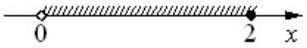
- 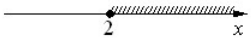
- 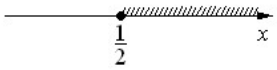
- 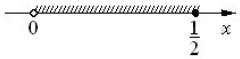

131. **Решите неравенство** $\log_2 x \leq -1$

- 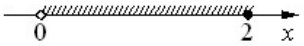
- 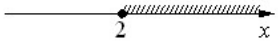
- 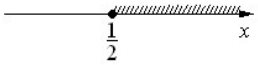
- 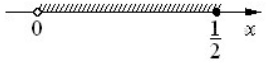

132. **Решите неравенство** $\log_2 x \geq -1$

- 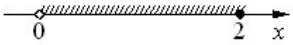
- 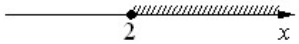
- 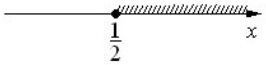
- 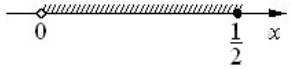

133. **Решите неравенство** $\log_2 x \leq 1$

- 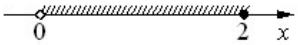
- 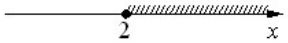
- 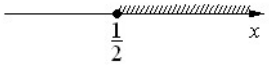

○ 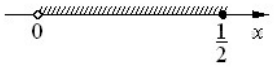

134. **Решите неравенство** $\log_2 x > 0$

○ 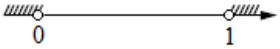

○ 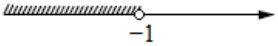

● 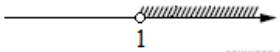

○ 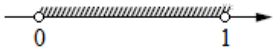

135. **Решите неравенство** $\log_3 x > 1$

○ 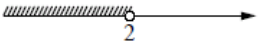

● 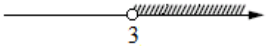

○ 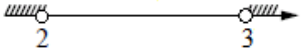

○ 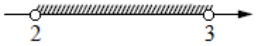

136. **Решите неравенство** $\log_3 x > 1$

○ $(-\infty;\ 2) \cup (3;\ +\infty)$

● $(3;\ +\infty)$

○ $(-\infty;\ 2)$

○ $(2;\ 3)$

137. **Решите неравенство** $\log_3 x > 1$

○ $x < 2$ или $x > 3$

○ $2 < x < 3$

○ $x < 2$

● $x > 3$

138. **Решите неравенство** $\log_2 x > 1$

○ $0 < x < \frac{1}{2}$

● $x > 2$

○ $x > \dfrac{1}{2}$

○ $0 < x < 2$

139. **Решите неравенство** $\log_2 x > -1$

○ $0 < x < \frac{1}{2}$

- ○ $x > 2$
- ● $x > \frac{1}{2}$
- ○ $0 < x < 2$

140. **Решите неравенство** $\log_2 x < 1$

- ○ $0 < x < \frac{1}{2}$
- ○ $x > 2$
- ○ $x > \frac{1}{2}$
- ● $0 < x < 2$

141. **Решите неравенство** $\log_2 x < -1$

- ● $0 < x < \frac{1}{2}$
- ○ $x > 2$
- ○ $x > \frac{1}{2}$
- ○ $0 < x < 2$

142. **Решите неравенство** $\log_3 x < -1$

- ○ $(3; +\infty)$
- ○ $(0; 3)$
- ○ $\left(\frac{1}{3}; +\infty\right)$
- ● $\left(0; \frac{1}{3}\right)$

143. **Решите неравенство** $\log_3 x > 1$

- ● $(3; +\infty)$
- ○ $(0; 3)$
- ○ $\left(\frac{1}{3}; +\infty\right)$
- ○ $\left(0; \frac{1}{3}\right)$

144. **Решите неравенство** $\log_3 x < 1$

- ○ $(3; +\infty)$
- ● $(0; 3)$
- ○ $\left(\frac{1}{3}; +\infty\right)$

○ $\left(0;\frac{1}{3}\right)$

145. **Решите неравенство** $\log_3 x > -1$

○ $(3;+\infty)$

○ $(0;3)$

● $\left(\frac{1}{3};+\infty\right)$

○ $\left(0;\frac{1}{3}\right)$

146. **Решите неравенство** $\log_{0,5} x \geq 1$

○ 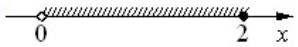

○ 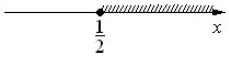

● 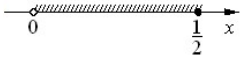

○ 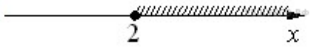

147. **Решите неравенство** $\log_{0,5} x \leq -1$

○ 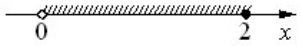

○ 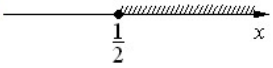

○ 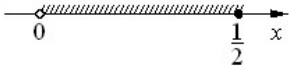

● 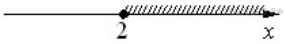

148. **Решите неравенство** $\log_{0,5} x \geq -1$

● 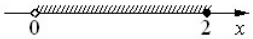

○ 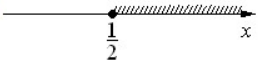

○ 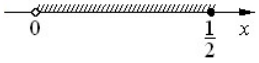

○ 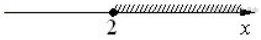

149. **Решите неравенство** $\log_{0,5} x \leq 1$

○ 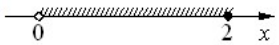

● 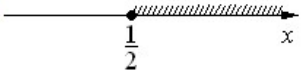

○ 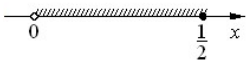

○ 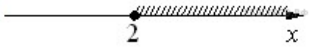

150. **Решите неравенство** $\log_2 x > 0$

○ $0 < x \leq 1$

○ $0 < x < 1$

○ $x \geq 1$

● $x > 1$

151. **Решите неравенство** $\log_2 x \leq 0$

● $0 < x \leq 1$

○ $0 < x < 1$

○ $x \geq 1$

○ $x > 1$

152. **Решите неравенство** $\log_{0,5} x \leq 0$

○ $0 < x \leq 1$

○ $0 < x < 1$

● $x \geq 1$

○ $x > 1$

153. **Решите неравенство** $\log_{0,5} x > 0$

○ $0 < x \leq 1$

● $0 < x < 1$

○ $x \geq 1$

○ $x > 1$

154. **Решите неравенство** $\log_5 x > 1$

○ $0 < x < \frac{1}{5}$

● $x > 5$

○ $x > \frac{1}{5}$

○ $0 < x < 5$

155. **Решите неравенство** $\log_5 x < -1$

● $0 < x < \frac{1}{5}$

○ $x > 5$

- $x > \frac{1}{5}$
- $0 < x < 5$

156. **Решите неравенство** $\log_5 x < 1$

- $0 < x < \frac{1}{5}$
- $x > 5$
- $x > \frac{1}{5}$
- $0 < x < 5$

157. **Найдите область определения функции:** $\log_{1,2}(2x+4)$

- x>-2
- x>2
- x≥5
- x≤5

158. **Найдите область определения функции:** $\log_{7,5}(3-6x)$

- x<1/2
- x>1/2
- x≥1/2
- x≤1/2

159. **Решите неравенство** $\log_{0,2} x > \log_{0,2} 0,2$

- (- ∞;0.2)
- (0,2;+∞)
- (0;0,2)
- (0;1)

160. **Решите неравенство** $\log_6 x > \log_6 x^2$

- (0;+∞)
- (1;+∞)
- (-∞;0)∪(1;+∞)
- (0;1)

161. **Укажите наименьшее целое решение неравенства** $\log_{0,4}(x^2-1) \geq \log_{0,4} 8$

- - 3

162. **Укажите количество натуральных чисел, которые являются решениями неравенства** $log_{13}\ x \leq log_{13}\ \frac{1}{x}$

- 1

163. **Укажите количество целых чисел, входящих в область определения функции** $y = log_9\ (\ log_{0,9}(2x - x^2)$

- 0

164. **Решите неравенство** $log_{0,3}\ x > log_{0,3}\ 0,3$

- (- ∞;0.3)
- (0,3;+∞)
- (0;1)
- (0;0,3)

165. **Решите неравенство** $log_9\ x^2 > log_9\ x$

- (0;+∞)
- (1;+∞)
- (-∞;0)∪(1;+∞)
- (0;1)

166. **Укажите наибольшее целое решение неравенства** $log_{0,1}\ (x^2 - 1) \geq log_{0,1}\ 8$

- 1

167. **Укажите количество целых чисел, входящих в область определения функции** $y = log_7\ (\ log_{0,7}(2x - x^2)$

- 0

168. **Решите неравенство:** $log_{\frac{4}{3}}(0,25x + 2) \leq -1$

- $(-\infty;\ -5]$
- $(-8;\ -5]$
- $[-5;\ +\infty)$
- $(-8; +\infty)$

169. **Найдите множество значений функции:** $y = log_{\frac{1}{5}}x^2$

- $(-\infty;\ +\infty)$
- $(-\infty;\ 5)$
- $(5;\ +\infty)$
- $(25;\ +\infty)$

170. **Найдите значение выражения** $\log_a(ab^6)$**, если** $\log_b a = \frac{2}{7}$.

- 22

171. **Найдите значение выражения** $\log_a(a^7b^6)$**, если** $\log_b a = \frac{6}{7}$.

- 14

172. **Найдите значение выражения** $\log_a(a^6b^3)$**, если** $\log_b a = \frac{3}{17}$.

- 23

173. **Найдите значение выражения** $\log_a(a^5b^3)$**, если** $\log_b a = \frac{3}{17}$.

- 22

174. **Найдите значение выражения** $\log_a(a^3b^2)$**, если** $\log_b a = \frac{1}{18}$.

- 39

175. **Найдите значение выражения** $\log_a(a^6b^5)$**, если** $\log_b a = \frac{5}{11}$.

- 17

176. **Найдите значение выражения** $\log_a(ab^2)$**, если** $\log_b a = \frac{1}{8}$.

- 17

177. **Найдите логарифм по основанию 4 числа 64**

- 3

178. **Найдите логарифм по основанию 5 числа 625**

- 4

179. **Найдите сумму** $\log_{12}2$ **и** $\log_{12}72$

- 2

180. **Чему равна разность** $\log_5 75$ **и** $\log_5 3$**?**

- 2

181. **Чему равно частное** $\log_3 8$ и $\log_3 2$?

- 3

182. **Чему равно частное** $\log_4 27$ и $\log_4 3$?

- 3

183. **Вычислите:** $5^{2-2log_5 25}$

- 0,04

184. **Упростите выражение:** $log_5 \frac{35}{3} + log_5 \frac{75}{7}$

- **3**

185. **Найдите значение выражения:** $log_a{}^2 b^7$, если $log_b a = 14$

- 49

186. **Найдите значение выражения** $\frac{log_2 240}{log_{3,75} 2} - \frac{log_2 15}{log_{60} 2} + log_2 64$

- -2

187. **Найдите сумму корней уравнения** $log_{0,2} x = log_5 2 + log_5 0,2$

- 2,5

188. **Найдите значение выражения** $\frac{log_3 135}{log_{15} 3} - \frac{log_3 405}{log_5 3} + log_9 27$

- 4,5

189. **Чему равна разность** $\log_3 75$ и $\log_3 25$?

- 1

190. **Чему равна разность** $\log_{0,4} 16$ и $2\log_{0,4} 10$?

- 2

191. **Найдите** $\log_2 \frac{m}{n}$, если $\log_2 m = 7$; $\log_2 n = 5$

- 2

192. **Найдите** $\log_2 \frac{m}{4n}$, если $\log_2 m = 3$; $\log_2 n = 7$

- -6

193. **Найдите** $\frac{1}{3} \log_5 (\sqrt{b})^4$, если $\log_5 b = -3$

- -2

194. **Найдите** $\frac{3}{14}\log_7 d^2$, если $\log_7 d=-7$

- -3

195. **Вычислите произведение** $\log_4 6$ и $\log_{\sqrt{6}} 16$

- 4

196. **Упростите выражение** $14^{\left(\frac{1}{3}\log_6 8-\log_6\frac{1}{3}\right)}$

- 14

197. **Найдите разность** $\log_3 135$ и $\log_3 5$

- 3

198. **Найдите разность** $\log_{0,3} 9$ и $2\log_{0,3} 10$

- 2

199. **Вычислите** $\log_2(m\cdot n)$, если $\log_2 m=9$; $\log_2 n=5$

- 14

200. **Вычислите** $\log_3\frac{m}{9n}$, если $\log_3 m=13$; $\log_3 n=7$

- 4

201. **Вычислите** $\frac{1}{5}\log_5(\sqrt{b})^6$, если $\log_5 b=-2$

- -1,2

202. **Вычислите** $\frac{3}{4}\log_9(m)^{-\frac{1}{3}}$, если $\log_9 m=-4$

- 1

203. **Вычислите** $25^{\frac{1}{2\log_{81}5}}$

- 81

204. **Вычислите** $\left(\frac{1}{4}\right)^{1+0,5\log_{\frac{1}{2}}14}$

- 3,5

205. **Найдите разность** $\log_2 192$ и $\log_2 3$

- 6

206. **Найдите разность** $\log_{0,4} 64$ и $3\log_{0,4} 10$

- 3

207. **Найдите** $\log_2 \frac{m}{n}$, если $\log_2 m = 7$; $\log_2 n = 4$;

- 3

208. **Найдите** $\log_2 \frac{m}{8n}$, если $\log_2 m = 3$; $\log_2 n = 7$

- -7

209. **Вычислите** $7\log_4 \sqrt[7]{b}$, если $\log_4 b = 5$

- 5

210. **Вычислите** $\frac{3}{5}\log_4 \left(\frac{1}{m}\right)^{0,2}$, если $\log_4 m = -\frac{1}{3}$

- -1

211. **Найдите произведение** $\log_{\frac{1}{2}} 10$ и $\lg 16$

- 4

212. **Упростите выражение** $25^{1-0,5\log_5 11}$

- 2,5
- $2\frac{3}{11}$
- $2\frac{5}{11}$
- -2

213. **Найдите разность** $\log_{0,3} 27$ и $3\log_{0,3} 10$

- 3

214. **Найдите** $\log_2(m \cdot n)$, если $\log_2 m = 15$; $\log_2 n = 6$

- 21

215. **Найдите** $\log_3 \frac{m}{27n}$, если $\log_3 m = 5$; $\log_3 n = 7$

- -5

216. **Найдите** $\frac{2}{27}\log_6 \left(\frac{1}{n}\right)^9$, если $\log_6 n = -3$

- 2

217. **Найдите** $0{,}04\log_{11}(t^5)$, если $\log_{11} t = -5$

- -1

218. **Упростите выражение:** $(7^2)^{\frac{1}{2}\log_7 9 - \log_7 6}$

- 49
- -1
- $\frac{1}{49}$
- $\frac{1}{4}$

219. **Упростите выражение** $49^{1-0{,}5\log_7 14}$

- 3,5

220. **Упростите выражение** $2^{\log_2 3} + \log_7 2 - \log_7 14$

- 7

221. **Уравнение, содержащее переменную под знаком логарифма, называется _____ уравнением.**

- логарифмическим

222. **Что из этого верно?**

- $3 < \log_3 25 < 4$
- $1 < \log_3 25 < 2$
- $2 < \log_3 25 < 3$
- $4 < \log_3 25 < 5$

223.

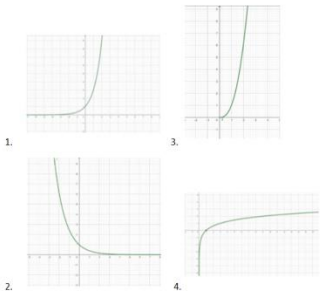

Выберите рисунок, на котором изображен график функции $y = \log_3 x$.

- 1
- 2

- ○ 3
- ● 4

224.

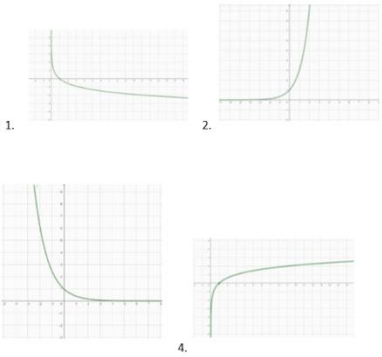

Выберите рисунок, на котором изображен график функции $y = \log_{0.4} x$.

- ● 1
- ○ 2
- ○ 3
- ○ 4

225. **Выберите все свойства функции** $y = \log_{2,5} x$.

1. Функция не имеет точек экстремума
2. Функция возрастает на промежутке $(-\infty; +\infty)$
3. Функция определена на всей числовой оси
4. Множество значений функции $(0; +\infty)$
5. Функция возрастает на промежутке $(0; +\infty)$
6. Функция имеет точки экстремума
7. Множество значений функции $(-\infty; +\infty)$
8. Функция убывает на промежутке $(-\infty; +\infty)$

- ● **33.333%** 1
- ○ **-33.333%** 2
- ○ **-33.333%** 3
- ○ **-33.333%** 4
- ● **33.333%** 5
- ○ **-33.333%** 6
- ● **33.333%** 7
- ○ **-33.333%** 8

226 **Выберите все свойства функции** $y = \log_{0,62} x$.

1. Функция убывает на промежутке $(0; +\infty)$
2. Функция не имеет точек экстремума
3. Множество значений функции $(-\infty; +\infty)$
4. Множество значений функции $(0; +\infty)$
5. Функция определена на всей числовой оси
6. Функция возрастает на промежутке $(0; +\infty)$
7. Функция убывает на промежутке $(-\infty; +\infty)$
8. Функция имеет точки экстремума

- ● **33.333%** 1
- ● **33.333%** 2
- ● **33.333%** 3
- ○ **-33.333%** 4
- ○ **-33.333%** 5
- ○ **-33.333%** 6
- ○ **-33.333%** 7
- ○ **-33.333%** 8

227. **Сравните числа** $log_{0.24}5$ и $log_{0.24}6$

- ● $log_{0.24}5 > log_{0.24}6$
- ○ $log_{0.24}5 < log_{0.24}6$
- ○ $log_{0.24}5 = log_{0.24}6$

228. **Сравните числа** $log_{3.4}7.1$ и $log_{3.4}5.6$

- ● $log_{3.4}7.1 > log_{3.4}5.6$
- ○ $log_{3.4}7.1 < log_{3.4}5.6$
- ○ $log_{3.4}7.1 = log_{3.4}5.6$

229. **Сравните числа** $log_{1.4}0.1$ и $log_{1.4}0.6$

- ○ $log_{1.4}0.1 > log_{1.4}0.6$
- ● $log_{1.4}0.1 < log_{1.4}0.6$
- ○ $log_{1.4}0.1 = log_{1.4}0.6$

230. **Сравните числа** $log_{0.6}0.4$ и $log_{0.6}0.2$

- ○ $log_{0.6}0.4 > log_{0.6}0.2$
- ● $log_{0.6}0.4 < log_{0.6}0.2$
- ○ $log_{0.6}0.4 = log_{0.6}0.2$

231. **Сравните с нулем** $log_{1.5}0.26$

- ○ $log_{1.5}0.26 = 0$
- ○ $log_{1.5}0.26 > 0$
- ● $log_{1.5}0.26 < 0$

232. **Сравните с нулем** $log_{1.5}9.1$

- ○ $log_{1.5}9.1 < 0$
- ● $log_{1.5}9.1 > 0$
- ○ $log_{1.5}9.1 = 0$

233. **Сравните с нулем** $log_{0.5}4.2$

- ○ $log_{0.5}4.2 = 0$
- ● $log_{0.5}4.2 < 0$
- ○ $log_{0.5}4.2 > 0$

234. **Сравните с нулем** $log_{0.5}0.31$

- ● $log_{0.5}0.31 > 0$
- ○ $log_{0.5}0.31 < 0$
- ○ $log_{0.5}0.31 = 0$

235. **Каково значение** $\log_{10} 36$**, если** $\log_{10} 2 = 0,3$, $\log_{10} 3 = 0,48$

- ○ 0,78
- ● 1,56
- ○ 1,78
- ○ 0,56

236. **Пусть** $(x_0; y_0)$ **- решение системы** $\begin{cases} \log_3 x + \log_9 y = 3 \\ \log_{\frac{1}{3}} x + \log_3 y = 3 \end{cases}$. **Найти отношение** $\frac{y_0}{x_0}$.

- 27

237. **Найдите наименьшее целое решение неравенства** $\log_x 2 < 5$;

- 2

238. **Найдите наименьшее целое решение неравенства** $\log_6 (\frac{x}{5} - \frac{2}{15}) > 0$

- 6

239. **Найдите наименьшее целое решение неравенства** $\log_{0,5} (3x - 2) < -4$;

- 7

240. **Найдите наименьшее целое решение неравенства** $\log_{\frac{1}{7}} (3x - 4) \leq \log_{\frac{1}{7}} (x + 2)$

- 3

241. **Установите соответствие между неравенствами и их решениями**

1.	$\log_{\frac{1}{5}} x > -1$	А.	(0; 0,2)
2.	$\log_{\frac{1}{5}} x > 1$	Б.	(0; 5)
3.	$\log_{\frac{1}{5}} x < -1$	В.	(5; +∞)
4.	$\log_{\frac{1}{5}} x < 1$	Г.	(0,2; +∞)

1 Б

2 А

3 В

4 Г

242. **Найдите наименьшее целое x, при котором выполняется неравенство** $\log_{\frac{1}{4}} x > \log_{\frac{1}{4}} 4x$.

- 1

243. **Найдите наименьшее целое x, при котором выполняется неравенство** $\log_3 (16 - 12x) \leq \log_3 4x$.

- 1

244 **Найдите наименьшее целое x, при котором выполняется неравенство** $\log_3(x-1) \geq 1 + \log_3 2$.

- 7

245. **Каждой функции поставьте в соответствие ее область определения**

1.	$y = \log_{\frac{1}{5}}(7-x)$	А.	$(-7; +\infty)$
2.	$y = \log_9 x^2$	Б.	$(-\infty; 0) \cup (0; +\infty)$
3.	$y = \log_5 x^3$	В.	$(0; +\infty)$
4.	$y = \log_3(x+7)$	Г.	$(-\infty; 7)$

1

Г

2

Б

3

В

4

А

4.2.3.5 Основы тригонометрии. Тригонометрические функции

Тест:

1. **Найдите** $\operatorname{tg}\alpha$**, если** $\cos\alpha = \frac{1}{\sqrt{10}}$ **и** $\alpha \in (1,5\pi; 2\pi)$.

- -3

2. **Найдите** $\operatorname{tg}\alpha$**, если** $\cos\alpha = \frac{10}{\sqrt{116}}$ **и** $\alpha \in (0; 0,5\pi)$.

- 0,4

3. **Найдите** $\operatorname{tg}\alpha$**, если** $\cos\alpha = \frac{1}{\sqrt{17}}$ **и** $270^\circ < \alpha < 360^\circ$.

- -4

4. **Найдите** $\operatorname{tg}\alpha$**, если** $\cos\alpha = \frac{1}{\sqrt{10}}$ **и** $\alpha \in (\frac{3\pi}{2}; 2\pi)$.

- -3

5. **Найдите** $\operatorname{tg}\alpha$**, если** $\cos\alpha = \frac{2}{\sqrt{5}}$ **и** $\alpha \in (1,5\pi; 2\pi)$.

- -0,5
- -0.5

6. **Найдите** $\operatorname{tg}\alpha$**, если** $\cos\alpha = \frac{2}{\sqrt{13}}$ **и** $\alpha \in (1,5\pi; 2\pi)$.

- -1,5
- -1.5

7. **Найдите** $\operatorname{tg}\alpha$**, если** $\cos\alpha = -\frac{5}{\sqrt{34}}$ **и** $\alpha \in (0,5\pi;\pi)$.

- -0,6
- -0.6

8. **Найдите** $\operatorname{tg}\alpha$**, если** $\cos\alpha = \frac{2}{\sqrt{29}}$ **и** $\alpha \in (1,5\pi;2\pi)$.

- -0,4
- -0.4

9. **Найдите** $\operatorname{tg}\alpha$**, если** $\cos\alpha = -\frac{1}{\sqrt{2}}$ **и** $\alpha \in (0,5\pi;\pi)$.

- -2.5
- -2,5

10. **Найдите** $\operatorname{tg}\alpha$**, если** $\cos\alpha = \frac{5}{\sqrt{34}}$ **и** $\alpha \in (0;0,5\pi)$.

- 0,6
- 0.6

11. **Найдите** $\operatorname{tg}\alpha$**, если** $\cos\alpha = \frac{10}{\sqrt{104}}$ **и** $\alpha \in (1,5\pi;2\pi)$.

- -0,2
- -0.2

12. **Найдите** $\operatorname{tg}\alpha$**, если** $\cos\alpha = \frac{10}{\sqrt{109}}$ **и** $\alpha \in (0;0,5\pi)$.

- 0,3
- 0.3

13. **Найдите** $\operatorname{tg}\alpha$**, если** $\cos\alpha = \frac{10}{\sqrt{109}}$ **и** $\alpha \in (1,5\pi;2\pi)$.

- -0,3
- 0.3

14. **Найдите** $\operatorname{tg}\alpha$**, если** $\cos\alpha = \frac{2}{\sqrt{29}}$ **и** $\alpha \in (0;0,5\pi)$.

- 2,5
- 2.5

15. **Найдите** $\operatorname{tg}\alpha$**, если** $\cos\alpha = -\frac{5}{\sqrt{34}}$ **и** $\alpha \in (\pi; 1,5\pi)$.

- 0,6
- 0.6

16. **Найдите** $\operatorname{tg}\alpha$**, если** $\cos\alpha = -\frac{10}{\sqrt{104}}$ **и** $\alpha \in (\pi; 1,5\pi)$.

- 0,2
- 0.2

17. **Найдите** $\operatorname{tg}\alpha$**, если** $\cos\alpha = -\frac{10}{\sqrt{116}}$ **и** $\alpha \in (0,5\pi; \pi)$.

- -0,4
- -0.4

18. **Найдите** $\operatorname{tg}\alpha$**, если** $\cos\alpha = -\frac{2}{\sqrt{29}}$ **и** $\alpha \in (\pi; 1,5\pi)$.

- -0,4
- -0.4

19. **Найдите** $\operatorname{tg}\alpha$**, если** $\cos\alpha = -\frac{1}{\sqrt{26}}$ **и** $\alpha \in (\pi; 1,5\pi)$.

- 5

20. **Найдите** $\operatorname{tg}\alpha$**, если** $\cos\alpha = -\frac{1}{\sqrt{5}}$ **и** $\alpha \in (0,5\pi; \pi)$.

- 1

21. **Найдите** $\operatorname{tg}\alpha$**, если** $\cos\alpha = -\frac{10}{\sqrt{101}}$ **и** $\alpha \in (0,5\pi; \pi)$.

- -0,1
- -0.1

22. **Найдите** $\operatorname{tg}\alpha$**, если** $\sin\alpha = -\frac{1}{\sqrt{5}}$ **и** $\alpha \in (1,5\pi; 2\pi)$.

- -0,5
- -0.5

23. **Найдите** $\operatorname{tg}\alpha$**, если** $\sin\alpha = \frac{9}{\sqrt{181}}$ **и** $\alpha \in (0; 0,5\pi)$.

- 0,9
- 0.9

24. **Найдите** $\operatorname{tg}\alpha$, **если** $\sin\alpha = \frac{1}{\sqrt{26}}$ **и** $90^\circ < \alpha < 180^\circ$.

- -0,2
- -0.2

25. **Найдите** $\operatorname{tg}\alpha$, **если** $\sin\alpha = \frac{1}{\sqrt{17}}$ **и** $\alpha \in (0,5\pi;\pi)$.

- -0,25
- -0.25

26. **Найдите** $\operatorname{tg}\alpha$, **если** $\sin\alpha = \frac{6}{\sqrt{61}}$ **и** $\alpha \in (0;0,5\pi)$.

- 1,2
- 1.2

27. **Найдите** $\operatorname{tg}\alpha$, **если** $\sin\alpha = -\frac{2}{\sqrt{5}}$ **и** $\alpha \in (1,5\pi;2\pi)$.

- -2

28. **Найдите** $\operatorname{tg}\alpha$, **если** $\sin\alpha = -\frac{3}{\sqrt{109}}$ **и** $\alpha \in (1,5\pi;2\pi)$.

- -0,3
- -0.3

29. **Найдите** $\operatorname{tg}\alpha$, **если** $\sin\alpha = \frac{8}{\sqrt{89}}$ **и** $\alpha \in (0;0,5\pi)$.

- 1,6
- 1.6

30. **Найдите** $\operatorname{tg}\alpha$, **если** $\sin\alpha = \frac{7}{\sqrt{149}}$ **и** $\alpha \in (0;0,5\pi)$.

- 1

31. **Найдите** $\operatorname{tg}\alpha$, **если** $\sin\alpha = -\frac{5}{\sqrt{41}}$ **и** $\alpha \in (1,5\pi;2\pi)$.

- -1,25
- -1.25

32. **Найдите** $\operatorname{tg}\alpha$, **если** $\sin\alpha = \frac{5}{\sqrt{26}}$ **и** $\alpha \in (0,5\pi;\pi)$.

- -5

33. **Найдите** $\operatorname{tg}\alpha$, **если** $\sin\alpha = -\frac{1}{\sqrt{17}}$ **и** $\alpha \in (\pi;1,5\pi)$.

- 0,25
- 0.25

34. **Найдите** $\operatorname{tg}\alpha$**, если** $\sin\alpha = -\frac{3}{\sqrt{13}}$ **и** $\alpha \in (1,5\pi; 2\pi)$.

- -1,5
- -1.5

35. **Найдите** $\operatorname{tg}\alpha$**, если** $\sin\alpha = -\frac{8}{\sqrt{89}}$ **и** $\alpha \in (1,5\pi; 2\pi)$.

- -1,6
- -1.6

36. **Найдите** $\operatorname{tg}\alpha$**, если** $\sin\alpha = \frac{7}{\sqrt{149}}$ **и** $\alpha \in (0,5\pi; \pi)$.

- 5

37. **Найдите** $\operatorname{tg}\alpha$**, если** $\sin\alpha = -\frac{5}{\sqrt{26}}$ **и** $\alpha \in (1,5\pi; 2\pi)$.

- -5

38. **Найдите** $\operatorname{tg}\alpha$**, если** $\sin\alpha = \frac{1}{\sqrt{5}}$ **и** $\alpha \in (0,5\pi; \pi)$.

- 1

39. **Найдите** $\operatorname{tg}\alpha$**, если** $\sin\alpha = \frac{4}{\sqrt{41}}$ **и** $\alpha \in (0,5\pi; \pi)$.

- 1

40. **Найдите** $\cos\alpha$**, если** $\sin\alpha = -\frac{24}{25}$ **и** $\alpha \in \left(\frac{3\pi}{2}; 2\pi\right)$.

- 0,28
- 0.28

41. **Найдите** $\cos\alpha$, **если** $\sin\alpha = \frac{2\sqrt{6}}{5}$ **и** $\alpha \in \left(\frac{\pi}{2};\ \pi\right)$.

- -0,2
- -0.2

42. **Найдите** $\cos\alpha$, **если** $\sin\alpha = \frac{\sqrt{7}}{4}$ **и** $\alpha \in \left(\frac{\pi}{2};\ \pi\right)$.

- -0,75
- -0.75

43. **Найдите** $\cos\alpha$, **если** $\sin\alpha = 0,8$ **и** $90^\circ < \alpha < 180^\circ$.

- -0,6
- -0.6

44. **Найдите** $\cos\alpha$, **если** $\sin\alpha = \frac{2\sqrt{6}}{5}$ **и** $0^\circ < \alpha < 90^\circ$.

- 0,2
- 0.2

45. **Найдите** $\cos\alpha$, **если** $\sin\alpha = \frac{\sqrt{19}}{10}$ **и** $0^\circ < \alpha < 90^\circ$.

- 0,9
- 0.9

46. **Найдите** $3\cos\alpha$, **если** $\sin\alpha = -\frac{2\sqrt{2}}{3}$ **и** $\alpha \in (\frac{3\pi}{2}; 2\pi)$.

- 1

47. **Найдите** $\cos\alpha$, **если** $\sin\alpha = -\frac{3\sqrt{11}}{10}$ **и** $\alpha \in (1,5\pi; 2\pi)$.

- 0,1
- 0.1

48. **Найдите** $\cos\alpha$, **если** $\sin\alpha = \frac{\sqrt{91}}{10}$ **и** $\alpha \in (0; 0,5\pi)$.

- 0,3
- 0.3

49. **Найдите** $\cos\alpha$, **если** $\sin\alpha = -\frac{\sqrt{51}}{10}$ **и** $\alpha \in (1,5\pi; 2\pi)$.

- 2,1
- 2.1

50. **Найдите** $\cos\alpha$, **если** $\sin\alpha = -\frac{2\sqrt{6}}{5}$ **и** $\alpha \in (\pi; 1,5\pi)$.

- -0,2
- -0.2

51. **Найдите** $\cos\alpha$, **если** $\sin\alpha = -\frac{\sqrt{3}}{2}$ **и** $\alpha \in (1,5\pi; 2\pi)$.

- 0,5
- 0.5

52. **Найдите** $\cos\alpha$**, если** $\sin\alpha = \frac{\sqrt{19}}{10}$ **и** $\alpha \in (0;0,5\pi)$.

- 0.9
- 0,9

53. **Найдите** $\cos\alpha$**, если** $\sin\alpha = -\frac{\sqrt{15}}{4}$ **и** $\alpha \in (\pi;1,5\pi)$.

- -0,25
- -0.25

54. **Найдите** $\cos\alpha$**, если** $\sin\alpha = -\frac{\sqrt{19}}{10}$ **и** $\alpha \in (1,5\pi;2\pi)$.

- 0,9
- 0.9

55. **Найдите** $\cos\alpha$**, если** $\sin\alpha = -\frac{\sqrt{7}}{4}$ **и** $\alpha \in (\pi;1,5\pi)$.

- -0,75
- -0.75

56. **Найдите** $\cos\alpha$**, если** $\sin\alpha = \frac{\sqrt{3}}{2}$ **и** $\alpha \in (0,5\pi;\pi)$.

- -0,5
- -0.5

57. **Найдите** $\cos\alpha$**, если** $\sin\alpha = \frac{\sqrt{51}}{10}$ **и** $\alpha \in (0,5\pi;\pi)$.

- -0,7
- -0.7

58. **Найдите** $\cos\alpha$**, если** $\sin\alpha = \frac{\sqrt{19}}{10}$ **и** $\alpha \in (0,5\pi;\pi)$.

- -0,9
- -0.9

59. **Найдите** $\cos\alpha$**, если** $\sin\alpha = \frac{\sqrt{15}}{4}$ **и** $\alpha \in (0,5\pi;\pi)$.

- -0.25
- -0,25

60. **Найдите** $\sin\alpha$**, если** $\cos\alpha = \frac{\sqrt{51}}{10}$ **и** $\alpha \in (0;0,5\pi)$.

- 0,7
- 0.7

61. **Найдите** $\sin x$**, если** $\cos x = -\frac{2\sqrt{6}}{5}$ **и** $90^\circ < x < 180^\circ$**.**

- 0,2
- 0.2

62. **Найдите** $\sin x$, **если** $\cos x = -0,8$ **и** $90^\circ < x < 180^\circ$.

- 0,6
- 0.6

63. **Найдите** $\cos x$, **если** $\sin x = -0,6$ **и** $270^\circ < x < 360^\circ$.

- 0,8
- 0.8

64. **Найдите** $\sin x$, **если** $\cos x = -0,6$ **и** $180^\circ < x < 270^\circ$.

- -0,8
- -0.8

65. **Найдите** $\sin\alpha$**, если** $\cos\alpha = -\frac{7}{25}$ **и** $\alpha \in \left(\pi; \frac{3\pi}{2}\right)$**.**

- -0,96
- -0.96

66. **Найдите значение выражения** $\sin\alpha$, **если** $\cos\alpha = -\frac{\sqrt{15}}{4}$ **и** $90^\circ < \alpha < 180^\circ$.

- 0,25
- 0.25

67. **Найдите** $\sin\alpha$, **если** $\cos\alpha = -\frac{\sqrt{15}}{4}$ **и** $180^\circ < \alpha < 270^\circ$.

- -0,25
- -0.5

68. **Найдите** $\sin\alpha$, **если** $\cos\alpha = \frac{\sqrt{7}}{4}$ **и** $0^\circ < \alpha < 90^\circ$.

- 0,75
- 0.75

69. **Найдите** $\sin\alpha$**, если** $\cos\alpha = \frac{\sqrt{91}}{10}$ **и** $\alpha \in (0;0,5\pi)$.

- 0,3
- 0.3

70. **Найдите** $\sin\alpha$**, если** $\cos\alpha = -\frac{\sqrt{91}}{10}$ **и** $\alpha \in (0,5\pi;\pi)$.

- 0,3
- 0.3

71. **Найдите** $\sin\alpha$**, если** $\cos\alpha = -\frac{\sqrt{51}}{10}$ **и** $\alpha \in (\pi;1,5\pi)$.

- -0,7
- -0.7

72. **Найдите** $\sin\alpha$**, если** $\cos\alpha = \frac{\sqrt{7}}{4}$ **и** $\alpha \in (0;0,5\pi)$.

- 0,75
- 0.75

73. **Найдите** $\sin\alpha$**, если** $\cos\alpha = -\frac{\sqrt{3}}{2}$ **и** $\alpha \in (\pi;1,5\pi)$.

- -0,5
- -0.5

74. **Найдите** $\sin\alpha$**, если** $\cos\alpha = -\frac{\sqrt{15}}{4}$ **и** $\alpha \in (\pi;1,5\pi)$.

- -0,25
- -0.25

75. **Найдите** $\sin\alpha$**, если** $\cos\alpha = -\frac{\sqrt{21}}{5}$ **и** $\alpha \in (\pi;1,5\pi)$.

- -0,4
- -0.4

76. **Найдите** $\sin\alpha$**, если** $\cos\alpha = \frac{3\sqrt{11}}{10}$ **и** $\alpha \in (1,5\pi;2\pi)$.

- -0,1
- -0.1

77. **Найдите** $\sin\alpha$**, если** $\cos\alpha = -\frac{\sqrt{51}}{10}$ **и** $\alpha \in (0,5\pi;\pi)$.

- 0,7
- 0.7

78. **Найдите** $\sin\alpha$**, если** $\cos\alpha = -\frac{\sqrt{7}}{4}$ **и** $\alpha \in (0,5\pi;\pi)$.

- 0,75
- 0.75

79. **Найдите** $\sin\alpha$**, если** $\cos\alpha = \frac{\sqrt{3}}{2}$ **и** $\alpha \in (0;0,5\pi)$.

- 0,5
- 0.5

80. **Найдите** $\sin\alpha$**, если** $\cos\alpha = -\frac{2\sqrt{6}}{5}$ **и** $\alpha \in (0,5\pi;\pi)$.

- 0,2
- 0.2

81. **Найдите** $\sin\alpha$**, если** $\cos\alpha = \frac{\sqrt{21}}{5}$ **и** $\alpha \in (0;0,5\pi)$.

- 0,4
- 0.4

82. **Найдите** $\sin\alpha$**, если** $\cos\alpha = \frac{\sqrt{15}}{4}$ **и** $\alpha \in (0;0,5\pi)$.

- 0,25
- 0.25

83. **Найдите** $24\cos 2\alpha$**, если** $\sin\alpha = -0,2$.

- 22,08
- 22.08

84. **Найдите** $-20\cos 2\alpha$**, если** $\sin\alpha = -0,8$.

- 5,6
- 5.6

85. **Найдите** $7\cos 2\alpha$**, если** $\sin\alpha = -0,2$.

- 6,44
- 6.44

86. **Найдите** $-2\cos 2\alpha$**, если** $\sin\alpha = 1$.

- 2

87. **Найдите** $-16\cos 2\alpha$**, если** $\sin\alpha = -0,4.$

- -10,88
- -10.88

88. **Найдите** $14\cos 2\alpha$**, если** $\sin\alpha = 0,5.$

- 7

89. **Найдите** $22\cos 2\alpha$**, если** $\sin\alpha = -0,8.$

- -6,16
- -6.16

90. **Найдите** $-5\cos 2\alpha$**, если** $\sin\alpha = 0,7.$

- -0,1
- -0.1

91. **Найдите** $-14\cos 2\alpha$**, если** $\sin\alpha = -0,2.$

- -12,88
- -12.88

92. **Найдите** $-12\cos 2\alpha$**, если** $\sin\alpha = 0.$

- -12

93. **Найдите** $-19\cos 2\alpha$**, если** $\sin\alpha = -0,7.$

- -0,38
- -0.38

94. **Найдите** $-9\cos 2\alpha$**, если** $\sin\alpha = 0,3.$

- -7,38
- -7.38

95. **Найдите** $-8\cos 2\alpha$**, если** $\sin\alpha = 0,4.$

- -5,44
- -5.44

96. **Найдите** $-18\cos 2\alpha$**, если** $\sin\alpha = -0,6.$

- -5,04
- -5.04

97. **Найдите** $15\cos 2\alpha$**, если** $\sin\alpha = 0,6.$

- 4,2
- 4.2

98. **Найдите** $16\cos 2\alpha$**, если** $\sin\alpha = 0,7.$

- 0,32
- 0.32

99. **Найдите** $11\cos 2\alpha$**, если** $\sin\alpha = 0,2.$

- 10,12
- 10.12

100. **Найдите** $-15\cos 2\alpha$**, если** $\sin\alpha = -0,3.$

- -12,3
- 12.3

101. **Найдите** $10\cos 2\alpha$**, если** $\sin\alpha = 0,1.$

- 9,8
- 9.8

102. **Найдите** $-6\cos 2\alpha$**, если** $\sin\alpha = 0,6.$

- -1,68
- -1.68

103. **Найдите** $-22\cos 2\alpha$**, если** $\sin\alpha = -1.$

- 22

104. **Найдите** $21\cos 2\alpha$**, если** $\sin\alpha = -0,9.$

- -13,02
- -13.02

105. **Найдите** $30\cos 2\alpha$**, если** $\cos\alpha = \frac{1}{5}.$

- -27,6
- -27.6

106. **Найдите** $25\cos 2\alpha$**, если** $\cos\alpha = \frac{1}{5}.$

- -23

107. **Найдите** $3\cos 2\alpha$**, если** $\cos\alpha = \frac{1}{2}$.

- -1,5
- -1.5

108. **Найдите** $55\cos 2\alpha$**, если** $\cos\alpha = \frac{3}{5}$.

- -15,4
- -15.4

109. **Найдите** $49\cos 2\alpha$**, если** $\cos\alpha = \frac{1}{7}$.

- -47

110. **Найдите** $12\cos 2\alpha$**, если** $\cos\alpha = \frac{1}{4}$.

- -10,5
- -10.5

111. **Найдите** $65\cos 2\alpha$**, если** $\cos\alpha = \frac{4}{5}$.

- 18,2
- 18.2

112. **Найдите** $27\cos 2\alpha$**, если** $\cos\alpha = \frac{1}{3}$.

- -21

113. **Найдите** $40\cos 2\alpha$**, если** $\cos\alpha = \frac{2}{5}$.

- -27,2
- -27.2

114. **Найдите** $18\cos 2\alpha$**, если** $\cos\alpha = \frac{1}{6}$.

- -17

115. **Найдите** $98\cos 2\alpha$**, если** $\cos\alpha = \frac{5}{7}$.

- 2

116. **Найдите** $8\cos 2\alpha$**, если** $\cos\alpha = \frac{1}{4}$.

- -7

117. **Найдите** $9\cos 2\alpha$**, если** $\cos\alpha = \frac{5}{6}$.

- 3,5
- 3.5

118. **Найдите** $147\cos 2\alpha$**, если** $\cos\alpha = \frac{5}{7}$.

- 3

119. **Найдите** $6\cos 2\alpha$**, если** $\cos\alpha = \frac{1}{2}$.

- -3

120. **Найдите** $49\cos 2\alpha$**, если** $\cos\alpha = \frac{6}{7}$.

- 23

121. **Найдите** $60\cos 2\alpha$**, если** $\cos\alpha = \frac{4}{5}$.

- 16,8
- 16.8

122. **Найдите** $70\cos 2\alpha$**, если** $\cos\alpha = \frac{4}{5}$.

- 19,6
- 19.6

123. **Найдите** $98\cos 2\alpha$**, если** $\cos\alpha = \frac{6}{7}$.

- 46

124. **Найдите значение выражения** $5 - 6\cos^2\alpha$**, если** $\sin\alpha = -\frac{3}{8}$

- $-\frac{5}{32}$

- $\frac{133}{32}$
- $\frac{5}{4}$
- $\frac{35}{4}$

125. **Найдите значение выражения** $10\cos^2\alpha - \sin^2\alpha$, **если** $\cos^2\alpha = \frac{3}{5}$.

- $\frac{29}{5}$
- $\frac{28}{5}$
- $\frac{32}{5}$
- $\frac{18}{5}$

126. **Найдите значение выражения** $8 - 14\cos^2\alpha$, **если** $\sin\alpha = -\frac{1}{7}$.

- $\frac{152}{7}$
- $-\frac{40}{7}$
- -4
- $\frac{54}{7}$

127. **Найдите значение выражения** $9\sin^2\alpha - 4$, **если** $\cos\alpha = -\frac{2}{9}$.

- $-\frac{40}{9}$
- $\frac{41}{9}$
- $-\frac{32}{9}$
- -11

128. **Найдите значение выражения** $\sin^2\alpha - 5\cos^2\alpha$, **если** $\sin^2\alpha = \frac{5}{6}$.

- $-\frac{5}{6}$
- 0
- -4
- $-\frac{31}{9}$

129. **Найдите значение выражения** $4\sin^2\alpha - 12\cos^2\alpha$, **если** $\sin^2\alpha = \frac{3}{8}$.

- -15
- -6
- -2
- $-\frac{33}{8}$

130. **Найдите значение выражения** $5\sin^2\alpha - 1$, **если** $\cos\alpha = \frac{1}{4}$.

- $\frac{11}{4}$
- $\frac{59}{16}$
- $\frac{1}{4}$
- $-\frac{11}{16}$

131. **Найдите значение выражения** $5 - 3\cos^2\alpha$, **если** $\sin\alpha = -\frac{1}{6}$.

- $\frac{3}{2}$
- $\frac{5}{2}$
- $\frac{23}{12}$
- $\frac{25}{12}$

132. **Найдите значение выражения** $5\sin^2\alpha - 3\cos^2\alpha$, **если** $\cos^2\alpha = \frac{1}{3}$.

- ○ $\frac{2}{3}$
- ● $\frac{7}{3}$
- ○ $\frac{37}{9}$
- ○ $-\frac{1}{3}$

133. **Найдите значение выражения** $2\cos^2\alpha - 4\sin^2\alpha$, **если** $\sin^2\alpha = \frac{3}{11}$.

- ○ $\frac{16}{11}$
- ○ $\frac{188}{121}$
- ○ $-\frac{26}{11}$
- ● $\frac{4}{11}$

134. **Найдите значение выражения** $5\cos^2\alpha - 1$, **если** $\sin\alpha = \frac{1}{4}$

- ○ $-\frac{11}{16}$
- ○ $\frac{1}{4}$
- ● $\frac{59}{16}$
- ○ $\frac{11}{4}$

135. **Найдите значение выражения** $2\cos^2\alpha - 4\sin^2\alpha$, **если** $\cos^2\alpha = \frac{2}{7}$.

- ● $-\frac{16}{7}$
- ○ $-\frac{172}{49}$
- ○ $\frac{2}{7}$

○ $\frac{24}{7}$

136. **Найдите значение выражения** $7-5\cos^2\alpha$, **если** $\sin\alpha=\frac{3}{5}$.

● $\frac{19}{5}$

○ $\frac{26}{5}$

○ 3

○ $\frac{159}{25}$

137. **Найдите значение выражения** $2\sin^2\alpha+4$, **если** $\cos\alpha=-\frac{1}{5}$.

○ $\frac{152}{25}$

● $\frac{148}{25}$

○ $\frac{32}{5}$

○ $\frac{28}{5}$

138. **Найдите значение выражения** $7\sin^2\alpha-\cos^2\alpha$, **если** $\sin^2\alpha=\frac{3}{4}$.

○ $\frac{5}{2}$

○ $\frac{11}{2}$

● 5

○ 1

139. **Найдите значение выражения** $4\sin^2\alpha-5\cos^2\alpha$, **если** $\sin^2\alpha=\frac{2}{3}$.

● $-\frac{17}{3}$

○ $\frac{13}{3}$

○ 1

○ -2

140. **Найдите значение выражения** $4-3\cos^2\alpha$, **если** $\sin\alpha=\frac{2}{5}$.

○ $\frac{14}{5}$

○ $\frac{88}{25}$

○ $\frac{11}{5}$

● $\frac{37}{25}$

141. **Найдите значение выражения** $3-2\cos^2\alpha$, **если** $\sin\alpha=-\frac{2}{3}$.

● $\frac{17}{9}$

○ $\frac{1}{9}$

○ $\frac{7}{3}$

○ $\frac{11}{3}$

142. **Вычислите** $\cos^2\alpha-3\sin^2\alpha$, **если** $\cos^2\alpha=\frac{1}{7}$.

● $-\frac{17}{7}$

○ $-\frac{23}{7}$

○ $-\frac{143}{49}$

○ $\frac{3}{7}$

143. **Найдите значение выражения** $6\cos^2\alpha-4\sin^2\alpha$, **если** $\sin^2\alpha=\frac{2}{7}$.

● $\frac{22}{7}$

○ $-\frac{8}{7}$

- ○ $\frac{24}{7}$
- ○ $\frac{248}{49}$

144. **Найдите sinα, если $cos = -\frac{7}{25}$ и $\pi < \alpha < \frac{3\pi}{2}$**

- ● $-\frac{24}{25}$
- ○ $\pm\frac{24}{25}$
- ○ $\frac{24}{25}$
- ○ $-\frac{18}{25}$

145. **Найдите tgα, если $sin\alpha = -\frac{5}{13}$ и $\frac{3\pi}{2} < \alpha < \frac{5\pi}{2}$**

- ○ $-\frac{12}{5}$
- ○ $\pm\frac{5}{12}$
- ● $-\frac{5}{12}$
- ○ $\frac{5}{12}$

146. **Известно, что $cos\alpha - sin\alpha = 1,2$. Найдите $(cos\alpha + sin\alpha)^2 - 5sin\alpha \cdot cos\alpha$.**

- ● 1,66
- ○ 16,6
- ○ 0,166

147. **Вычислите $sin(\alpha + \beta)$,** если $cos\alpha = \frac{12}{13}, sin\beta = -\frac{4}{5}$, $0^0 < \alpha < 90^0, 180^0 < \beta < 270^0$.

- ○ $-\frac{1}{5}$
- ● $-\frac{63}{65}$
- ○ $-\frac{11}{5}$
- ○ $-\frac{49}{65}$

148. **Известно, что $sin\alpha = \frac{4}{5}$. Найдите $cos2\alpha$**

- ○ 1
- ● 0,28
- ○ 2,28
- ○ 0,36

149. **Найдите значение выражения** $2-5cos\alpha$, **если известно, что** $sin\alpha=\frac{3}{5}$ **и** $0<\alpha<\frac{\pi}{2}$

- ● -2
- ○ 6
- ○ 2
- ○ 4
- ○ -4

150. **Найдите значение выражения** $5-3cos\alpha$, **если известно, что** $sin\alpha=\frac{\sqrt{5}}{3}$ **и** $\frac{\pi}{2}<\alpha<\pi$

- ● 7
- ○ -7
- ○ 5
- ○ 2
- ○ 3

151. **Вычислите** $\sqrt{8}sin(\pi+\alpha)\cdot cos(\pi+\alpha)$ **при** $\alpha=\frac{\pi}{8}$

- ● 2
- ○ -2
- ○ 0,5
- ○ -0,5
- ○ 4

152. **Найдите значение выражения** $5cos\alpha-3$, **если известно, что** $sin\alpha=\frac{4}{5}$ **и** $\frac{\pi}{2}<\alpha<\pi$

- ● -6
- ○ 6
- ○ 3
- ○ 0
- ○ 4
- ○ -4

153. **Вычислите** $\sqrt{3}cos\left(\frac{\pi}{2}-\alpha\right)\cdot cos(\pi-\alpha)$ **при** $\alpha=\frac{\pi}{6}$

- ● $-\frac{3}{4}$
- ○ $\frac{3}{4}$
- ○ $\frac{\sqrt{3}}{2}$

- $-\frac{\sqrt{3}}{4}$
- $\frac{1}{2}$

154. **Найдите значение выражения $3cos\alpha - 2$, если известно, что $sin\alpha = \frac{\sqrt{5}}{3}$ и $\frac{\pi}{2} < \alpha < \pi$**

- -4
- 4
- 3
- 0
- 0,5

155. **Решите уравнение $2cosx = \frac{\sqrt{8}}{2}$**

- $(-1)^n \frac{\pi}{4} + \pi n, n \in Z$
- $\pm\frac{\pi}{4} + \pi n, n \in Z$
- $\frac{\pi}{4} + 2\pi n, n \in Z$
- $\pm\frac{\pi}{4} + 2\pi n, n \in Z$

156. **Решите уравнение $sin\left(-\frac{x}{2}\right) + \frac{1}{2} = 0$**

- $\pm\frac{\pi}{6} + 2\pi n, n \in Z$
- $\pm\frac{\pi}{3} + 2\pi n, n \in Z$
- $\frac{\pi}{3} + 4\pi n, n \in Z$
- $(-1)^n \frac{\pi}{6} + \pi n, n \in Z$
- $(-1)^n \frac{\pi}{3} + 2\pi n, n \in Z$

157. **Решите уравнение $2cos\left(\frac{\pi}{2} - x\right) - \sqrt{2} = 0$**

- $(-1)^n \frac{\pi}{4} + 2\pi n, n \in Z$
- $\frac{\pi}{4} + 2\pi n, n \in Z$
- $\pm\frac{\pi}{4} + 2\pi n, n \in Z$
- $(-1)^n \frac{\pi}{4} + \pi n, n \in Z$

158. **Решите уравнение $cos\left(\frac{x}{2}\right) = \frac{1}{2}$**

- $\pm\frac{2\pi}{3} + 4\pi n, n \in Z$

- ○ $\pm\frac{\pi}{3}+2\pi n, n\in Z$
- ○ $\frac{10\pi}{3}+4\pi n, n\in Z$
- ○ $\pm\frac{\pi}{6}+2\pi n, n\in Z$
- ○ $(-1)^n\frac{\pi}{6}+\pi n, n\in Z$

159. **Решите уравнение $1+sin(\pi-x)=0$**

- ● $-\frac{\pi}{2}+2\pi n, n\in Z$
- ○ $\frac{\pi}{2}+2\pi n, n\in Z$
- ○ $\pm\frac{\pi}{2}+2\pi n, n\in Z$
- ○ $\frac{\pi}{2}+\pi n, n\in Z$

160. **Найдите решение уравнения $4cos\frac{\pi}{3}sin\left(\frac{\pi}{2}-x\right)=-\sqrt{3}$**

- ○ $\pm\frac{\pi}{6}+\pi n, n\in Z$
- ● $\pm\frac{5\pi}{6}+2\pi n, n\in Z$
- ○ $\pm\frac{5\pi}{6}+\pi n, n\in Z$
- ○ $\frac{7\pi}{6}+2\pi n, n\in Z$
- ○ $\pm\frac{\pi}{6}+2\pi n, n\in Z$

161. **При каких значениях x значение функции $f(x)=8sin\frac{x}{3}cos\frac{x}{3}-2\sqrt{2}$ равно 0?**

- ○ $\pm\frac{3\pi}{8}+3\pi n, n\in Z$
- ● $(-1)^n\frac{3\pi}{8}+\frac{3\pi n}{2}, n\in Z$
- ○ $(-1)^n\frac{\pi}{6}+\frac{2\pi n}{3}, n\in Z$
- ○ $(-1)^n\frac{3\pi}{4}+\pi n, n\in Z$

162. **Решите уравнение $2cos\left(\frac{x}{2}\right)=1$**

- ● $\pm\frac{2\pi}{3}+4\pi n, n\in Z$
- ○ $\pm\frac{2\pi}{3}+\pi n, n\in Z$
- ○ $\frac{10\pi}{3}+4\pi n, n\in Z$
- ○ $(-1)^n\frac{\pi}{3}+\pi n, n\in Z$
- ○ $\pm\frac{\pi}{3}+2\pi n, n\in Z$

163. **Решите уравнение $cos\left(\frac{3\pi}{2}+x\right)-1=0$**

- ○ $\frac{\pi}{2}+\pi n, n \in Z$
- ● $\frac{\pi}{2}+2\pi n, n \in Z$
- ○ $\pm\frac{\pi}{2}+\pi n, n \in Z$
- ○ $(-1)^n\frac{\pi}{2}+2\pi n, n \in Z$

164. **Найдите решения уравнения $4sin\frac{\pi}{6}sin\left(\frac{3\pi}{2}+x\right)+\sqrt{2}=0$**

- ○ $\frac{\pi n}{4}, n \in Z$
- ○ $\pm\frac{\pi}{4}+\pi n, n \in Z$
- ○ $\frac{7\pi}{4}+2\pi n, n \in Z$
- ● $\pm\frac{\pi}{4}+2\pi n, n \in Z$
- ○ $(-1)^n\frac{\pi}{4}+\pi n, n \in Z$

165. **При каких значениях x значение функции $f(x)=4sin\frac{x}{4}cos\frac{x}{4}-\sqrt{2}$ равно 0?**

- ○ $(-1)^n\frac{\pi}{4}+\pi n, n \in Z$
- ○ $(-1)^n\frac{\pi}{2}+\pi n, n \in Z$
- ● $(-1)^n\frac{\pi}{2}+2\pi n, n \in Z$
- ○ $\pm\frac{\pi}{2}+2\pi n, n \in Z$

166. **Решите уравнение $4sin\left(\frac{x}{2}\right)=2\sqrt{2}$**

- ○ $\pm\frac{\pi}{4}+\pi n, n \in Z$
- ○ $\pm\frac{\pi}{2}+\pi n, n \in Z$
- ○ $\frac{3\pi}{2}+4\pi n, n \in Z$
- ● $(-1)^n\frac{\pi}{2}+2\pi n, n \in Z$
- ○ $(-1)^n\frac{\pi}{4}+\pi n, n \in Z$

167. **Решите уравнение $\sqrt{2}cos\left(\frac{\pi}{2}+x\right)+\sqrt{2}=0$**

- ○ $\pm\frac{\pi}{2}+2\pi n, n \in Z$
- ● $\frac{\pi}{2}+2\pi n, n \in Z$
- ○ $-\frac{\pi}{2}+2\pi n, n \in Z$
- ○ $\frac{\pi}{2}+\pi n, n \in Z$

168. **Найдите решения уравнения $4cos\frac{\pi}{3}sin\left(\frac{\pi}{2}-2x\right)+\sqrt{3}=0$**

- ○ $\pm\frac{\pi}{3}+2\pi n, n\in Z$
- ○ $\pm\frac{\pi}{3}+\pi n, n\in Z$
- ● $\pm\frac{5\pi}{12}+\pi n, n\in Z$
- ○ $\pm\frac{\pi}{6}+\pi n, n\in Z$
- ○ $\frac{7\pi}{12}+\pi n, n\in Z$

169. **Решите уравнение $2sin2x-1=0$**

- ○ $\pm\frac{\pi}{12}+2\pi n, n\in Z$
- ○ $\frac{\pi}{12}+\pi n, n\in Z$
- ○ $(-1)^n\frac{\pi}{12}+\pi n, n\in Z$
- ● $(-1)^n\frac{\pi}{12}+\frac{\pi n}{2}, n\in Z$

170. **Решите уравнение $2sin\left(\frac{\pi}{2}+x\right)+\sqrt{2}=0$**

- ○ $\pm\frac{\pi}{4}+\pi n, n\in Z$
- ○ $\frac{5\pi}{4}+2\pi n, n\in Z$
- ● $\pm\frac{3\pi}{4}+2\pi n, n\in Z$
- ○ $(-1)^n\frac{\pi}{4}+\pi n, n\in Z$
- ○ $\frac{\pi}{4}+\frac{\pi n}{2}, n\in Z$

171. **Найдите решения уравнения $2tg\frac{\pi}{4}cos\left(x+\frac{\pi}{3}\right)=\sqrt{3}$**

- ● $\pm\frac{\pi}{6}-\frac{\pi}{3}+2\pi n, n\in Z$
- ○ $\pm\frac{\pi}{3}-\frac{\pi}{3}+2\pi n, n\in Z$
- ○ $\pm\frac{\pi}{6}-\frac{\pi}{3}+\pi n, n\in Z$
- ○ $\pm\frac{\pi}{6}+\frac{\pi}{6}+\pi n, n\in Z$

172. **Решите уравнение $sin(-4x)=\frac{\sqrt{2}}{2}$**

- ○ $(-1)^n\frac{\pi}{16}+\frac{\pi n}{4}, n\in Z$
- ○ $\pm\frac{\pi}{16}+\frac{\pi n}{4}, n\in Z$
- ○ $\frac{7\pi}{16}+\frac{\pi n}{2}, n\in Z$
- ○ $\pm\frac{\pi}{4}+\pi n, n\in Z$
- ● $(-1)^{n+1}\frac{\pi}{16}+\frac{\pi n}{4}, n\in Z$

173. **Решите уравнение $sin(\pi - x) - \frac{1}{2} = 0$**

- ○ $\frac{\pi}{3} + \pi n, n \in Z$
- ○ $\frac{\pi}{6} + \frac{\pi n}{2}, n \in Z$
- ○ $\pm\frac{\pi}{6} + \pi n, n \in Z$
- ● $(-1)^n \frac{\pi}{6} + \pi n, n \in Z$

174. **Найдите все решения уравнения: $sin^2 x + cos\left(\frac{\pi}{2} - x\right) = 1 - cos^2 x$**

- ○ $2\pi n, n \in Z$
- ● $\pi n, n \in Z$
- ○ $\frac{\pi n}{2}, n \in Z$
- ○ $\pm\frac{\pi}{2} + \pi n, n \in Z$

175. **Найдите решения уравнения $3ctg\frac{\pi}{3} sin\left(x + \frac{\pi}{3}\right) - \sqrt{3} = 0$**

- ○ $\frac{\pi}{3} + 2\pi n, n \in Z$
- ● $\frac{\pi}{6} + 2\pi n, n \in Z$
- ○ $\frac{\pi}{6} + \pi n, n \in Z$
- ○ $\pm\frac{\pi}{6} + 2\pi n, n \in Z$

176. **Решите уравнение $sin\frac{x}{4} - \frac{1}{2} = 0$**

- ● $(-1)^n \frac{2\pi}{3} + 4\pi n, n \in Z$
- ○ $\pm\frac{2\pi}{3} + 2\pi n, n \in Z$
- ○ $(-1)^n \frac{2\pi}{3} + \pi n, n \in Z$
- ○ $-\frac{2\pi}{3} + 2\pi n, n \in Z$

177. **Решите уравнение $\sqrt{3}cos\left(\frac{\pi}{2} - x\right) - 1,5 = 0$**

- ○ $(-1)^{n+1} \frac{\pi}{3} + \pi n, n \in Z$
- ○ $\frac{\pi}{3} + \pi n, n \in Z$
- ○ $\pm\frac{\pi}{3} + \pi n, n \in Z$
- ● $(-1)^n \frac{\pi}{3} + \pi n, n \in Z$

178. **Найдите все решения уравнения: $cos^2 x + sin\left(\frac{\pi}{2} + x\right) + sin^2 x = 1$**

- ○ $\pi n, n \in Z$

- ○ $\frac{\pi n}{4}, n \in Z$
- ○ $\pm\frac{\pi}{4} + \pi n, n \in Z$
- ● $\frac{\pi}{2} + \pi n, n \in Z$

179. **Найдите решения уравнения $3tg\frac{\pi}{6}cos\left(x + \frac{\pi}{3}\right) - \sqrt{3} = 0$**

- ○ $\pm\frac{\pi}{6} + 2\pi n, n \in Z$
- ● $-\frac{\pi}{3} + 2\pi n, n \in Z$
- ○ $\pm\frac{\pi}{3} + 2\pi n, n \in Z$
- ○ $\pm\frac{\pi}{6} + \pi n, n \in Z$

180. **Решите уравнение $-\sqrt{8}sin2x + 2 = 0$**

- ○ $\frac{\pi}{8} + \frac{\pi n}{2}, n \in Z$
- ● $(-1)^n\frac{\pi}{8} + \frac{\pi n}{2}, n \in Z$
- ○ $(-1)^n\frac{\pi}{8} + \pi n, n \in Z$
- ○ $\pm\frac{\pi}{8} + \pi n, n \in Z$

181. **Решите уравнение $cos(-2x) = \frac{1}{2}$**

- ● $\pm\frac{\pi}{6} + 2\pi n, n \in Z$
- ○ $\pm\frac{\pi}{6} + \pi n, n \in Z$
- ○ $\pm\frac{\pi}{3} + \pi n, n \in Z$
- ○ $\pm\frac{\pi}{3} + 2\pi n, n \in Z$

182. **Найдите решения уравнения: $sin^2 5x + cos(\pi - x) = 1 - cos^2 5x$**

- ○ $\pi n, n \in Z$
- ● $\frac{\pi}{2} + \pi n, n \in Z$
- ○ $\frac{\pi}{2} + 2\pi n, n \in Z$
- ○ $\pm\frac{\pi}{2} + \frac{\pi n}{2}, n \in Z$

183. **Решите уравнение $2sin\left(x - \frac{\pi}{4}\right)cos\frac{\pi}{4} = 1$**

- ○ $\pm\frac{\pi}{2} + \pi n, n \in Z$
- ○ $(-1)^n\frac{\pi}{4} + \frac{\pi}{4} + 2\pi n, n \in Z$
- ● $(-1)^n\frac{\pi}{4} + \frac{\pi}{4} + \pi n, n \in Z$

○ $\pm\frac{\pi}{4}+\frac{\pi}{4}+\pi n, n \in Z$

184. **Решите уравнение $\boldsymbol{sin(-2x)-\frac{\sqrt{2}}{2}=0}$**

○ $\pm\frac{\pi}{8}+2\pi n, n \in Z$

○ $(-1)^{n+1}\frac{\pi}{8}+\pi n, n \in Z$

○ $(-1)^{n}\frac{\pi}{8}+\pi n, n \in Z$

● $(-1)^{n+1}\frac{\pi}{8}+\frac{\pi n}{2}, n \in Z$

185. **Решите уравнение $\boldsymbol{2sin\left(\frac{\pi}{2}-x\right)-\sqrt{2}=0}$**

○ $\pm\frac{3\pi}{4}+\pi n, n \in Z$

● $\pm\frac{\pi}{4}+2\pi n, n \in Z$

○ $\pm\frac{3\pi}{4}+2\pi n, n \in Z$

○ $(-1)^{n}\frac{\pi}{4}+\pi n, n \in Z$

186. **Найдите решения уравнения: $\boldsymbol{2cos(\pi x-\pi)=\sqrt{2}}$**

● $\pm\frac{3}{4}+2n, n \in Z$

○ $\pm\frac{1}{4}+2n, n \in Z$

○ $\pm\frac{1}{4}+n, n \in Z$

○ $\frac{3}{4}+n, n \in Z$

187. **Найдите решения уравнения: $\boldsymbol{2cos\left(\frac{x}{2}-\frac{\pi}{4}\right)cos\frac{\pi}{3}=1}$**

● $\frac{\pi}{2}+4\pi n, n \in Z$

○ $\frac{\pi}{2}+\pi n, n \in Z$

○ $\frac{\pi}{4}+2\pi n, n \in Z$

○ $\frac{\pi n}{2}, n \in Z$

188. **Решите уравнение $\boldsymbol{cosx=-\frac{\sqrt{2}}{2}}$**

○ $\pm\frac{\pi}{4}+\pi n, n \in Z$

○ $\pm\frac{\pi}{4}+2\pi n, n \in Z$

● $\pm\frac{3\pi}{4}+2\pi n, n \in Z$

○ $\pm\frac{3\pi}{4}+\pi n, n \in Z$

189. **Решите уравнение** $2sin3x - 1 = 0$

- ○ $\pm\frac{\pi}{6} + 2\pi n, n \in Z$
- ○ $\pm\frac{\pi}{18} + \frac{\pi n}{3}, n \in Z$
- ○ $(-1)^n\frac{\pi}{6} + \pi n, n \in Z$
- ● $(-1)^n\frac{\pi}{18} + \frac{\pi n}{3}, n \in Z$

190. **Найдите решения уравнения:** $2sin(\pi x - \pi) + 1 = 0$

- ○ $n, n \in Z$
- ● $(-1)^n\frac{1}{6} + n, n \in Z$
- ○ $\frac{1}{6} + n, n \in Z$
- ○ $\pm\frac{1}{6} + n, n \in Z$

191. **Найдите решения уравнения:** $2sin\left(2x - \frac{\pi}{4}\right) sin\frac{\pi}{6} = 1$

- ● $\frac{3\pi}{8} + \pi n, n \in Z$
- ○ $\pm\frac{3\pi}{4} + \pi n, n \in Z$
- ○ $\frac{3\pi}{2} + 2\pi n, n \in Z$
- ○ $\frac{3\pi}{2} + \pi n, n \in Z$

192. **Укажитеабсциссы точек пересечения графиков функций** $f(x) = 2tg^2x + sin^2x,\ g(x) = 1 + tg^2x - cos^2x$

- ○ $4\pi n, n \in Z$
- ● $\pi n, n \in Z$
- ○ $\frac{\pi n}{2}, n \in Z$
- ○ $\sqrt{2\pi n}, n \in Z$

193. **Укажите абсциссы точек пересечения графиков функций** $f(x) = ctg - tg^2x + 1,\ g(x) = 2 - \frac{1}{ctg^2x}$

- ○ $\pm\frac{\pi}{4} + \pi n, n \in Z$
- ○ $-\frac{\pi}{3} + \pi n, n \in Z$
- ○ $-\frac{\pi}{4} + 2\pi n, n \in Z$
- ● $\frac{\pi}{4} + \pi n, n \in Z$

194. **Укажите абсциссы точек пересечения графика функции** $f(x) = cos2x - \frac{\sqrt{3}}{2}$ **с осью** Ox.

- ○ $\pm\frac{\pi}{12}+2\pi n, n\in Z$
- ○ $(-1)^n\frac{\pi}{12}+\pi n, n\in Z$
- ● $\pm\frac{\pi}{12}+\pi n, n\in Z$
- ○ $\frac{\pi}{12}+2\pi n, n\in Z$

195. **Укажите абсциссы точек пересечения графика функции $f(x)=sin6x-\frac{1}{2}$ с осью Ox.**

- ○ $\pm\frac{\pi}{36}+\pi n, n\in Z$
- ● $(-1)^n\frac{\pi}{36}+\frac{\pi n}{6}, n\in Z$
- ○ $\pm\frac{\pi}{36}+\frac{\pi n}{6}, n\in Z$
- ○ $(-1)^n\frac{\pi}{36}+\pi n, n\in Z$

196. **Укажите абсциссы точек пересечения графика функции $f(x)=sin4x-\frac{1}{2}$ с осью Ox.**

- ○ $\pm\frac{\pi}{24}+2\pi n, n\in Z$
- ○ $\pm\frac{\pi}{24}+\pi n, n\in Z$
- ○ $(-1)^n\frac{\pi}{24}+\pi n, n\in Z$
- ● $(-1)^n\frac{\pi}{24}+\frac{\pi n}{4}, n\in Z$

197. **Найдите абсциссы общих точек графика функци $y=2cos\frac{x}{2}$ и прямой $y=1$.**

- ● $\pm\frac{2\pi}{3}+4\pi n, n\in Z$
- ○ $\pm\frac{\pi}{3}+4\pi n, n\in Z$
- ○ $\pm\frac{\pi}{3}+2\pi n, n\in Z$
- ○ $\pm\frac{4\pi}{3}+2\pi n, n\in Z$

198. **Найдите абсциссы общих точек графиков функций $f(x)=sin\frac{\pi}{6}cos\left(x+\frac{\pi}{3}\right)$, $g(x)=-\frac{\sqrt{2}}{4}$**

- ○ $\frac{5\pi}{6}+2\pi n, n\in Z$
- ● $\pm\frac{5\pi}{6}-\frac{\pi}{3}+2\pi n, n\in Z$
- ○ $\pm\frac{\pi}{6}-\frac{\pi}{3}+\pi n, n\in Z$
- ○ $\pm\frac{2\pi}{3}-\frac{\pi}{3}+\pi n, n\in Z$

199. **Найдите все значения аргумента, при которых значения функций $f(x) = cos^2 4x + 1, g(x) = sin^2 x$ совпадают**

- ● $\frac{\pi}{8} + \frac{\pi n}{4}, n \in Z$
- ○ $\pm\frac{\pi}{8} + \frac{\pi n}{4}, n \in Z$
- ○ $\pi + 2\pi n, n \in Z$
- ○ $-\frac{\pi}{8} + \pi n, n \in Z$

200. **Решите уравнение** $\sin 2x = 0{,}5$.

- ○ $\pm\frac{\pi}{3} + 4\pi k,\ k \in Z$
- ● $(-1)^k \frac{\pi}{12} + \frac{1}{2}\pi k,\ k \in Z$
- ○ $\pm\frac{\pi}{12} + \pi k,\ k \in Z$
- ○ $(-1)^k \frac{\pi}{3} + 2\pi k,\ k \in Z$

201. **Решите уравнение** $\sqrt{-1,5\cos x} = sinx$

- ● $\frac{2\pi}{3} + 2\pi n, n \in Z$
- ○ $\pm\frac{2\pi}{3} + 2\pi n, n \in Z$
- ○ $-\frac{2\pi}{3} + 2\pi n, n \in Z$
- ○ $\frac{4\pi}{3} + 2\pi n, n \in Z$

202. **Решите уравнение** $\sin x + \sqrt{3}\cos x = 0$

- ○ $\frac{\pi}{6} + 2\pi n, n \in Z$
- ○ $\pm\frac{\pi}{6} + 2\pi n, n \in Z$
- ○ $\frac{\pi}{3} + \pi n, n \in Z$
- ● $-\frac{\pi}{3} + \pi n, n \in Z$

203. **Решите уравнение** $2\sin x \cos x = \frac{1}{2}$

- ○ $\pm\frac{\pi}{4} + \pi n, n \in Z$
- ● $(-1)^n \frac{\pi}{12} + \frac{\pi n}{2}, n \in Z$
- ○ $(-1)^n \frac{\pi}{6} + \pi n, n \in Z$
- ○ $\pm\frac{\pi}{3} + 2\pi n, n \in Z$
- ○ $\frac{\pi}{12} + \frac{\pi n}{2}, n \in Z$

204. **Решите уравнение** $\boldsymbol{sin3x = \frac{1}{2}}$

○ $\pm\frac{\pi}{6} + 2\pi n, n \in Z$

○ $\pm\frac{\pi}{18} + \frac{\pi n}{3}, n \in Z$

○ $(-1)^n\frac{\pi}{6} + \pi n, n \in Z$

● $(-1)^n\frac{\pi}{18} + \frac{\pi n}{3}, n \in Z$

205. **Решите уравнение** $\boldsymbol{cosx + \frac{\sqrt{3}}{2} = 0}$

○ $(-1)^n\frac{\pi}{6} + \pi n, n \in Z$

○ $(-1)^n\frac{5\pi}{6} + \pi n, n \in Z$

○ $\pm\frac{\pi}{6} + 2\pi n, n \in Z$

● $\pm\frac{5\pi}{6} + 2\pi n, n \in Z$

206. **Решите уравнение** $\boldsymbol{2sin3x = 1}$

○ $(-1)^n\frac{\pi}{9} + \frac{\pi n}{3}, n \in Z$

○ $(-1)^n\frac{\pi}{9} + \frac{2\pi n}{3}, n \in Z$

○ $(-1)^n\frac{\pi}{18} + \frac{2\pi n}{3}, n \in Z$

● $(-1)^n\frac{\pi}{18} + \frac{\pi n}{3}, n \in Z$

207. **Решите уравнение** $\boldsymbol{3sin2x = \frac{9}{2\sqrt{3}}}$

○ $(-1)^n\frac{\pi}{6} + \pi n, n \in Z$

● $(-1)^n\frac{\pi}{6} + \frac{\pi n}{2}, n \in Z$

○ $(-1)^n\frac{\pi}{12} + \pi n, n \in Z$

○ $(-1)^n\frac{\pi}{12} + \frac{\pi n}{2}, n \in Z$

208. **Решите уравнение** $\boldsymbol{2cos\frac{5\pi}{6}x \cdot sin\frac{5\pi}{6}x + 1 = 0}$

● $-\frac{3}{10} + \frac{6}{5}n, n \in Z$

○ $(-1)^n\frac{3}{5} + \frac{6n}{5}, n \in Z$

○ $\frac{3}{10} - \frac{12}{5}n, n \in Z$

○ $-\frac{3}{10} - \frac{12}{5}n, n \in Z$

4.2.3.6. Производная функции, ее применение

Тест:

1. **Материальная точка движется прямолинейно по закону** $x(t)=\frac{1}{2}t^2+25$ **(где *x* — расстояние от точки отсчета в метрах, *t* — время в секундах, измеренное с начала движения). Найдите ее скорость (в м/с) в момент времени *t* = 1 с.**

- 1

2. **Материальная точка движется прямолинейно по закону** $x(t)=t^2-3t-29$ **(где *x* — расстояние от точки отсчета в метрах, *t* — время в секундах, измеренное с начала движения). Найдите ее скорость (в м/с) в момент времени *t* = 3 с.**

- 3

3. **Материальная точка движется прямолинейно по закону** $x(t)=\frac{1}{6}t^2+4t-20$ **(где x — расстояние от точки отсчета в метрах, t — время в секундах, измеренное с начала движения). Найдите ее скорость (в м/с) в момент времени** $t=6$ **с.**

- 6

4. **Материальная точка движется прямолинейно по закону** $x(t)=\frac{1}{2}t^2-t+14$ **(где x — расстояние от точки отсчета в метрах, t — время в секундах, измеренное с начала движения). Найдите ее скорость (в м/с) в момент времени** $t=3$ **с.**

- 2

5. **Материальная точка движется прямолинейно по закону** $x(t)=\frac{1}{3}t^2+7t+13$ **(где x — расстояние от точки отсчета в метрах, t — время в секундах, измеренное с начала движения). Найдите ее скорость (в м/с) в момент времени** $t=6$ **с.**

- 11

6. **Материальная точка движется прямолинейно по закону** $x(t)=t^2-7t-20$ **(где x — расстояние от точки отсчета в метрах, t — время в секундах, измеренное с начала движения). Найдите ее скорость (в м/с) в момент времени** $t=5$ **с.**

- 3

7. **Материальная точка движется прямолинейно по закону** $x(t)=-\frac{1}{4}t^2+3t+29$ **(где x — расстояние от точки отсчета в метрах, t — время в секундах, измеренное с начала движения). Найдите ее скорость (в м/с) в момент времени** $t=2$ **с.**

- 2

8. **Материальная точка движется прямолинейно по закону** $x(t)=\frac{1}{6}t^2+t-25$ **(где x — расстояние от точки отсчета в метрах, t — время в секундах, измеренное с начала движения). Найдите ее скорость (в м/с) в момент времени** $t=3$ **с.**

- 2

9. **Материальная точка движется прямолинейно по закону** $x(t) = -\frac{1}{2}t^2 + 9t - 29$ **(где x — расстояние от точки отсчета в метрах, t — время в секундах, измеренное с начала движения). Найдите ее скорость (в м/с) в момент времени** $t = 7$ **с.**

- 2

10. **Материальная точка движется прямолинейно по закону** $x(t) = -t^2 + 7t - 4$ **(где x — расстояние от точки отсчета в метрах, t — время в секундах, измеренное с начала движения). Найдите ее скорость (в м/с) в момент времени** $t = 1$ **с.**

- 5

11. **Материальная точка движется прямолинейно по закону** $x(t) = \frac{1}{2}t^2 + 3t$ **(где x — расстояние от точки отсчета в метрах, t — время в секундах, измеренное с начала движения). Найдите ее скорость (в м/с) в момент времени** $t = 3$ **с.**

- 6

12. **Материальная точка движется прямолинейно по закону** $x(t) = \frac{1}{2}t^2 + 7t - 20$ **(где x — расстояние от точки отсчета в метрах, t — время в секундах, измеренное с начала движения). Найдите ее скорость (в м/с) в момент времени** $t = 7$ **с.**

- 14

13. **Материальная точка движется прямолинейно по закону** $x(t) = t^2 + 7t + 3$ **(где x — расстояние от точки отсчета в метрах, t — время в секундах, измеренное с начала движения). Найдите ее скорость (в м/с) в момент времени** $t = 9$ **с.**

- 25

14. **Материальная точка движется прямолинейно по закону** $x(t) = \frac{1}{5}t^2 + 9t - 25$ **(где x — расстояние от точки отсчета в метрах, t — время в секундах, измеренное с начала движения). Найдите ее скорость (в м/с) в момент времени** $t = 5$ **с.**

- 11

15. **Материальная точка движется прямолинейно по закону** $x(t) = t^2 - 3t - 2$ **(где x — расстояние от точки отсчета в метрах, t — время в секундах, измеренное с начала движения). Найдите ее скорость (в м/с) в момент времени** $t = 9$ **с.**

- 15

16. **Материальная точка движется прямолинейно по закону** $x(t) = -\frac{1}{2}t^2 + 8t - 3$ **(где x — расстояние от точки отсчета в метрах, t — время в секундах, измеренное с начала движения). Найдите ее скорость (в м/с) в момент времени** $t = 1$ **с.**

- 7

17. **Материальная точка движется прямолинейно по закону** $x(t) = \frac{1}{2}t^2 + 27$ **(где x — расстояние от точки отсчета в метрах, t — время в секундах, измеренное с начала движения). Найдите ее скорость (в м/с) в момент времени** $t = 9$ **с.**

- 9

18. **Материальная точка движется прямолинейно по закону** $x(t) = t^2 + 5t - 16$ **(где x — расстояние от точки отсчета в метрах, t — время в секундах, измеренное с начала движения). Найдите ее скорость (в м/с) в момент времени** $t = 1$ **с.**

- 7

19. **Материальная точка движется прямолинейно по закону** $x(t) = -\frac{1}{3}t^2 + 6t - 5$ **(где x — расстояние от точки отсчета в метрах, t — время в секундах, измеренное с начала движения). Найдите ее скорость (в м/с) в момент времени** $t = 6$ **с.**

- 2

20. **Материальная точка движется прямолинейно по закону** $x(t) = \frac{1}{3}t^2 + 8t - 15$ **(где x — расстояние от точки отсчета в метрах, t — время в секундах, измеренное с начала движения). Найдите ее скорость (в м/с) в момент времени** $t = 6$ **с.**

- 12

21. **Материальная точка движется прямолинейно по закону** $x(t) = t^2 + t + 12$ **(где x — расстояние от точки отсчета в метрах, t — время в секундах, измеренное с начала движения). Найдите ее скорость (в м/с) в момент времени** $t = 9$ **с.**

- 19

22. **Материальная точка движется прямолинейно по закону** $x(t) = t^2 + 7t - 5$ **(где x — расстояние от точки отсчета в метрах, t — время в секундах, измеренное с начала движения). Найдите ее скорость (в м/с) в момент времени** $t = 2$ **с.**

- 11

23. **Материальная точка движется прямолинейно по закону** $x(t) = \frac{1}{2}t^2 + 5t + 13$ **(где x — расстояние от точки отсчета в метрах, t — время в секундах, измеренное с начала движения). Найдите ее скорость (в м/с) в момент времени** $t = 3$ **с.**

- 8

24. **Материальная точка движется прямолинейно по закону** $x(t) = \frac{1}{6}t^2 + 7t + 7$ **(где x — расстояние от точки отсчета в метрах, t — время в секундах, измеренное с начала движения). Найдите ее скорость (в м/с) в момент времени** $t = 3$ **с.**

- 8

25. **Материальная точка движется прямолинейно по закону** $x(t) = \frac{1}{4}t^2 + 2t + 20$ **(где x — расстояние от точки отсчета в метрах, t — время в секундах, измеренное с начала движения). Найдите ее скорость (в м/с) в момент времени** $t = 4$ **с.**

- 4

26. **Материальная точка движется прямолинейно по закону** $x(t) = t^2 - 2t + 20$ **(где x — расстояние от точки отсчета в метрах, t — время в секундах, измеренное с начала движения). Найдите ее скорость (в м/с) в момент времени** $t = 2$ **с.**

- 4

27. **Материальная точка движется прямолинейно по закону** $x(t) = -\frac{1}{2}t^2 + 5t + 23$ **(где x — расстояние от точки отсчета в метрах, t — время в секундах, измеренное с начала движения). Найдите ее скорость (в м/с) в момент времени** $t = 1$ **с.**

- 4

28. **Материальная точка движется прямолинейно по закону** $x(t) = \frac{1}{4}t^2 - t + 16$ **(где x — расстояние от точки отсчета в метрах, t — время в секундах, измеренное с начала движения). Найдите ее скорость (в м/с) в момент времени** $t = 10$ **с.**

- 4

29. **Материальная точка движется прямолинейно по закону** $x(t) = \frac{1}{2}t^2 + 2t + 3$ **(где x — расстояние от точки отсчета в метрах, t — время в секундах, измеренное с начала движения). Найдите ее скорость (в м/с) в момент времени** $t = 6$ **с.**

- 8

30. **Материальная точка движется прямолинейно по закону** $x(t) = \frac{1}{2}t^2 - 7t + 30$ **(где x — расстояние от точки отсчета в метрах, t — время в секундах, измеренное с начала движения). Найдите ее скорость (в м/с) в момент времени** $t = 10$ **с.**

- 3

31. **Материальная точка движется прямолинейно по закону** $x(t) = -\frac{1}{2}t^2 + 7t - 24$ **(где x — расстояние от точки отсчета в метрах, t — время в секундах, измеренное с начала движения). Найдите ее скорость (в м/с) в момент времени** $t = 5$ **с.**

- 2

32. **Материальная точка движется прямолинейно по закону** $x(t) = -\frac{1}{2}t^2 + 2t + 24$ **(где x — расстояние от точки отсчета в метрах, t — время в секундах, измеренное с начала движения). Найдите ее скорость (в м/с) в момент времени** $t = 1$ **с.**

- 1

33. **Материальная точка движется прямолинейно по закону** $x(t) = -\frac{1}{2}t^2 + 4t - 1$ **(где x — расстояние от точки отсчета в метрах, t — время в секундах, измеренное с начала движения). Найдите ее скорость (в м/с) в момент времени** $t = 1$ **с.**

- 3

34. **Материальная точка движется прямолинейно по закону** $x(t) = -\frac{1}{4}t^2 + 7t + 10$ **(где x — расстояние от точки отсчета в метрах, t — время в секундах, измеренное с начала движения). Найдите ее скорость (в м/с) в момент времени** $t = 4$ **с.**

- 5

35. **Материальная точка движется прямолинейно по закону** $x(t) = -\frac{1}{4}t^2 + 9t - 26$ **(где x — расстояние от точки отсчета в метрах, t — время в секундах, измеренное с начала движения). Найдите ее скорость (в м/с) в момент времени** $t = 8$ **с.**

- 5

36. **Материальная точка движется прямолинейно по закону** $x(t) = -\frac{1}{6}t^2 + 4t + 23$ **(где x — расстояние от точки отсчета в метрах, t — время в секундах, измеренное с начала движения). Найдите ее скорость (в м/с) в момент времени** $t = 6$ **с.**

- 2

37. **Материальная точка движется прямолинейно по закону** $x(t) = t^2 - 9t + 8$ **(где x — расстояние от точки отсчета в метрах, t — время в секундах, измеренное с начала движения). Найдите ее скорость (в м/с) в момент времени** $t = 8$ **с.**

- 7

38. **Материальная точка движется прямолинейно по закону** $x(t) = \frac{1}{4}t^2 - 3t - 16$ **(где x — расстояние от точки отсчета в метрах, t — время в секундах, измеренное с начала движения). Найдите ее скорость (в м/с) в момент времени** $t = 10$ **с.**

- 2

39. **Материальная точка движется прямолинейно по закону** $x(t) = -t^2 + 9t + 13$ **(где x — расстояние от точки отсчета в метрах, t — время в секундах, измеренное с начала движения). Найдите ее скорость (в м/с) в момент времени** $t = 3$ **с.**

- 3

40. **Материальная точка движется прямолинейно по закону** $x(t) = \frac{1}{2}t^2 + 9t + 15$ **(где x — расстояние от точки отсчета в метрах, t — время в секундах, измеренное с начала движения). Найдите ее скорость (в м/с) в момент времени** $t = 2$ **с.**

- 11

41. **Материальная точка движется прямолинейно по закону** $x(t) = \frac{1}{3}t^2 + 4$ **(где x — расстояние от точки отсчета в метрах, t — время в секундах, измеренное с начала движения). Найдите ее скорость (в м/с) в момент времени** $t = 3$ **с.**

- 2

42. **Материальная точка движется прямолинейно по закону** $x(t) = \frac{1}{6}t^2 + 4t + 28$ **(где x — расстояние от точки отсчета в метрах, t — время в секундах, измеренное с начала движения). Найдите ее скорость (в м/с) в момент времени** $t = 3$ **с.**

- 5

43. **Материальная точка движется прямолинейно по закону** $x(t) = \frac{1}{5}t^2 - 2t - 12$ **(где x — расстояние от точки отсчета в метрах, t — время в секундах, измеренное с начала движения). Найдите ее скорость (в м/с) в момент времени** $t = 10$ **с**

- 2

44. **Материальная точка движется прямолинейно по закону** $x(t) = t^2 + 4t - 18$ **(где x — расстояние от точки отсчета в метрах, t — время в секундах, измеренное с начала движения). Найдите ее скорость (в м/с) в момент времени** $t = 1$ **с.**

- 6

45. **Материальная точка движется прямолинейно по закону** $x(t) = t^2 - 7t - 9$ **(где x — расстояние от точки отсчета в метрах, t — время в секундах, измеренное с начала движения). Найдите ее скорость (в м/с) в момент времени** $t = 6$ **с.**

- 5

46. **Материальная точка движется прямолинейно по закону** $x(t) = t^2 - 9t - 13$ **(где x — расстояние от точки отсчета в метрах, t — время в секундах, измеренное с начала движения). Найдите ее скорость (в м/с) в момент времени** $t = 7$ **с.**

- 5

47. **Материальная точка движется прямолинейно по закону** $x(t) = \frac{1}{6}t^2 + 3t + 4$ **(где x — расстояние от точки отсчета в метрах, t — время в секундах, измеренное с начала движения). Найдите ее скорость (в м/с) в момент времени** $t = 6$ **с.**

- 5

48. **Материальная точка движется прямолинейно по закону** $x(t) = t^2 - 2t - 8$ **(где x — расстояние от точки отсчета в метрах, t — время в секундах, измеренное с начала движения). Найдите ее скорость (в м/с) в момент времени** $t = 8$ **с.**

- 14

49. **Материальная точка движется прямолинейно по закону** $x(t) = \frac{1}{2}t^2 + 6t - 20$ **(где x — расстояние от точки отсчета в метрах, t — время в секундах, измеренное с начала движения). Найдите ее скорость (в м/с) в момент времени** $t = 10$ **с.**

- 16

50. **Материальная точка движется прямолинейно по закону** $x(t) = t^2 + 4t - 29$ **(где x — расстояние от точки отсчета в метрах, t — время в секундах, измеренное с начала движения). Найдите ее скорость (в м/с) в момент времени** $t = 5$ **с.**

- 14

51. **Найдите угол наклона касательной к положительному направлению оси Ох, проведённой к графику функции** $y = -x^{-\frac{1}{2}} - 3x$ **в точке с абсциссой (в градусах)**

- 45

52. **Напишите уравнение касательной к графику функции** $y = x^{-1}$ **в точке с абсциссой** $x_0 = 0{,}5$**(в градусах)**

- y = 4x+4
- y = x+4
- y = 4x+1
- y = 4x+0,5

53. **Найдите угол наклона касательной к положительному направлению оси Ох, проведённой к графику функции** $y = x^{-\frac{1}{2}} + 3x$ **в точку с абсциссой** $x_0 = \frac{1}{4}$

- 135

54. **Напишите уравнение касательной к графику функции** $y = x^{-2}$ **в точке с абсциссой** $x_0 = 1$

- y = - 2x+3
- y = 2x+3
- y =2x-3
- y = - 2x-3

55. **Найдите угловой коэффициент касательной, проведённой к графику функции** $y = lnx + x$ **в точке** $x_0 = \frac{1}{7}$

- 8

56. **Найдите наименьшее значение функции** $y = log_{\frac{1}{3}}(27 - x^2)$**.**

- -3

57. **Найдите наименьшее значение функции** $y = log_{\frac{1}{4}}(64 - x^2)$**.**

- -3

58. **Найдите точку минимума функции** $y = x^2 - 1$

- 0

59. **При каком значени b прямая** $y = 3x + b$ **является касательной к графику функции** $y = 2x^2 - 5x + 17$

- 7

60. **Сумма наибольшего и наименьшего значений функции y = $-x^3 + 3x^2 + 5$ на отрезке $[1; 3]$ равна**

- 14

61. **Найдите наименьшее значение функции y = x^{-1} на отрезке $[1; 4]$**

- 0,25
- 0.25

62. **Найдите значение производной функции $y = x^{\frac{3}{2}} + 3x$ в точке с абсциссой $x_0 = 4$**

- 6

63. **Найдите наибольшее значение функции $y = x^{-2}$ на отрезке $[1; 2]$**

- 1

64. **Найдите значение производной функции $y = x^{\frac{3}{2}} + x$ в точке с абсциссой $x_0 = 16$**

- 25

65. **Найдите производную функции f(x) = $\ln\sqrt[3]{x + 4}$**

- $\frac{1}{3(x+4)}$
- $\frac{1}{3(x-4)}$
- $\frac{1}{x+3}$
- $\frac{1}{3(x+1)}$
- $\frac{3}{x+1}$

66. **Задана функция f(x) =$\frac{x}{\sqrt{x^2+3}}$, найдите f ´(1).**

- $\frac{1}{6}$
- $\frac{1}{2}$
- $\frac{1}{3}$
- $\frac{5}{8}$
- $\frac{3}{8}$

67. **Найдите производную функции: f(x) = e^{-cos3x}**

- $-cos3xe^{-cos3x}$
- e^{-sin3x}
- $-e^{-cos3x}$
- $3sin3xe^{-cos3x}$

- e^{cos3x}

68. **Найдите производную функции:** $y = log_3 x + e^x$

- $e^x + \frac{1}{xln3}$
- $e^x + \frac{1}{ln3x}$
- $e^x + \frac{1}{3x}$
- $e^x + 3e^x$

69. **Найдите производную функции f(x) =** $(7 - 2x)^4$ **в точке M(3;2).**

- -8

70. **Найдите производную функции f(x) =** $(5 + 3x)^3$ **в точке M(2;3)**

- **121**

71. **Производная функции f(x)=4sinx +** x^5 **+1 в точке** x_0**=0 равна**

- 4

72. **Производная функции f(x)=**xe^x**в точке** x_0 **= 0 равна**

- 1

73. **Производная функции f(x)=**$\frac{3x-2}{5x+8}$ **в точке** x_0 **= -1,4 равна**

- 34

74. **Угловой коэффициент касательной к графику функции f(x)=lnx в точке** x_0 **= -1 равен**

- -1

75. **Дифференциал функции f(x)=cosx равен**

- -sinxdx
- cosx dx
- sinx dx
- -cosx dx

76. **Производная функции f(x)=5 lnx–**x^4**–2 в точке** x_0 **=1 равна**

- 1

77. **Производная функции f(x)=** $xcosx$ **в точке** x_0**=0 равна**

- 1

78. **Производная функции f(x)=**$\frac{2-3x}{4+2x}$ **в точке** x_0**= -1,5 равна**

- -16

79. **Угловой коэффициент касательной к графику функции f(x)=e^x в точке x_0=0 равен**

- 1

80. **Дифференциал функции f(x)=sinx равен**

- sin x dx
- -cosxdx
- cos x dx
- -sinxdx

81. **Производная функции f(x)=2cosx +x^7+3 в точке x_0=0 равна**

- 0

82. **Производная функции f(x)=xlnx в точке x_0=e равна**

- 2

83. **Производная функции f(x)=$\frac{4x+1}{1-x}$ в точке x_0=0 равна**

- 5

84. **Угловой коэффициент касательной к графику функции f(x)=sinx в точке x_0=π равен**

- -1

85. **Производная функции f(x)=3e^x -x^6 -4 в точке x_0=0 равна**

- 3

86. **Производная функции f (x)=xsinx в точке x_0=$\frac{\pi}{2}$ равна**

- 1

87. **Производная функции f(x)=$\frac{1+8x}{5-2x}$ в точке x_0=2,5 равна**

- 42

88. **Угловой коэффициент касательной к графику функции f(x)= cosx в точке x_0=0 равен**

- 0

89. **Найдите** $h'(x)$ **если** $h(x)=(4x+7)^{11}$

- $77(4x+7)^{10}$
- $44(4x+7)^{12}$

- ● $44(4x+7)^{10}$
- ○ $77(4x+7)^{12}$
- ○ $(4x+7)^{10}$

90. **Дана функция y(x) =(4x+7)^{17}, найдите y′(−2)**

- ● 68
- ○ – 86
- ○ – 68
- ○ 76
- ○ 67

91. **Дана функция y = sinx+cosx , вычислите y′(**$\frac{\pi}{4}$**)**

- ● 0

92. **Найдите все x, при которых значение производной функции f(x)= x + ln(2x−1) равно нулю.**

- ○ $\frac{1}{2}$
- ● $-\frac{1}{2}$
- ○ 0
- ○ 1
- ○ −1

93. **Найдите** $f'(x)$**, если** $f(x)=\log_2(2x+1)$

- ● $\frac{2}{(2x+1)\cdot\ln 2}$
- ○ $\frac{1}{(2x+1)\cdot\ln 2}$
- ○ $\frac{\ln 2}{2\cdot(2x+1)}$
- ○ $\frac{1}{2\ln 2\cdot(2x+1)}$
- ○ $\frac{2}{(2x+1)}$

94. **Найдите** $f'(x)$**, если** $f(x)=\frac{e^{7x}}{7^x}$

- ● $\dfrac{e^{7x}(7-\ln 7)}{7^x}$
- ○ $\dfrac{e^{7x}-7^x\ln 7}{(7^x)^2}$
- ○ $\dfrac{e^{7x}\cdot\ln 7-7^x}{7^x}$
- ○ $\dfrac{e^{7x}(7x-\ln 7)}{(7^x)^2}$
- ○ $\dfrac{7e^{7x}-7^x\ln 7}{7^x}$

95. **Найдите** $f'(x)$**, если** $f(x)=tg\,9x$

- ○ $\dfrac{-9}{\sin^2 9x}$
- ○ $\dfrac{9}{\sin^2 9x}$
- ○ $\dfrac{-9x}{\cos^2 9x}$
- ○ $\dfrac{9x}{\sin^2 9x}$
- ● $\dfrac{9}{\cos^2 9x}$

96. **Найдите** $f'(x)$**, если** $f(x)=\ln(x+3)\cdot(x-3)$

- ● $\dfrac{2x}{x^2-9}$
- ○ $\dfrac{2x}{(x^2-9)^2}$
- ○ $\dfrac{-2x}{x^2-9}$
- ○ $\dfrac{x}{x+3}$
- ○ $\dfrac{x^2}{(x^2-9)^2}$

97. **Найдите** $y'(x)$**, если** $y(x)=\sin x\cos 2x$

- ○ $\cos x\cos 2x-\sin 2x\sin x$
- ● $\cos x(\cos^2 x-5\sin^2 x)$

- ○ $\cos x(\sin 2x + \sin x \cos 2x)$
- ○ $\cos x \sin 2x - 4\cos^2 x \sin x$
- ○ $\cos x(\cos 2x + 4\sin^2 x)$

98. **Найдите** $y'(x)$**, если** $y(x) = \dfrac{1}{(5x-1)^3}$

- ○ $\dfrac{15x}{(5x-1)^4}$
- ○ $\dfrac{-15x}{(5x-1)^6}$
- ○ $\dfrac{15}{(5x-1)^5}$
- ○ $\dfrac{-15x}{(5x-1)^5}$
- ● $\dfrac{-15}{(5x-1)^4}$

99. **Найдите** $f'(x)$**, если** $f(x) = (x^4 - 2x^3 + 3)^6$

- ○ $(x^4 - 2x^3 + 3)^5 \cdot (6x^4 - 12x^3 + 18)$
- ● $(x^4 - 2x^3 + 3)^5 \cdot (24x^3 - 36x^2)$
- ○ $(24x^4 - 36x^3 + 6x) \cdot (x^4 - 2x^3 + 3)^5$
- ○ $(24x^3 - 36x^2 + 18x) \cdot (x^4 - 2x^3 + 3)^6$
- ○ $6 \cdot (6x^4 - 12x^3 + 18) \cdot (x^4 - 12x^3 + 18)$

100. **Найдите** $f'(x)$, если $f(x) = (x^2 - 36)^{\frac{1}{2}}$

- ● $\dfrac{x}{\sqrt{x^2 - 36}}$
- ○ $\dfrac{1}{\sqrt{x^2 - 36}}$
- ○ $\dfrac{2x}{\sqrt{x^2 - 36}}$
- ○ $\dfrac{-x}{\sqrt{x^2 - 36}}$
- ○ $\dfrac{x-6}{\sqrt{x^2 - 36}}$

101. **Найдите наименьшее значение функции** $y=3x-\ln(x+3)^3$ **на отрезке [−2,5; 0].**

- -6

102. **Найдите наибольшее значение функции** $y=\ln(x+5)^5-5x$ **на отрезке [−4,5; 0].**

- 20

103. **Найдите наименьшее значение функции** $y=4x-4\ln(x+7)+6$ **на отрезке** $[-6,5;0]$.

- -18

104. **Найдите наибольшее значение функции** $y=8\ln(x+7)-8x+3$ **на отрезке** $[-6,5;0]$.

- 51

105. **Найдите наименьшее значение функции** $y=9x-\ln(9x)+3$ **на отрезке** $\left[\frac{1}{18};\frac{5}{18}\right]$.

- 4

106. **Найдите наибольшее значение функции** $y=\ln(11x)-11x+9$ **на отрезке** $\left[\frac{1}{22};\frac{5}{22}\right]$.

- 8

107. **Найдите наибольшее значение функции** $y=2x^2-13x+9\ln x+8$ **на отрезке** $\left[\frac{13}{14};\frac{15}{14}\right]$.

- -3

108. **Найдите наименьшее значение функции** $y=2x^2-5x+\ln x-3$ **на отрезке** $\left[\frac{5}{6};\frac{7}{6}\right]$.

- -6

109. **Найдите точку максимума функции** $y=\ln(x+5)-2x+9$.

- -4,5
- -4.5

110. **Найдите точку минимума функции** $y=2x-\ln(x+3)+7$.

- -2,5
- 2.5

111. **Найдите точку минимума функции** $y=3x-\ln(x+3)^3$.

- -2

112. **Найдите точку максимума функции** $y=\ln(x+5)^5-5x$.

- -4

113. **Найдите точку минимума функции** $y = 4x - 4\ln(x+7)$.

- -6

114. **Найдите точку максимума функции** $y = 8\ln(x+7) - 8x + 3$.

- -6

115. **Найдите точку максимума функции** $y = 2x^2 - 13x + 9\ln x + 8$.

- 1

116. **Найдите точку минимума функции** $y = 2x^2 - 5x + \ln x - 3$.

- 1

117. **Найдите наименьшее значение функции** $y = e^{2x} - 6e^x + 3$ **на отрезке** $[1;2]$.

- -6

118. **Найдите точку максимума функции** $y = \ln(x+4)^2 + 2x + 7$.

- -5

119. **Найдите точку максимума функции** $y = 2\ln(x+4)^3 - 8x - 19$.

- -3,25

120. **Найдите точку максимума функции** $y = 0,5x^2 - 7x + 12\ln x + 8$.

- 3

121. **Найдите наименьшее значение функции** $y = 4x^2 - 10x + 2\ln x - 5$ **на отрезке [0,3; 3].**

- -11

122. **Найдите наименьшее значение функции** $y = e^{x-7}(x^2 - 9x + 9)$ **на отрезке [6; 8].**

- -5

123. **Найдите точку максимума функции** $y = 2x^2 - 25x + 39\ln x - 54$.

- 3

124. **Найдите наименьшее значение функции** $y = (x-8)e^{x-7}$ **на отрезке** $[6;8]$.

- -1

125. **Найдите точку минимума функции** $y = (x+16)e^{x-16}$.

- -17

126. **Найдите точку максимума функции** $y=(9-x)e^{x+9}$.

- 8

127. **Найдите точку минимума функции** $y=(3-x)e^{3-x}$.

- 4

128. **Найдите точку максимума функции** $y=(x+16)e^{16-x}$.

- -15

129. **Найдите точку минимума функции** $y=(3x^2-36x+36)e^{x-36}$.

- 10

130. **Найдите точку максимума функции** $y=(3x^2-36x+36)e^{x+36}$.

- 0

131. **Найдите точку максимума функции** $y=(x^2-10x+10)e^{5-x}$.

- 10

132. **Найдите точку максимума функции** $y=(x-2)^2e^{x-6}$.

- 0

133. **Найдите точку минимума функции** $y=(x-2)^2e^{x-5}$.

- 2

134. **Найдите точку максимума функции** $y=(x+6)^2e^{4-x}$.

- -4

135. **Найдите точку минимума функции** $y=(x+3)^2e^{2-x}$.

- -3

136. **Найдите точку минимума функции** $y=(x^2-8x+8)e^{6-x}$.

- 2

137. **Найдите наименьшее значение функции** $y=(8-x)e^{9-x}$ **на отрезке** $[3;10]$.

- -1

138. **Найдите наибольшее значение функции** $y=(8-x)e^{x-7}$ **на отрезке** $[3;10]$.

- 1

139. **Найдите наибольшее значение функции** $y=(x-9)e^{10-x}$ **на отрезке** $[-11;11]$.

- 1

140. **Найдите наименьшее значение функции** $y=(3x^2-36x+36)e^{x-10}$ **на отрезке** $[8;11]$.

- -24

141. **Найдите наибольшее значение функции** $y=(3x^2-36x+36)e^{x}$ **на отрезке** $[-1;4]$.

- 36

142. **Найдите наименьшее значение функции** $y=(x^2-8x+8)e^{2-x}$ **на отрезке** $[1;7]$.

- -4

143. **Найдите наибольшее значение функции** $y=(x^2-10x+10)e^{10-x}$ **на отрезке** $[5;11]$.

- 10

144. **Найдите наименьшее значение функции** $y=(x-2)^2e^{x-2}$ **на отрезке** $[1;4]$.

- 0

145. **Найдите наибольшее значение функции** $y=(x-2)^2e^{x}$ **на отрезке** $[-5;1]$.

- 4

146. **Найдите наименьшее значение функции** $y=(x+3)^2e^{-3-x}$ **на отрезке** $[-5;-1]$.

- 0

147. **Найдите наибольшее значение функции** $y=(x+6)^2e^{-4-x}$ **на отрезке** $[-6;-1]$.

- 4

148. **Найдите точку максимума функции** $y=(x-2)^2(x-4)+5.$

- 2

149. **Найдите точку минимума функции** $y=(x+3)^2(x+5)-1.$

- -3

150. **Найдите наименьшее значение функции** $y=(x+3)^2(x+5)-1$ **на отрезке** $[-4;-1]$.

- -1

151. **Найдите наибольшее значение функции** $y=(x-2)^2(x-4)+5$ **на отрезке** $[1;3]$.

- 5

152. **Найдите наибольшее значение функции** $y=(x+6)^2(x-10)+8$ **на отрезке** $[-14;-3]$.

- 8

153. **Найдите точку максимума функции** $y=-\frac{x^2+289}{x}$.

- 17

154. **Найдите точку минимума функции** $y=-\frac{x^2+1}{x}$.

- -1

155. **Найдите наименьшее значение функции** $y=\frac{x^2+25}{x}$ **на отрезке** $[1;10]$.

- 10

156. **Найдите наибольшее значение функции** $y=\frac{x^2+25}{x}$ **на отрезке** $[-10;\ -1]$.

- -10

157. **Найдите точку максимума функции** $y=\frac{16}{x}+x+3$.

- -4

158. **Найдите точку минимума функции** $y=\frac{25}{x}+x+25$.

- 5

159. **Найдите наименьшее значение функции** $y=x+\frac{36}{x}$ **на отрезке** $[1;\ 9]$.

- 12

160. **Найдите наибольшее значение функции** $y=x+\frac{9}{x}$ **на отрезке** $[-4;-1]$.

- -6

161. **Найдите точку максимума функции** $y=-\frac{x}{x^2+289}$.

- -17

162. **Найдите точку минимума функции** $y=-\frac{x}{x^2+1}$.

- 1

163. **Найдите точку максимума функции** $y=\frac{98}{x}+2x+15$.

- -7

164. **Найдите точку максимума функции** $y=x^3-48x+17$.

- -4

165. **Найдите наименьшее значение функции** $y = x^3 - 27x$ **на отрезке** $[0;4]$.

- -54

166. **Найдите наибольшее значение функции** $y = x^3 - 3x + 4$ **на отрезке** $[-2;0]$.

- 6

167. **Найдите точку максимума функции** $y = x^3 - 3x^2 + 2.$

- 0

168. **Найдите точку минимума функции** $y = x^3 - 3x^2 + 2.$

- 2

169. **Найдите наименьшее значение функции** $y = x^3 - 3x^2 + 2$ **на отрезке** $[1;4]$.

- -2

170. **Найдите наибольшее значение функции** $y = x^3 - 6x^2$ **на отрезке** $[-3;3]$.

- 0

171. **Найдите точку максимума функции** $y = x^3 + 2x^2 + x + 3.$

- -1

172. **Найдите точку минимума функции** $y = x^3 - 2x^2 + x + 3.$

- 1

173. **Найдите наименьшее значение функции** $y = x^3 - 2x^2 + x + 3$ **на отрезке** $[1;4]$.

- 3

174. **Найдите наибольшее значение функции** $y = x^3 + 2x^2 + x + 3$ **на отрезке** $[-4;-1]$.

- 3

175. **Найдите точку максимума функции** $y = x^3 - 5x^2 + 7x - 5.$

- 1

176. **Найдите точку минимума функции** $y = x^3 + 5x^2 + 7x - 5.$

- -1

177. **Найдите наименьшее значение функции** $y = x^3 - x^2 - 40x + 3$ **на отрезке** $[0;4]$.

- -109

178. **Найдите наибольшее значение функции** $y = x^3 + 2x^2 - 4x + 4$ **на отрезке** $[-2;0]$.

- 12

179. **Найдите точку максимума функции** $y = 7 + 12x - x^3$.

- 2

180. **Найдите точку минимума функции** $y = 7 + 12x - x^3$.

- -2

181. **Найдите наименьшее значение функции** $y = 7 + 12x - x^3$ **на отрезке** $[-2;2]$.

- -9

182. **Найдите наибольшее значение функции** $y = 7 + 12x - x^3$ **на отрезке** $[-2;2]$.

- 23

183. **Найдите точку максимума функции** $y = 9x^2 - x^3$.

- 6

184. **Найдите точку минимума функции** $y = 9x^2 - x^3$.

- 0

185. **Найдите наименьшее значение функции** $y = 9x^2 - x^3$ **на отрезке** $[-1;5]$.

- 0

186. **Найдите наибольшее значение функции** $y = 9x^2 - x^3$ **на отрезке** $[2;10]$.

- 108

187. **Найдите точку максимума функции** $y = \frac{x^3}{3} - 9x - 7$.

- -3

188. **Найдите точку минимума функции** $y = \frac{x^3}{3} - 9x - 7$.

- 3

189. **Найдите наименьшее значение функции** $y = \frac{x^3}{3} - 9x - 7$ **на отрезке** $[-3;3]$.

- -25

190. **Найдите наибольшее значение функции** $y=\frac{x^3}{3}-9x-7$ **на отрезке** $[-3;3]$.

- 11

191. **Найдите точку максимума функции** $y=5+9x-\frac{x^3}{3}$.

- 3

192. **Найдите точку минимума функции** $y=5+9x-\frac{x^3}{3}$.

- -3

193. **Найдите наименьшее значение функции** $y=5+9x-\frac{x^3}{3}$ **на отрезке** $[-3;3]$.

- -13

194. **Найдите наибольшее значение функции** $y=5+9x-\frac{x^3}{3}$ **на отрезке** $[-3;3]$.

- 23

195. **Найдите точку минимума функции** $y=x^{\frac{3}{2}}-3x+1$.

- 4

196. **Найдите наименьшее значение функции** $y=x^{\frac{3}{2}}-3x+1$ **на отрезке** $[1;9]$.

- -3

197. **Найдите точку минимума функции** $y=\frac{2}{3}x^{\frac{3}{2}}-2x+1$.

- 4

198. **Найдите наименьшее значение функции** $y=\frac{2}{3}x^{\frac{3}{2}}-3x+1$ **на отрезке** $[1;9]$.

- -8

199. **Найдите точку максимума функции** $y=7+6x-2x^{\frac{3}{2}}$.

- 4

200. **Найдите наибольшее значение функции** $y=3x-2x^{\frac{3}{2}}$ **на отрезке** $[0;4]$.

- 1

201. **Найдите точку максимума функции** $y=-\frac{2}{3}x^{\frac{3}{2}}+3x+1$.

- 9

202. **Найдите наибольшее значение функции** $y=-\frac{2}{3}x^{\frac{3}{2}}+3x+1$ **на отрезке** $[1;9]$.

- 10

203. **Найдите точку минимума функции** $y=x\sqrt{x}-3x+1$.

- 4

204. **Найдите наименьшее значение функции** $y=x\sqrt{x}-3x+1$ **на отрезке** $[1;9]$.

- -3

205. **Найдите точку минимума функции** $y=\frac{2}{3}x\sqrt{x}-2x+1$.

- 4

206. **Найдите наименьшее значение функции** $y=\frac{2}{3}x\sqrt{x}-3x+1$ **на отрезке** $[1;9]$.

- -8

207. **Найдите точку максимума функции** $y=7+6x-2x\sqrt{x}$.

- 4

208. **Найдите наибольшее значение функции** $y=3x-2x\sqrt{x}$ **на отрезке** $[0;4]$.

- 1

209. **Найдите точку максимума функции** $y=-\frac{2}{3}x\sqrt{x}+3x+1$.

- 9

210. **Найдите наибольшее значение функции** $y=-\frac{2}{3}x\sqrt{x}+3x+1$ **на отрезке** $[1;9]$.

- 10

211. **Найдите наибольшее значение функции** $y=x^3-6,5x^2+14x-14$ **на отрезке** $[-4;3]$.

- -3,5

212. **Найдите точку минимума функции** $y=-21x^2-x^3+32$.

- -14

213. **Найдите наибольшее значение функции** x^5-5x^3-20x **на отрезке** $[-6;1]$.

- 48

214. **Найдите наибольшее значение функции** $y = 3x^5 - 20x^3 - 54$ **на отрезке** $[-4;-1]$.

- 10

215. **Найдите наибольшее значение функции** $y = 3 + 27x - x^3$ **на отрезке [−3; 3].**

- 57

216. **Найдите наибольшее значение функции** $y = x^3 - 3x + 4$ **на отрезке** $[-2;0]$.

- 6

217. **Найдите наибольшее значение функции** $y = x^7 + 5x^3 - 16$ **на отрезке** $[-9;1]$.

- -10

218. **Найдите наименьшее значение функции** $y = 15 + 12x + x^3$ **на отрезке [−2; 2].**

- -17

219. **Найдите точку минимума функции** $y = x^{\frac{3}{2}} - 18x + 29$.

- 144

220. **Найдите точку минимума функции** $y = x^{\frac{3}{2}} - 21x + 11$.

- 196

4.2.3.7. Первообразная функции, ее применение

Тест:

1. **Функция F(x) = -0,5 cos 2x + C представляет собой множество всех первообразных для функции:**

- f(x) = -sin 2x
- f(x) = sin 2x
- f(x) = – 0,5sin 2x
- f(x) = 0,5sin 2x

2. **Функция F(x) = 2 ln(0,5x-1) является одной из первообразных функции:**

- f(x) =2/x
- f(x) =1/(0,5x-1)
- f(x) =2/(0,5x-1)
- f(x) = ln(0,5x-1)

3. **Укажите первообразную функции f(x) = cos x, график которой проходит через точку (0;1):**

- ○ F(x) = sin x – 1
- ○ F(x) = sin x+1
- ● F(x) = sin x
- ○ F(x) = –sin x+1

4. **Найдите общий вид первообразной для функции f(x) =** $\frac{1}{2\sqrt{x+1}}+\frac{1}{x}$

- ○ $\frac{2}{\sqrt{x+1}} + \ln|x| + C$
- ○ $-\sqrt{x+1} + \ln|x| + C$
- ○ $-2\sqrt{x+1} + \ln|x| + C$
- ● $\sqrt{x+1} + \ln|x| + C$
- ● $2\sqrt{x+1} + \ln|x| + C$

5. **Укажите первообразную функции f(x) = 2x + 4x^3 – 1**

- ● $x^2 + x^4 - x$
- ○ $2x^2 + 4x^4$
- ○ $2 + 12x^2$
- ○ x^2+x^4

6. **Укажите первообразную функции f(x) = 3x^2 + 2x -4**

- ● $x^3+ x^2 - 4x$
- ○ $6x+ 2$
- ○ $x^3+ x^2$
- ○ $x^2+ x - 4x$

7. **Найдите неопределенный интеграл от функции f(x)=(3x+1)^5**

- ○ $\frac{(3x+1)^6}{6}+C;$
- ○ $\left(\frac{3x^2}{2}+x\right)^5+C;$
- ● $\frac{(3x+1)^6}{18}+C;$
- ○ $5(3x+1)^4+C;$

8. **Множество первообразных функции** $f(x)=3x^2-2x+4$ **имеет вид:**

- ○ x^3-x^2+4+C
- ● x^3-x^2+4x+C

- ○ $6x-2$
- ○ $6x-2$ +C

9. **Чему равен определенный интеграл от функции f(x)=x^3+2x на интервале от a=-1 до b=1?**

- ● 0

10. **Площадь фигуры, ограниченной линиями** $y=4-x^2, y=x+2$**, равна**

- ● 4,5

11. **Найдите неопределенный интеграл от функции f(x)=(1-4x)^3**

- ○ $\frac{(1-4x)^3}{4}+C;$
- ○ $(x-2x^2)^4+C;$
- ○ $3(1-4x)^2+C;$
- ● $-\frac{(1-4x)^4}{16}+C;$

12. **Множество первообразных функции** $f(x)=5x^4-8x+1$ **имеет вид**

- ○ x^5-4x^2+1+C
- ● x^5-4x^2+x+C
- ○ $20x^3-8$
- ○ $20x^3-8$+C

13. **Чему равен определенный интеграл от функции f(x)=3x^2+4x на интервале от a до b, если a=-2, b=1?**

- ● 8

14. **Площадь фигуры, ограниченной линиями** $y=4x-x^2, y=4-x$**, равна**

- ● 4,5

15. **Площадь криволинейной трапеции, ограниченной сверху графиком функции y = 2x на [0;3]равна (в кв.ед.):**

- ● 9

16. **Найдите площадь фигуры, ограниченной заданными линиями** $y=0, x=e, x=e^2, y=\frac{2}{x}$ **(в кв.ед.)**

- ● **2**

17. **Найдите площадь фигуры, ограниченной заданными линиями**$y=0, x=1, x=e, y=\frac{1}{x}$**.**

- **1**

18. **Найти все первообразные функции f(x) = 2(2x + 5)^4**

- $\frac{1}{5}(2x+5)^5+c$
- $\frac{2}{5}(2x+5)^5+c$
- $\frac{4}{5}(2x+5)^5+c$

19. **Для функции y = –3 sinx найдите первообразную, график которой проходит через точку M(0;10)**

- –3cosx + 13
- 3cosx+7
- –3sinx + 10
- 5cosx + 1

20. **Для функции y = 3sinx найдите первообразную, график которой проходит через точку M(0;10)**

- -3cosx+13
- 3cosx + 7
- –3sinx + 10
- 3sinx + 10

21. **Определите функцию, для которой $F(x) = x^2 - sin2x - 1$ является первообразной:**

- $f(x)=\frac{x^3}{3}+\cos 2x+x$
- $f(x)=2x-2\cos 2x$
- $f(x)=2x+\frac{1}{2}\cos 2x$
- $f(x)=\frac{x^3}{3}+\frac{1}{2}\cos 2x+x$

22. **Найдите первообразную для функции $f(x) = 4x^3 + cosx$.**

- $F(x)=12x^2-\sin x+c$
- $F(x)=4x^3+\sin x+c$
- $F(x)=x^4-\sin x+c$
- $F(x)=x^4+\sin x+c$

23. **Для функции f(x) = x^2 найдите первообразную F, принимающую заданное значение в заданной точке F (- 1) = 2**

- ● $F(x)\frac{x^3}{3}+2\frac{1}{3}$
- ○ $F(x)=2x+2\frac{1}{3}$
- ○ $F(x)=-\frac{x^3}{3}+2\frac{1}{3}$
- ○ $F(x)=\frac{x^3}{3}-2\frac{1}{3}$

24. **Найдите площадь фигуры, ограниченной линиями y = $\sqrt{x}$ и y = $\frac{1}{2}$x**

- ○ 2
- ● $1\frac{1}{3}$
- ○ $2\frac{2}{3}$
- ○ $1\frac{2}{3}$

25. **Определите функцию, для которой F(x) = – cos $\frac{x}{2}$ - x^3 + 4 является первообразной:**

- ○ $f(x)=-\sin\frac{x}{2}-3x^2$
- ● $f(x)=\frac{1}{2}\sin\frac{x}{2}-3x^2$
- ○ $f(x)=-\frac{1}{2}\sin\frac{x}{2}-3x^2$
- ○ $f(x)=2\sin\frac{x}{2}-3x^2$

26. **Найдите первообразную для функции f(x) = x^2 – sinx**

- ○ $F(x)=\frac{x^3}{3}-\cos x+c$
- ○ F(x) = 2x – cosx + c
- ● $F(x)=\frac{x^3}{3}+\cos x+c$
- ○ $F(x)=\frac{x^3}{3}+\sin x+c$

27. **Для функции f(x) = 2x - 2 найдите первообразную F, график которой проходит через точку A(2;1)**

- ○ $F(x) = -x^2 - 2x - 1$
- ○ $F(x) = x^2 + 2x + 2$
- ○ $F(x) = 2x^2 - 2$
- ● $F(x) = x^2 - 2x + 1$

28. **Найдите площадь криволинейной трапеции, ограниченной линиями $y = 2x^2$, $y = 0$, $x = 2$**

- ○ $5\frac{2}{3}$
- ○ $2\frac{1}{3}$
- ● $5\frac{1}{3}$
- ○ $2\frac{2}{3}$

29. **Выберите первообразную для функции** $f(x) = 4x - 1$.

- ○ $F(x) = 16x^2 - x$
- ○ $F(x) = 2x^2$
- ● $F(x) = 2x^2 - x + 1$
- ○ $F(x) = 16x^2$

30. **Какая из данных функций не является первообразной для функции** $f(x) = \sin 2x$ **?**

- ○ $F(x) = -\frac{1}{2}\cos 2x$
- ○ $F(x) = 2 - \frac{1}{2}\cos 2x$
- ● $F(x) = -2\cos 2x$
- ○ $F(x) = 4 - \frac{1}{2}\cos 2x$

31. **A7. Найдите площадь фигуры, ограниченной линиями** $y = \sin x,\ \ y = 0,\ x = 0,\ x = \pi$.

- ○ π

- ○ 0
- ○ 1
- ● 2

32. **Найдите площадь фигуры, изображенной на рисунке** 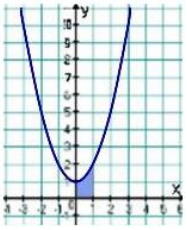

- ○ $\frac{2}{3}$
- ● $\frac{4}{3}$
- ○ 1
- ○ $\frac{5}{3}$

33. **Найдите площадь фигуры, изображенной на рисунке** 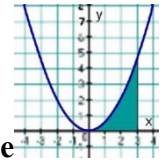

- ○ $\frac{7}{3}$
- ○ $\frac{10}{3}$
- ● $\frac{9}{2}$
- ○ $\frac{7}{2}$

34. **Найдите площадь фигуры, изображенной на рисунке** 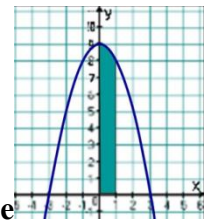

- ● $\frac{26}{3}$

- $\frac{25}{3}$
- 8
- $\frac{29}{3}$

35. **Выберите первообразную для функции** $f(x) = 2 - x$.

- $F(x) = 2x - 2x^2$
- $F(x) = -0,5x^2 + 2x + 1$
- $F(x) = 2 - x^2$
- $F(x) = -0,5x^2$

36. **Какая из данных функций не является первообразной для функции** $f(x) = \cos 3x$**?**

- $F(x) = 2 + \frac{1}{3}\sin 3x$
- $F(x) = \frac{1}{3}\sin 3x$
- $F(x) = 2 - \frac{1}{3}\sin 3x$
- $F(x) = 4 + \frac{1}{3}\sin 3x$

37. **Найдите площадь фигуры, ограниченной линиями**

$y = \cos x,\ \ y = 0,\ x = 0,\ x = \frac{\pi}{2}$.

- π
- 0
- 1
- 2

38.

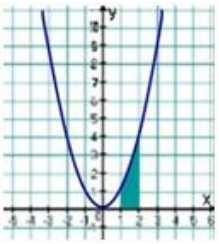

Найдите площадь фигуры, изображенной на рисунке

- ○ $\frac{5}{3}$
- ○ 3
- ○ $\frac{7}{2}$
- ● $\frac{7}{3}$

39. **Найдите площадь фигуры, изображенной на рисунке** 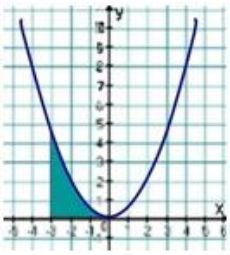

- ○ $\frac{7}{3}$
- ○ $\frac{10}{3}$
- ○ $\frac{7}{2}$
- ● $\frac{9}{2}$

40. **Найдите площадь фигуры, изображенной на рисунке** 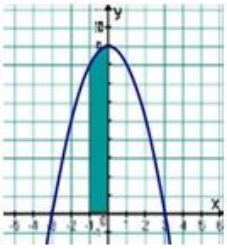

- ○ $\frac{25}{3}$
- ● $\frac{26}{3}$
- ○ $\frac{29}{3}$
- ○ 8

41. **Функция $F(x) = 7sinx + 10x^4$ является первообразной для функции**

- ○ $f(x) = 7cosx + 40x^3$
- ● $f(x) = -7cosx + 40x^3$
- ○ $f(x) = -7cosx + 2x^5$
- ○ $f(x) = 7cosx + 2x^5$

42. **Надите общий вид первообразных для функции $f(x) = 3x^2 - x^4 + \frac{1}{x^2}$**

- ● $F(x) = x^3 - \frac{x^5}{5} - \frac{1}{x} + c$
- ○ $F(x) = 6 - 4x^3 - \frac{2}{x^3} + c$
- ○ $F(x) = 3x^2 - \frac{x^5}{5} - \frac{1}{x}$
- ○ $F(x) = 3x^2 - \frac{x^5}{5} - \frac{1}{3x^3} + c$

43. **Для функции $f(x) = 3x^2 - 6x$найдите первообразную, график которо проходи через точку $M(2; 5)$**

- ○ $F(x) = x^3 - 3x^2$
- ● $F(x) = x^3 - 3x^2 + 9$
- ○ $F(x) = 9$
- ○ $F(x) = 6x - 6$

44. **Найдите первообразную функции $f(x) = 3x^2 - 2x + 4$, график которой проходит через точку$A(-1; 1)$**

- ● $F(x) = x^3 - x^2 + 4x + 7$
- ○ $F(x) = 6x - 2$
- ○ $F(x) = x^3 - x^2 + 4$
- ○ $F(x) = x^3 - x^2 + 3$

45. **Найдите площадь фигуры, ограниченной линией $y = 1 - x^3$ и осью Ox**

- ● $\frac{3}{4}$
- ○ $\frac{1}{4}$
- ○ $1\frac{1}{4}$
- ○ 3

46. **Найдите площадь фигуры, ограниченной линиями $y = 2 - x^3, x = -1, x = 1$**

- ● 4

47. **Найдите площадь фигуры, ограниченной линиями $y = -x^2 - 4x, x = -3, x = 1$**

- ● $6\frac{1}{3}$

- ○ $7\frac{1}{3}$
- ○ $-\frac{20}{3}$

48. **Вычислите площадь зашрихованной фигуры** 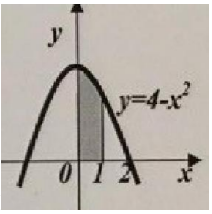

- ○ $\frac{1}{3}$
- ● $5\frac{1}{3}$
- ○ 4
- ○ $6\frac{1}{3}$
- ○ $7\frac{1}{3}$

49. **Вычислите площадь зашрихованной фигуры** 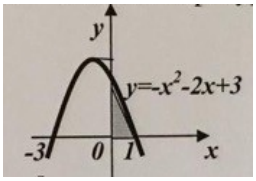

- ○ $2\frac{1}{3}$
- ● $1\frac{2}{3}$
- ○ 4
- ○ $\frac{1}{3}$
- ○ $7\frac{1}{3}$

50. **Найдите первообразную функции $f(x) = 3x^2 + 2x - 3$, график которой проходит через точку $A(1; -2)$**

- ● $F(x) = x^3 + x^2 - 3x - 1$
- ○ $F(x) = 6x - 2$
- ○ $F(x) = x^3 + x^2 - 3x + 3$
- ○ $F(x) = x^3 + x^2 - 3\mathrm{x} - 5$

51. **Укажите формулу, по которо можно вычислить площадь заштрихованной фигуры, изображенной на рисунке** 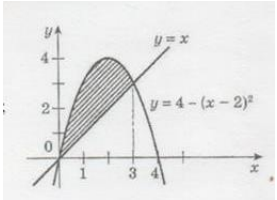

- ● $\int_0^3 (4 - (x-2)^2 - x)dx$

- $\int_0^3 (4-(x-2)^2)dx$
- $-\int_0^3 ((x-2)^2-x)dx$
- $\int_0^3 (x-4-(x-2)^2)dx$
- $\int_0^3 ((x-1)^2-x)dx$

52. **Найдите какую-либо первообразную функции** $y = \frac{3}{4x^2}$

- $1 - \frac{3}{4x^2}$
- $3 + \frac{3}{4x}$
- $5 - \frac{3}{4x}$
- $4 + \frac{3}{4x^3}$

53. **Для функции y = –3 sinx найдите первообразную, график которой проходит через точку M(0;10)**

- –3cosx + 13
- 3cosx + 7
- –3sinx + 10
- 5cosx + 1

54. **Выберите первообразную для функции** $f(x) = 4x - 1$.

- $F(x) = 16x^2 - x$
- $F(x) = 2x^2$
- $F(x) = 2x^2 - x + 1$
- $F(x) = 16x^2$

55. **Какая из данных функций не является первообразной для функции** $f(x) = \sin 2x$ **?**

- $F(x) = -\frac{1}{2}\cos 2x$
- $F(x) = 2 - \frac{1}{2}\cos 2x$
- $F(x) = -2\cos 2x$
- $F(x) = 4 - \frac{1}{2}\cos 2x$

56. **Найдите площадь фигуры, ограниченной линиями** $y = \sin x,\ \ y = 0,\ x = 0,\ x = \pi$

- 2

57. **Какая из данных функций не является первообразной для функции** $f(x) = \cos 3x$**?**

- $F(x) = 2 + \frac{1}{3}\sin 3x$
- $F(x) = \frac{1}{3}\sin 3x$
- $F(x) = 2 - \frac{1}{3}\sin 3x$
- $F(x) = 4 + \frac{1}{3}\sin 3x$

58. **Найдите первообразную F функции f(x) = 3x^2 + 4x^3, если F(2) = 15**

- F(x) = x^3 + x^4 - 9
- F(x) = x^3 + 2x^4 - 25
- F(x) = x^4 + 2x^3 - 17
- F(x) = 2x^3 +2 x^4 – 33

59. 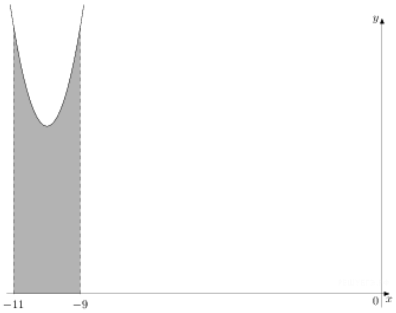

На рисунке изображён график некоторой функции $y = f(x)$**. Функция** $F(x) = x^3 + 30x^2 + 305x - \frac{7}{5}$ **— одна из первообразных функции** $f(x)$**. Найдите площадь закрашенной фигуры.**

- 12

60. 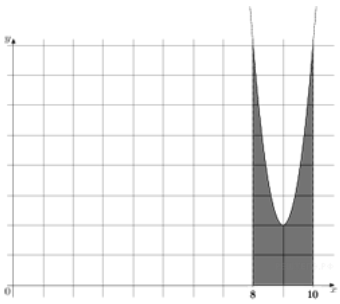

На рисунке изображён график некоторой функции $y = f(x)$. **Функция** $F(x) = 2x^3 - 54x^2 + 488x - \frac{5}{4}$ **— одна из первообразных функции** $f(x)$. **Найдите площадь закрашенной фигуры.**

- 8

61. 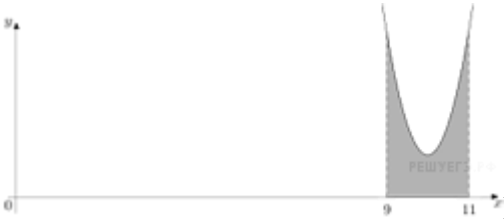

На рисунке изображён график некоторой функции $y = f(x)$. **Функция** $F(x) = x^3 - 30x^2 + 301x - \frac{1}{9}$ **— одна из первообразных функции** $f(x)$. **Найдите площадь закрашенной фигуры.**

- 4

62. 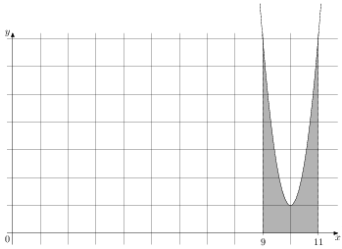

На рисунке изображён график функции $y = f(x)$. **Функция** $F(x) = 2x^3 - 60x^2 + 601x - \frac{12}{7}$ **— одна из первообразных функции** $f(x)$. **Найдите площадь закрашенной фигуры.**

- 6

63. 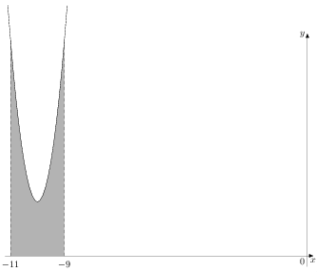

На рисунке изображён график некоторой функции $y = f(x)$. **Функция** $F(x) = 2x^3 + 60x^2 + 602x - \frac{5}{4}$ **— одна из первообразных функции** $f(x)$. **Найдите площадь закрашенной фигуры.**

- 8

64. 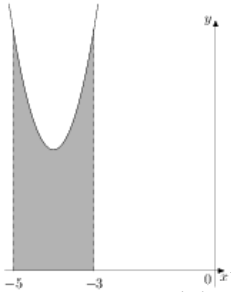

На рисунке изображён график некоторой функции $y = f(x)$. **Функция** $F(x) = x^3 + 12x^2 + 51x - 3$ **— одна из первообразных функции** $f(x)$. **Найдите площадь закрашенной фигуры.**

- 8

65. 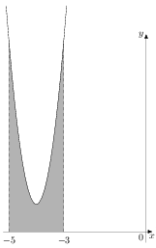

На рисунке изображён график некоторой функции $y = f(x)$. **Функция** $F(x) = 2x^3 + 24x^2 + 97x - \frac{20}{3}$ **— одна из первообразных функции** $f(x)$. **Найдите площадь закрашенной фигуры.**

- 6

66. 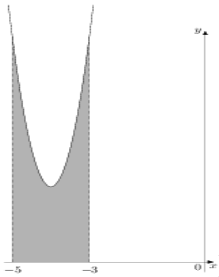

На рисунке изображён график некоторой функции $y = f(x)$. **Функция** $F(x) = 2x^3 + 24x^2 + 99x - \frac{7}{4}$ **— одна из первообразных функции** $f(x)$. **Найдите площадь закрашенной фигуры.**

- 81

67. 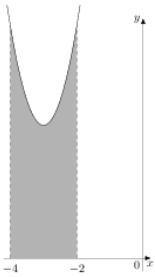

На рисунке изображён график некоторой функции $y = f(x)$. **Функция** $F(x) = x^3 + 9x^2 + 31x - 1$ **— одна из первообразных функции** $f(x)$. **Найдите площадь закрашенной фигуры.**

- 1

68. 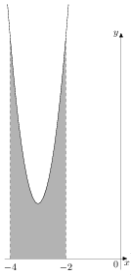

На рисунке изображён график некоторой функции $y = f(x)$.

Функция $F(x) = 2x^3 + 18x^2 + 56x - \frac{1}{12}$ **— одна из первообразных функции** $f(x)$. **Найдите площадь закрашенной фигуры.**

- 8

69. 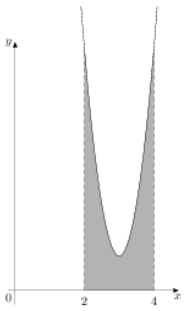

На рисунке изображён график некоторой функции $y = f(x)$.

Функция $F(x) = 2x^3 - 18x^2 + 55x - \frac{17}{7}$ **— одна из первообразных функции** $f(x)$. **Найдите площадь закрашенной фигуры.**

- 3

70. 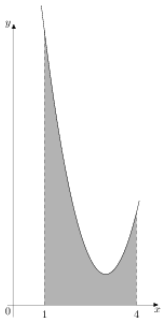

На рисунке изображён график некоторой функции $y = f(x)$.

Функция $F(x) = \frac{2}{3}x^3 - 6x^2 + 19x - 2$ **— одна из первообразных функции** $f(x)$. **Найдите площадь закрашенной фигуры.**

- 9

71. 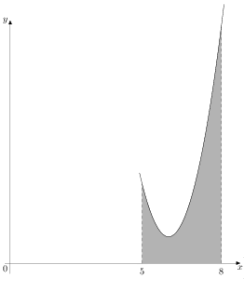

На рисунке изображён график некоторой функции $y = f(x)$. **Функция** $F(x) = \frac{2}{3}x^3 - 12x^2 + 73x - 13$ **— одна из первообразных функции** $f(x)$. **Найдите площадь закрашенной фигуры.**

- 6

72. 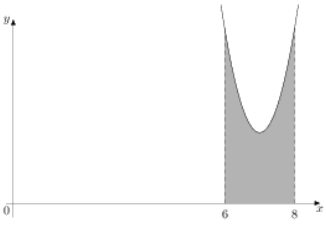

На рисунке изображён график некоторой функции $y = f(x)$. **Функция** $F(x) = x^3 - 21x^2 + 149x - \frac{19}{10}$ **— одна из первообразных функции** $f(x)$. **Найдите площадь закрашенной фигуры.**

- 6

73. 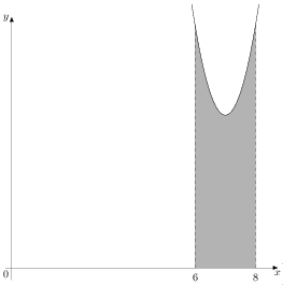

На рисунке изображён график некоторой функции $y = f(x)$. **Функция** $F(x) = x^3 - 21x^2 + 152x - \frac{18}{11}$ **— одна из первообразных функции** $f(x)$. **Найдите площадь закрашенной фигуры.**

- 1

74. 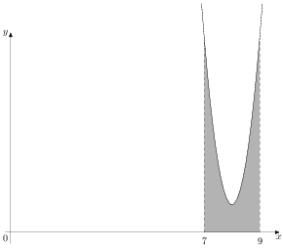

На рисунке изображён график некоторой функции $y = f(x)$. **Функция** $F(x) = 2x^3 - 48x^2 + 385x - \frac{1}{3}$ **— одна из первообразных функции** $f(x)$. **Найдите площадь закрашенной фигуры.**

- 6

75. 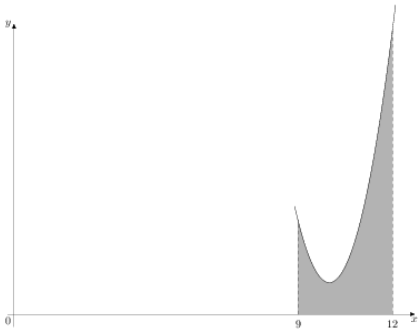

На рисунке изображён график некоторой функции $y = f(x)$. Функция $F(x) = \frac{2}{3}x^3 - 20x^2 + 201x - \frac{5}{9}$ — одна из первообразных функции $f(x)$. Найдите площадь закрашенной фигуры.

- 9

76. 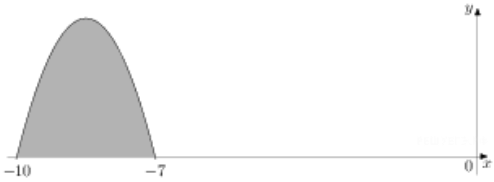

На рисунке изображён график некоторой функции $y = f(x)$. Функция $F(x) = -\frac{4}{9}x^3 - \frac{34}{3}x^2 - \frac{280}{3}x - \frac{18}{5}$ — одна из первообразных функции $f(x)$. Найдите площадь закрашенной фигуры.

- 6

77. 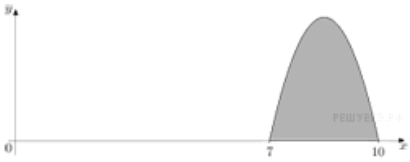

На рисунке изображён график некоторой функции $y = f(x)$. Функция $F(x) = -\frac{1}{2}x^3 + \frac{51}{4}x^2 - 105x - 3$ — одна из первообразных функции $f(x)$. Найдите площадь закрашенной фигуры.

- 6,75
- 6.75

78. 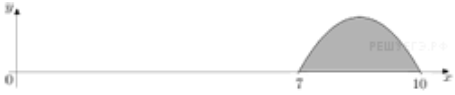

На рисунке изображён график некоторой функции $y = f(x)$. Функция $F(x) = -\frac{1}{5}x^3 + \frac{51}{10}x^2 - 42x - \frac{7}{11}$ — одна из первообразных функции $f(x)$. Найдите площадь закрашенной фигуры.

- 2,7
- 2.7

79. 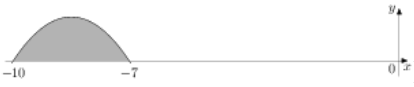

На рисунке изображён график некоторой функции $y = f(x)$. **Функция** $F(x) = -\frac{1}{6}x^3 - \frac{17}{4}x^2 - 35x - \frac{5}{11}$ **— одна из первообразных функции** $f(x)$. **Найдите площадь закрашенной фигуры.**

- 2,25
- 2.25

80. 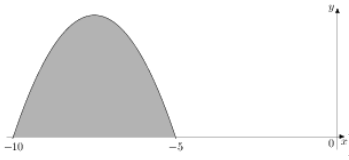

На рисунке изображён график некоторой функции $y = f(x)$. **Функция** $F(x) = -\frac{1}{5}x^3 - \frac{9}{2}x^2 - 30x - \frac{11}{8}$ **— одна из первообразных функции** $f(x)$. **Найдите площадь закрашенной фигуры.**

- 12,5
- 12.5

81. 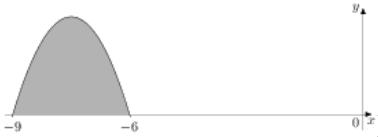

На рисунке изображён график некоторой функции $y = f(x)$. **Функция** $F(x) = -\frac{11}{30}x^3 - \frac{33}{4}x^2 - \frac{297}{5}x - \frac{1}{2}$ **— одна из первообразных функции** $f(x)$. **Найдите площадь закрашенной фигуры.**

- 4,95
- 4.95

82. 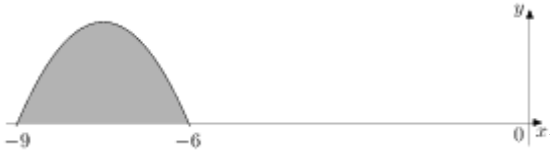

На рисунке изображён график некоторой функции $y = f(x)$. **Функция** $F(x) = -\frac{7}{27}x^3 - \frac{35}{6}x^2 - 42x - \frac{7}{4}$ **— одна из первообразных функции** $f(x)$. **Найдите площадь закрашенной фигуры.**

- 1

83. 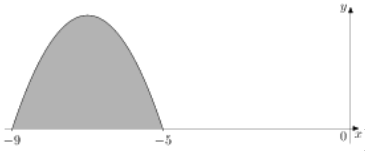

На рисунке изображён график некоторой функции $y = f(x)$. **Функция** $F(x) = -\frac{1}{4}x^3 - \frac{21}{4}x^2 - \frac{135}{4}x - \frac{13}{2}$ **— одна из первообразных функции** $f(x)$. **Найдите площадь закрашенной фигуры.**

- 8

84. 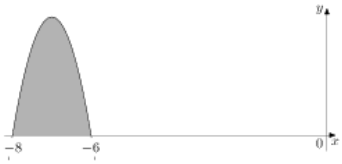

На рисунке изображён график некоторой функции $y = f(x)$. Функция $F(x) = -x^3 - 21x^2 - 144x - \frac{11}{4}$ — одна из первообразных функции $f(x)$. Найдите площадь закрашенной фигуры.

- 4

85. 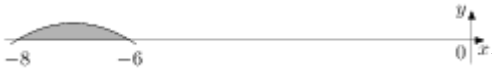

На рисунке изображён график некоторой функции $y = f(x)$. Функция $F(x) = -\frac{1}{10}x^3 - \frac{21}{10}x^2 - \frac{72}{5}x - \frac{4}{3}$ — одна из первообразных функции $f(x)$. Найдите площадь закрашенной фигуры.

- 0,4
- 0.4

86. 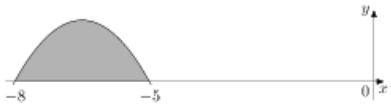

На рисунке изображён график некоторой функции $y = f(x)$. Функция $F(x) = -\frac{1}{5}x^3 - \frac{39}{10}x^2 - 24x - \frac{7}{6}$ — одна из первообразных функции $f(x)$. Найдите площадь закрашенной фигуры.

- 2,5
- 2.5

87. 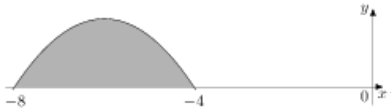

На рисунке изображён график некоторой функции $y = f(x)$. Функция $F(x) = -\frac{1}{8}x^3 - \frac{9}{4}x^2 - 12x - \frac{9}{2}$ — одна из первообразных функции $f(x)$. Найдите площадь закрашенной фигуры.

- 4

88. 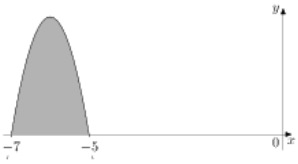

На рисунке изображён график некоторой функции $y = f(x)$. Функция $F(x) = -x^3 - 18x^2 - 105x - 20$ — одна из первообразных функции $f(x)$. Найдите площадь закрашенной фигуры.

- 1

89. 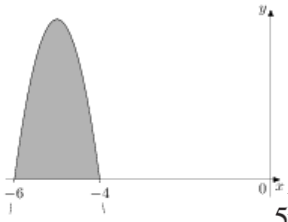

На рисунке изображён график некоторой функции $y = f(x)$. **Функция** $F(x) = -\frac{5}{4}x^3 - \frac{75}{4}x^2 - 90x - 10$ **— одна из первообразных функции** $f(x)$. **Найдите площадь закрашенной фигуры.**

- 5

90. 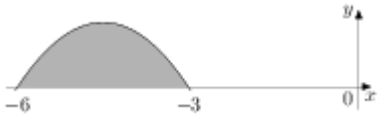

На рисунке изображён график некоторой функции $y = f(x)$. **Функция** $F(x) = -\frac{1}{6}x^3 - \frac{9}{4}x^2 - 9x - \frac{5}{2}$ **— одна из первообразных функции** $f(x)$. **Найдите площадь закрашенной фигуры.**

- 2,25
- 2.25

91. 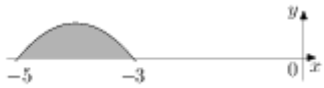

На рисунке изображён график некоторой функции $y = f(x)$. **Функция** $F(x) = -\frac{1}{5}x^3 - \frac{12}{5}x^2 - 9x - \frac{3}{5}$ **— одна из первообразных функции** $f(x)$. **Найдите площадь закрашенной фигуры.**

- 0,8

92. 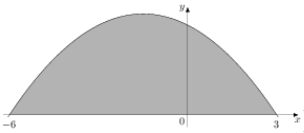
На рисунке изображён график некоторой функции $y = f(x)$. **Функция** $F(x) = -\frac{1}{18}x^3 - \frac{1}{4}x^2 + 3x - \frac{4}{11}$ **— одна из первообразных функции** $f(x)$. **Найдите площадь закрашенной фигуры.**

- 20,25
- 20.25

93. 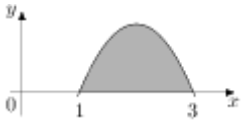

На рисунке изображён график некоторой функции $y = f(x)$. **Функция** $F(x) = -\frac{2}{5}x^3 + \frac{12}{5}x^2 - \frac{18}{5}x - 8$ **— одна из первообразных функции** $f(x)$. **Найдите площадь закрашенной фигуры.**

- 1,6
- 1.6

94. 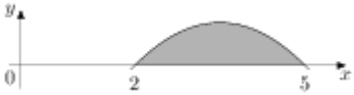

На рисунке изображён график некоторой функции $y = f(x)$. Функция $F(x) = -\frac{1}{9}x^3 + \frac{7}{6}x^2 - \frac{10}{3}x - \frac{10}{9}$ — одна из первообразных функции $f(x)$. Найдите площадь закрашенной фигуры.

- 1,5
- 1.5

95. 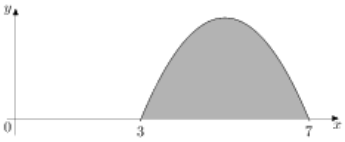

На рисунке изображён график некоторой функции $y = f(x)$. Функция $F(x) = -\frac{1}{5}x^3 + 3x^2 - \frac{63}{5}x - \frac{16}{3}$ — одна из первообразных функции $f(x)$. Найдите площадь закрашенной фигуры.

- 6,4
- 6.4

96. 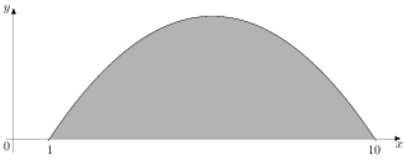

На рисунке изображён график некоторой функции $y = f(x)$. Функция $F(x) = -\frac{1}{18}x^3 + \frac{11}{12}x^2 - \frac{5}{3}x - 15$ — одна из первообразных функции $f(x)$. Найдите площадь закрашенной фигуры.

- 20,25
- 20.25

97. 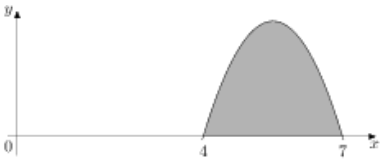

На рисунке изображён график некоторой функции $y = f(x)$. Функция $F(x) = -\frac{11}{30}x^3 + \frac{121}{20}x^2 - \frac{154}{5}x - \frac{7}{3}$ — одна из первообразных функции $f(x)$. Найдите площадь закрашенной фигуры.

- 4,95

98. 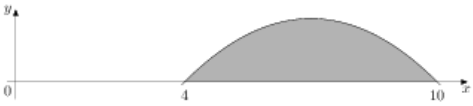

На рисунке изображён график некоторой функции $y = f(x)$. Функция $F(x) = -\frac{1}{18}x^3 + \frac{7}{6}x^2 - \frac{20}{3}x - \frac{1}{4}$ — одна из первообразных функции $f(x)$. Найдите площадь закрашенной фигуры.

- -5864

99. 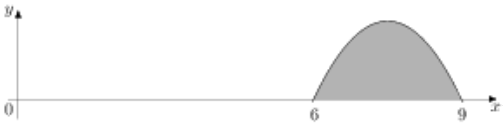

На рисунке изображён график некоторой функции $y = f(x)$. **Функция** $F(x) = -\frac{7}{30}x^3 + \frac{21}{4}x^2 - \frac{189}{5}x - \frac{7}{9}$ **— одна из первообразных функции** $f(x)$. **Найдите площадь закрашенной фигуры.**

- 23

100. 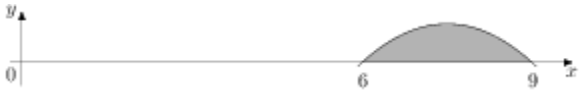

На рисунке изображён график некоторой функции $y = f(x)$. **Функция** $F(x) = -\frac{1}{10}x^3 + \frac{9}{4}x^2 - \frac{81}{5}x - \frac{5}{2}$ **— одна из первообразных функции** $f(x)$. **Найдите площадь закрашенной фигуры.**

- 1,35
- 1.35

101. 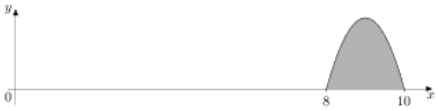

На рисунке изображён график некоторой функции $y = f(x)$. **Функция** $F(x) = -\frac{3}{5}x^3 + \frac{81}{5}x^2 - 144x - \frac{6}{11}$ **— одна из первообразных функции** $f(x)$. **Найдите площадь закрашенной фигуры.**

- 2,4
- 2.4

102. 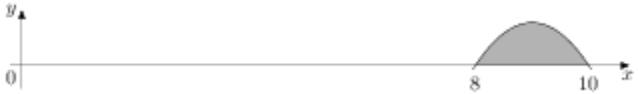

На рисунке изображён график некоторой функции $y = f(x)$. **Функция** $F(x) = -\frac{1}{4}x^3 + \frac{27}{4}x^2 - 60x - 1$ **— одна из первообразных функции** $f(x)$. **Найдите площадь закрашенной фигуры.**

- 1

4.2.3.9. Координаты и векторы

Тест:

1. **Даны точки A(4; 5; 1) и B(0; 9; -8). Чему равна длина отрезка AB?**

- $\sqrt{113}$
- $\sqrt{42}$
- $\sqrt{32}$
- $\sqrt{81}$

- ○ $2\sqrt{32}$

2. **Укажите пару коллинеарных векторов:**

- ○ $\vec{a}(1;4;5)$ и $\vec{b}(0;8;-1)$
- ● $\vec{a}(2;8;-1)$ и $\vec{b}(4;16;-2)$
- ○ $\vec{a}(0;0;0)$ и $\vec{b}(8;4;3)$
- ○ $\vec{a}(1;2;2)$ и $\vec{b}(-1;2;2)$
- ○ $\vec{a}(1;-3;4)$ и $\vec{b}(4;-3;1)$

3. **Вектор $\vec{m}(4;-8;6)$ ортогонален вектору $\vec{n}$. Укажите координаты вектора $\vec{n}$:**

- ○ $\vec{n}(-1;-2;-3)$
- ○ $\vec{n}(1;2;3)$
- ○ $\vec{n}(-2;2;4)$
- ● $\vec{n}(2;-2;-4)$
- ○ $\vec{n}(-2;-2;4)$

4. **Вычислить координаты середины отрезка AB, если A(-10; 2; 3) и B(0; 16; -7).**

- ○ $(5;-8;2)$
- ● $(-5;9;-2)$
- ○ $(-5;8;2)$
- ○ $(5;9;-2)$
- ○ $(-10;14;-4)$

5. **Чему равен модуль вектора $\overrightarrow{MN}$, если M$\left(\sqrt{3};\sqrt{2};\sqrt{5}\right)N\left(2\sqrt{3};3\sqrt{2};\sqrt{5}\right)$**

- ○ $\sqrt{5}$
- ○ $\sqrt{13}$
- ● $\sqrt{11}$
- ○ $\sqrt{\sqrt{3}+\sqrt{2}}$
- ○ $\sqrt{2}+\sqrt{3}$

6. **Вычислить скалярное произведение векторов** $\vec{a}(2;-1{,}5;4)$ **и** $\vec{b}(-3{,}5;2;0)$

- -10

7. **Даны векторы** $\vec{a}(\frac{3}{5};\frac{1}{3};1)$ **и** $\vec{b}(\frac{1}{4};\frac{3}{8};\frac{1}{2})$**. Вычислить координаты вектора** $\vec{m}=15\vec{a}-8\vec{b}$**.**

- $(\frac{7}{15};\frac{2}{15};\frac{11}{15})$
- $(\frac{7}{8};-\frac{1}{8};10)$
- $(-3;-15;-5)$
- $(-3;2;7)$
- $(7;2;11)$

8. **Даны точки A(0; 18; -1) и B(4; 13; 0). Чему равна длина отрезка AB?**

- $\sqrt{113}$
- $\sqrt{42}$
- $\sqrt{32}$
- $\sqrt{81}$
- $2\sqrt{32}$

9. **Укажите пару коллинеарных векторов:**

- $\vec{a}(1;4;5)$ и $\vec{b}(0;8;-1)$
- $\vec{a}(2;8;-1)$ и $\vec{b}(4;16;-2)$
- $\vec{a}(0;0;0)$ и $\vec{b}(8;4;3)$
- $\vec{a}(1;2;2)$ и $\vec{b}(-1;2;2)$
- $\vec{a}(1;-3;4)$ и $\vec{b}(2;-6;8)$

10. **Вектор** $\vec{m}(-1;-4;3)$ **ортогонален вектору** $\vec{n}$**. Укажите координаты вектора** $\vec{n}$**:**

- $\vec{n}(-1;-2;-3)$
- $\vec{n}(1;2;3)$

- $\vec{n}(-2;2;4)$
- $\vec{n}(2;-2;4)$
- $\vec{n}(-2;-2;4)$

11. **Вычислить координаты середины отрезка АВ, если А(-5;1; 10) и В(-5; 15; -14).**

- $(5;-8;2)$
- $(-5;8;-2)$
- $(-5;8;2)$
- $(5;9;-2)$
- $(-10;14;-4)$

12. **Вычислите координаты середины отрезка АВ, если $A(1;-1;3), B(3;-1;1)$**

- (2;-1;2)
- (2;1;2)
- (-2;-1;2)
- (-2;1;2)

13. **Чему равен модуль вектора $\overrightarrow{MN}$, если М$\left(2\sqrt{3};3\sqrt{2};\sqrt{5}\right)N\left(\sqrt{3};\sqrt{2};0\right)$**

- 4
- $\sqrt{7}$
- $\sqrt{11}$
- $\sqrt{15}$
- $\sqrt{2}+\sqrt{3}$

14. **При каком положительном *n* векторы $\overline{(2n+2;1;2)}$ и $\overline{(n;0;-2)}$ ортогональны?**

- -2; 1
- -2
- 2
- 1; 2
- 1

15. **Вычислить скалярное произведение векторов $\vec{a}(1;-1,5;8)$ и $\vec{b}(5;2;1,5)$:**

- 14

16. **Даны векторы** $\vec{a}(3;-3;5)$ **и** $\vec{b}(3;0;5)$**. Вычислить координаты вектора** $\vec{m}=5\vec{a}-6\vec{b}$**.**

- ○ $(\frac{7}{15};\frac{2}{15};\frac{11}{15})$
- ○ $(\frac{7}{8};-\frac{1}{8};10)$
- ● $(-3;-15;-5)$
- ○ $(-3;2;7)$
- ○ $(7;2;11)$

17. $\vec{a}\{1;2;-3\}$, $\vec{b}\{-3;2;1\}$, $\vec{c}\{-3;-6;9\}$. **Тогда коллинеарными <u>будут</u> векторы…**

- ○ $\vec{a}$ и $\vec{b}$
- ○ $\vec{b}$ и $\vec{c}$
- ● $\vec{a}$ и $\vec{c}$

18. ***M*** **(**x_1**;** y_1**;** z_1**),** ***K*** **(**x_2**;** y_2**;** z_2**). Тогда координаты вектора** $\overrightarrow{KM}$ **<u>равны</u>…**

- ● $\{x_1-x_2;y_1-y_2;z_1-z_2\}$
- ○ $\{x_2-x_1;y_2-y_1;z_2-z_1\}$
- ○ $\left\{\frac{x_1+x_2}{2};\frac{y_1+y_2}{2};\frac{z_1+z_2}{2}\right\}$

19. $\vec{a}\{m;n;k\}$. **Тогда <u>верно</u>, что…**

- ○ $\overrightarrow{|a|}=\sqrt{m+n+k}$
- ● $\overrightarrow{|a|}=\sqrt{m^2+n^2+k^2}$
- ○ $\overrightarrow{|a|}=\sqrt{mnk}$

20. **Даны точки** ***M*** **(–1; 2; 3) и** ***B*** **(1; –1; 5). Тогда координаты вектора** $\overrightarrow{BM}$ **равны…**

- ● $\{-2;3;-2\}$
- ○ $\{2;-3;2\}$
- ○ $\{2;1;2\}$
- ○ $\{0;1;2\}$
- ○ $\{0;3;-2\}$

21. ***A*** **(–1; 0; 2),** ***B*** **(1; –2; 3). Тогда** $|\overrightarrow{AB}|=$ **…**

- 3

22. ***M*** **(x_1; y_1; z_1), *K* (x_2; y_2; z_2). Тогда длина вектора** $\vec{KM}$ **<u>равна</u>…**

- $\sqrt{(x_1-x_2)^2+(y_1-y_2)^2+(z_1-z_2)^2}$
- $\sqrt{(x_1+x_2)^2+(y_1+y_2)^2+(z_1+z_2)^2}$
- $\sqrt{(x_1+y_1+z_1)^2+(x_2+y_2+z_2)^2}$

23. **Даны точки *K* (2; –1; –3) и *M* (1; –2; 3). Тогда координаты вектора** $\vec{KM}$ **равны…**

- $\{1;-1;6\}$
- $\{1;-1;0\}$
- $\{3;-3;6\}$
- $\{1;-3;0\}$

24. ***A*** **(7; 1; –5), *B* (4; –3; –5). Тогда** $|\vec{AB}|=$ **…**

- 5

25. **Какое утверждение <u>верное</u>?**

- $\vec{a}\vec{b}=|\vec{a}|\cdot|\vec{b}|\cdot\cos\ (\widehat{\vec{a},\ \vec{b}}).$
- $\vec{a}\vec{b}=|\vec{a}|\cdot|\vec{b}|\cdot\sin\ (\widehat{\vec{a},\ \vec{b}}).$
- $|\vec{a}|\cdot|\vec{b}|=\vec{a}\vec{b}\ \cdot\cos\ (\widehat{\vec{a},\ \vec{b}}).$

26. **Скалярное произведение векторов** $\vec{a}\{a_1;a_2;a_3\}$ **и** $\vec{b}\{b_1;b_2;b_3\}$ **<u>равно</u>…**

- $a_1b_1+a_2b_2+a_3b_3$
- $a_1a_2a_3+b_1b_2b_3$
- $a_1b_2b_3+b_1a_2b_3+b_1b_2a_3$

27. **Скалярное произведение векторов** $\vec{a}\{-2;1;3\}$ **и** $\vec{b}\{-4;2;-1\}$ **равно…**

- 7

28. $\vec{a}\perp\vec{b},\ \vec{a}\{1;-2;4m\},\ \vec{b}\{2;2m+1;-m\}.$ **Тогда m = …**

- 0; -1
- такого m нет
- 0;1
- -1

○ 2;1

29. **Какое утверждение <u>верное</u>?**

○ $\cos\ (\widehat{\vec{a},\ \vec{b}}) = \frac{|\vec{a}|\cdot|\vec{b}|}{\vec{a}\,\vec{b}}.$

● $\cos\ (\vec{a},\ \vec{b}) = \frac{\vec{a}\,\vec{b}}{|\vec{a}|\cdot|\vec{b}|}.$

○ $\sin\ (\vec{a},\ \vec{b}) = \frac{\vec{a}\,\vec{b}}{|\vec{a}|\cdot|\vec{b}|}.$

30. **Скалярное произведение векторов** $\vec{a}\,\{3;\,7;\,-2\}$ **и** $\vec{b}\,\{-1;\,2;\,4\}$ **равно…**

● 3

31. $\vec{a}\perp\vec{b},\ \vec{a}\,\{n;\,-2;\,1\},\ \vec{b}\,\{n;\,1;\,-n\}.$ **Тогда *n* = …**

● 2; -1

○ -2; 1

○ 1

○ такого n нет

○ 0

32. **Найдите скалярное произведение** $\vec{a}\cdot\vec{b}$**, если:** $|\vec{a}| = 3,\ |\vec{b}| = 4,\ \angle(\vec{a};\vec{b}) = 120°.$

● –6

33. **Найдите скалярное произведение** $\vec{a}\cdot\vec{b}$**, если:** $|\vec{a}| = 6,\ |\vec{b}| = 1,\ \angle(\vec{a};\vec{b}) = 135°.$

● $-3\sqrt{2}$

○ $3\sqrt{2}$

○ 3

○ $\sqrt{2}$

○ $3\sqrt{2}$

○ $6\sqrt{2}$

34. **Найдите скалярное произведение** $\vec{a}\cdot\vec{b}$**, если:** $|\vec{a}| = 4,\ |\vec{b}| = 5,\ \angle(\vec{a};\vec{b}) = 150°.$

● $-10\sqrt{3}$

○ $10\sqrt{3}$

○ 10

○ $\sqrt{3}$

○ $5\sqrt{3}$

35. **Найдите скалярное произведение** $\vec{a}\cdot\vec{b}$**, если:** $|\vec{a}|=7,\ |\vec{b}|=2,\ \angle(\vec{a};\vec{b})=120°.$

● -7

36. **Найдите скалярное произведение** $\vec{a}\cdot\vec{b}$**, если:** $|\vec{a}|=2,\ |\vec{b}|=5,\ \angle(\vec{a};\vec{b})=135°.$

● $-5\sqrt{2}$

○ $5\sqrt{2}$

○ $\sqrt{2}$

○ 5

○ $2\sqrt{3}$

○ $2\sqrt{2}$

37. **Найдите скалярное произведение** $\vec{a}\cdot\vec{b}$**, если:** $|\vec{a}|=6,\ |\vec{b}|=3,\ \angle(\vec{a};\vec{b})=150°.$

● $-9\sqrt{3}$

○ $9\sqrt{3}$

○ $\sqrt{3}$

○ 9

○ $6\sqrt{3}$

○ $3\sqrt{3}$

38. **Найдите угол между векторами** $\vec{a}$ **и** $\vec{b}$**, если** $\vec{a}\cdot\vec{b}=12$ **,** $|\vec{a}|=3, |\vec{b}|=8$

○ $30°$

● $60°$

○ $120°$

39. **Найдите угол между векторами** $\vec{a}$ **{5; –2; 7} и** $\vec{b}$ **{7; 5; 2}.(Ответ укажите в градусах)**

● 60

40. **Найдите угол между векторами** $\vec{a}$ **{2; 1; 1} и** $\vec{b}$ **{–1; –1; 0}. (Ответ укажите в градусах)**

● 150

41. **Найдите угол между векторами** $\vec{a}$ **{7; 0; –1} и** $\vec{b}$ **{7; 4; 4}. (Ответ укажите в градусах)**

● 45

42. **Найдите угол между векторами** $\vec{a}$ **{7; 2; 1} и** $\vec{b}$ **{1; 1; 0}. (Ответ укажите в градусах)**

- 30

43. **Найдите угол между векторами $\vec{a}$ {4; 5; –2} и $\vec{b}$ {–7; –5; –4}. (Ответ укажите в градусах)**

- 135

44. **Найдите угол между векторами $\vec{a}$ {–4; 1; 1} и $\vec{b}$ {–1; –1; 0}. (Ответ укажите в градусах)**

- 60

45. **Вычислить угол между векторами $\vec{a}(3;3;0)$ и $\vec{b}(3;0;0)$. (Ответ укажите в градусах)**

- 45

46. **Вычислить угол между векторами $\vec{a}(0;4;4)$ и $\vec{b}(0;3;0)$. (Ответ укажите в градусах)**

- 45

47. **Даны координаты точек: *A* (1; –1; –4), *B* (–3; –1; 0), *C* (–1; 2; 5), *D* (2; –3; 1). Тогда косинус угла между прямыми *AB* и *CD* равен…**

- -0.7
- -0,7

48. **Даны координаты точек: C(3;-2;1), D(-1;2;1), M(2;-3;3), N(-1;1;-2). Найдите косинус угла между векторами $\overrightarrow{CD}$ и $\overrightarrow{MN}$(Ответ укажите в градусах)**

- 0,7
- 0.7

49. **Вычислите угол между прямыми AB и CD, если $A(3;-2;4), B(4;-1;2), C(6;-3;2), D(7;-3;1)$. (Ответ укажите в градусах)**

- 30

50. **Вычислите угол между прямыми AB и CD, если $A(5;-8;-1), B(6;-8;-2), C(7;-5;11), D(7;-7;-9)$. (Ответ укажите в градусах)**

- 60

51. **Вычислите угол между прямыми AB и CD, если $A(1;0;2), B(2;1;0), C(0;-2;-4), D(-2;-4;)$.(Ответ укажите в градусах)**

- 0

52. **Вычислите угол между прямыми AB и CD, если $A(-6;-15;7), B(-7;-15;8), C(14;-10;9), D(14;-10;7)$. (Ответ укажите в градусах)**

- 45

53. **Даны точки $A(1;3;0), B(2;3;-1), C(1;2;-1)$. Вычислите угол между векторами $\overrightarrow{CA}$ и $\overrightarrow{CB}$. (Ответ укажите в градусах)**

- 60

54. **Найдите угол А треугольника, вершинами которого являются точки $A(1;-1;3), B(3;-1;1), C(-1;1;3)$(Ответ укажите в градусах)**

- 120

55. **Найдите угол В треугольника, вершинами которого являются точки $A(1;-1;3), B(3;-1;1), C(-1;1;3)$(Ответ укажите в градусах)**

- 30

56. **Вычислите угол между векторами $\vec{a}\{2;-2;0\}$ и $\vec{b}\{3;0;-3\}$. (Ответ укажите в градусах)**

- 60

57. **Вычислите угол между векторами $\vec{a}\{\sqrt{2};\sqrt{2};2\}$ и $\vec{b}\{-3;-3;\}$. (Ответ укажите в градусах)**

- 135

58. **Вычислите угол между векторами $\vec{a}\{0;5;0\}$ и $\vec{b}\{0;-\sqrt{3};1\}$. (Ответ укажите в градусах)**

- 150

59. **Вычислите угол между векторами $\vec{a}\{-2.5;2.5;0\}$ и $\vec{b}\{-5;5;5\sqrt{2}\}$. (Ответ укажите в градусах)**

- 45

60. **Даны точки $A(3;-1;0), B(0;0;-7), C(2;0;0), D(-4;0;3), E(0;-1;0), F(1;2;3),$**

$G(0;5;-7), H(-\sqrt{5};\sqrt{3};0)$ Какие из этих точек лежат на плоскости Oxy?

- A
- B
- C
- D
- E
- F
- G
- H

61. **Даны точки $A(3;-1;0), B(0;0;-7), C(2;0;0), D(-4;0;3), E(0;-1;0),$**

$F(1;2;3), G(0;5;-7), H(-\sqrt{5};\sqrt{3};0)$ Какие из этих точек лежат на плоскости Oyz?

- ○ A
- ● B
- ○ C
- ○ D
- ● E
- ○ F
- ● G
- ○ H

62. **Даны точки $A(3;-1;0), B(0;0;-7), C(2;0;0), D(-4;0;3), E(0;-1;0),$**

$F(1;2;3), G(0;5;-7), H(-\sqrt{5};\sqrt{3};0)$ Какие из этих точек лежат на плоскости Oxz?

- ○ A
- ● B
- ● C
- ● D
- ○ E
- ○ F
- ○ G
- ○ H

63. **Даны точки A (3; -1; 4) , B (-1; 1; -8), C (2;1;-6), D (0; 1; 2). Найдите расстояние между серединами отрезков AB и CD.**

- ● 1

64. **Даны векторы $\vec{c} = (3;-2;1)$ и $\vec{a} = (2;-3;-1)$. Найдите $|\vec{c} - 2\vec{a}|$**

- ○ $\sqrt{74}$
- ● $\sqrt{26}$
- ○ $\sqrt{66}$
- ○ $\sqrt{14}$

65. **Даны точки К (0; 1; 1), Р (2; -1; 3), Т (-1; y; 0). Найдите такое значение y, чтобы выполнялось условие КТ = РТ.**

- ● -4

66. **В кубе АВСД $A_1B_1C_1Д_1$, установите соответствие между векторами и их взаимным размещением.**

$\overrightarrow{АД}$ и $\overrightarrow{B_1C_1}$	коллинеарны

$\overrightarrow{A_1A}$ и $\overrightarrow{ДД_1}$

противоположно направлены

$\overrightarrow{BC}$ и $\overrightarrow{AA_1}$

скрещивающиеся

$\overrightarrow{BB_1}$ и $\overrightarrow{AA_1}$

перпендикулярны

67. **Установите соответствие между векторами и значениями их длин.**

$\vec{n}$ =(0;2;-4)

$2\sqrt{5}$

$\vec{d}$ =(0; 1; -3)

$\sqrt{10}$

$\vec{c}$ =(-1; 4; 8)

9

$\vec{b}$ =(1; 2; 5)

$\sqrt{30}$

68. **Используя данные длины векторов и косинусы улов между ними установите соответствие между ними и значениями скалярного произведения векторов $\vec{c}$ и $\vec{a}$.**

$|\vec{c}| = 5, |\vec{a}|=12, \angle(\vec{a}\vec{c}) = 60°$

$\vec{c} \cdot \vec{a} = 30$

$|\vec{c}| = 3, |\vec{a}| = \sqrt{2}, \angle(\vec{a}\vec{c}) = 45°$

$\vec{c} \cdot \vec{a} = 3$

$|\vec{c}| = 5, |\vec{a}| = 6, \angle(\vec{a}\vec{c}) = 120°$

$\vec{c} \cdot \vec{a} = -15$

$|\vec{c}| = 4, |\vec{a}| = 7, \angle(\vec{a}\vec{c}) = 180°$

$\vec{c} \cdot \vec{a} = -28$

69. **Определите косинус угла между векторами $\vec{a}$ (2; -1;3) и $\vec{в}$ (1; -4;3)**

- ● $\frac{15}{2\sqrt{91}}$
- ○ $\frac{7}{3\sqrt{10}}$
- ○ $\frac{14}{3\sqrt{59}}$
- ○ $\frac{5}{2\sqrt{10}}$
- ○ $\frac{6}{7\sqrt{2}}$

70. **Какая из данных точек лежит на оси z?**

- ○ A (0;3;1)

- ○ B (0;0;0)
- ● C (0;0;4)
- ○ D (0;-3;0)

71. **Найдите координаты середины отрезка PQ, если P (1,2; -3; 6,3), Q (-2,6; 3,2; -5,1).**

- ● O (-0,7; 0,1; 0,6)
- ○ O (1,9; -3,1; 5,7)
- ○ O (0,7; -0,1; -0,6)
- ○ O (-1,9; 3,1; -5,7)

72. **Найдите координаты вектора $\overrightarrow{AB}$, если A (-3; 2; 1), B (1; -4; 3).**

- ● $\overrightarrow{AB}$(4; -6; 2)
- ○ $\overrightarrow{AB}$(-2; -6; 2)
- ○ $\overrightarrow{AB}$(-2; -2; 4)
- ○ $\overrightarrow{AB}$ (4; 6; 2)

73. **Найдите расстояние между точками B (-2; 0; 3), K (3; 4; -2).**

- ○ $\sqrt{42}$
- ● $\sqrt{66}$
- ○ $2\sqrt{33}$
- ○ $2\sqrt{33}$

74. **Найдите сумму векторов$\vec{d} = \left(\frac{1}{3}; 0,3; \frac{2}{5}\right)$, $\vec{a} = \left(-\frac{1}{2}; \frac{1}{3}; -\frac{3}{4}\right)$**

- ○ $\left(0; \frac{4}{13}; -1\right)$
- ● $\left(-\frac{1}{6}; \frac{19}{30}; -\frac{7}{20}\right)$
- ○ $\left(\frac{1}{6}; \frac{19}{30}; \frac{7}{20}\right)$
- ○ $\left(\frac{5}{6}; \frac{19}{30}; \frac{23}{20}\right)$

75. **Точка M – середина отрезка AB. Найдите координаты точки B, если A (2; -1; 6), M (1; 4;0)**

- ○ B (0; 7; -6)
- ○ B (4; 7; 6)
- ○ B (3; -6; 12)
- ● B (0; 9; -6)

76. **Вычислите угол между векторами $\vec{c}$ и$\vec{a}$, если, $|\vec{c}| = 2$,$|\vec{a}| = \sqrt{3}$, $\vec{c} \times \vec{a} = 3$ (в градусах)**

- 30

77. **Чему равно ребро куба $ABCDA_1B_1C_1D_1$, если A (2; 0; 0),A_1 (2; 0; 4)?**

- -4
- 4
- 2
- 16

78. **Вычислите разность векторов $\vec{n} - \vec{d}$, если$\vec{n} = (-2; -1; 4)$, $\vec{d} = (3; 1; -1)$.**

- (-5; -2; 5)
- (1; 0; 3)
- (5; 2; -5)
- (-5; 0; 3)

79. **Дано вектор $\vec{\text{ð}} = (6;-8;0)$. Найдите координаты вектора $-1{,}5\vec{\text{ð}}$.**

- (9; 12; 0)
- (-9; 12; -1,5)
- (9; 12; -1,5)
- (-9; 12;0)

80. **Найдите координаты точки, симметричной точке A (-1; 3; 2),относительно точки Q (3; -1;4).**

- (5; 1; 10)
- (5; -1; 6)
- (7; -5; 6)
- (-7; 5; -6)

81. **Найдите радиус и координаты центра сферы $x^2 + y^2 + z^2 - 2x + 4y - 2z = 31$**

- O (-1; 2; -1), R = $\sqrt{37}$
- O (1; -2; 1), R = $\sqrt{37}$
- O (1; -2; 1), R = 37
- O (-1; 2; -1), R = 37

82. **Даны векторы $\vec{c} = (-1; 3; 7)$ и $\vec{a} = (6; 2; -8)$.Найдите координаты вектора $2\vec{c} + 3\vec{a}$**

- (16; 12; -10)
- (20; 12; 38)

- ○ (20; 12; -10)
- ○ (-2; 6; 14)

83. **Даны точки** $A(5;3;2)$**,** $B(3;-1;-4)$**. Найдите длину вектора** AB**.**

- ● $2\sqrt{14}$
- ○ $6\sqrt{2}$
- ○ 8
- ○ -12

84. **Даны точки** $A(-1;2;3)$ **и** $B(1;-1;4)$**. Разложите вектор** $\vec{AB}$ **по координатным векторам**

- ○ $\vec{AB} = -2\vec{i} + 3\vec{j} - \vec{k}$
- ○ $\vec{AB} = \vec{j} + 7\vec{k}$
- ● $\vec{AB} = 2\vec{i} - 3\vec{j} + \vec{k}$
- ○ $\vec{AB} = 3\vec{i} - 2\vec{j} - \vec{k}$

85. **Даны векторы** $\vec{a}\{1;-3;-1\}$**и** $\vec{b}\{-1;2;0\}$**. Найдите координаты вектора** $\vec{c} = \vec{a} - \vec{b}$**.**

- ○ $\vec{c}\{-2;5;-1\}$;
- ○ $\vec{c}\{-2;-5;-1\}$;
- ● $\vec{c}\{2;-5;-1\}$;
- ○ $\vec{c}\{2;5;-1\}$.

86. **Даны векторы** $\vec{a}\{2;-4;3\}$**и** $\vec{b}\{-3;2;1\}$**. Найдите координаты вектора** $\vec{c} = \vec{a} + \vec{b}$**.**

- ○ $\vec{c}\{-1;-2;-4\}$;
- ○ $\vec{c}\{1;2;4\}$;
- ○ $\vec{c}\{-1;2;4\}$;
- ● $\vec{c}\{-1;-2;4\}$.

87. **Даны точки** $A(2;3;-1)$ **и** $B(4;1;-1)$**. Разложите вектор** $\vec{AB}$ **по координатным векторам**

- ○ а) $\vec{AB} = -2\vec{i} + 2\vec{j} - \vec{k}$;
- ○ б) $\vec{AB} = 2\vec{i} - 2\vec{j} + \vec{k}$;

- в) $\overrightarrow{AB} = 2\vec{i} - 2\vec{j}$;
- г) $\overrightarrow{AB} = 2\vec{i} + 2\vec{j}$.

88. **Даны векторы** $\vec{a}\{1;-3;-1\}$ **и** $\vec{b}\{-1;2;0\}$**. Найдите координаты вектора** $\vec{c} = \vec{a} + \vec{b}$ **.**

- $\vec{c}\{-1;0;-1\}$;
- $\vec{c}\{0;1;1\}$;
- $\vec{c}\{0;-1;-1\}$;
- $\vec{c}\{1;0;-1\}$

4.2.3.10. Многогранники и тела вращения

Тест:

1. **Площадь поверхности куба равна 18. Найдите его диагональ.**

- 3

2. **Объем куба равен 8. Найдите площадь его поверхности.**

- 24

3. **Если каждое ребро куба увеличить на 1, то его площадь поверхности увеличится на 54. Найдите ребро куба.**

- 4

4. **Во сколько раз увеличится объем куба, если его ребра увеличить в три раза?**

- 27

5. **Диагональ куба равна $\sqrt{12}$. Найдите его объем.**

- 8

6. **Объем куба равен $24\sqrt{3}$. Найдите его диагональ.**

- 6

7. **Если каждое ребро куба увеличить на 1, то его объем увеличится на 19. Найдите ребро куба.**

- 2

8. **Во сколько раз увеличится площадь поверхности куба, если его ребро увеличить в три раза?**

- 9

9. **Диагональ куба равна 1. Найдите площадь его поверхности.**

- 2

10. **Площадь поверхности куба равна 24. Найдите его объем.**

- 8

11. **Объем одного куба в 8 раз больше объема другого куба. Во сколько раз площадь поверхности первого куба больше площади поверхности второго куба?**

- 4

12. **Два ребра прямоугольного параллелепипеда, выходящие из одной вершины, равны 3 и 4. Площадь поверхности этого параллелепипеда равна 94. Найдите третье ребро, выходящее из той же вершины.**

- 5

13. **Два ребра прямоугольного параллелепипеда, выходящие из одной вершины, равны 1, 2. Площадь поверхности параллелепипеда равна 16. Найдите его диагональ.**

- 3

14. **Площадь грани прямоугольного параллелепипеда равна 12. Ребро, перпендикулярное этой грани, равно 4. Найдите объем параллелепипеда.**

- 48

15. **Объем прямоугольного параллелепипеда равен 24. Одно из его ребер равно 3. Найдите площадь грани параллелепипеда, перпендикулярной этому ребру.**

- 8

16. **Объем прямоугольного параллелепипеда равен 60. Площадь одной его грани равна 12. Найдите ребро параллелепипеда, перпендикулярное этой грани.**

- 5

17. **Два ребра прямоугольного параллелепипеда, выходящие из одной вершины, равны 2 и 6. Объем параллелепипеда равен 48. Найдите третье ребро параллелепипеда, выходящее из той же вершины.**

- 4

18. **Три ребра прямоугольного параллелепипеда, выходящие из одной вершины, равны 4, 6, 9. Найдите ребро равновеликого ему куба.**

- 6

19. **Два ребра прямоугольного параллелепипеда, выходящие из одной вершины, равны 2, 4. Диагональ параллелепипеда равна 6. Найдите объем параллелепипеда.**

- 32

20. **Два ребра прямоугольного параллелепипеда, выходящие из одной вершины, равны 2, 3. Объем параллелепипеда равен 36. Найдите его диагональ.**

- 7

21. **Два ребра прямоугольного параллелепипеда, выходящие из одной вершины, равны 2, 4. Диагональ параллелепипеда равна 6. Найдите площадь поверхности параллелепипеда.**

- 64

22. **Два ребра прямоугольного параллелепипеда, выходящие из одной вершины, равны 1, 2. Объем параллелепипеда равен 6. Найдите площадь его поверхности.**

- 22

23. **В сосуд, имеющий форму правильной треугольной призмы, налили воду. Уровень воды достигает 80 см. На какой высоте будет находиться уровень воды, если ее перелить в другой такой же сосуд, у которого сторона основания в 4 раза больше, чем у первого? Ответ выразите в см.**

- 5

24. **Найдите площадь боковой поверхности правильной шестиугольной призмы, сторона основания которой равна 5, а высота — 10.**

- 300

25. **Найдите площадь поверхности прямой призмы, в основании которой лежит ромб с диагоналями, равными 6 и 8, и боковым ребром, равным 10.**

- 248

26. **Найдите боковое ребро правильной четырехугольной призмы, если сторона ее основания равна 20, а площадь поверхности равна 1760.**

- 12

27. **Основанием прямой треугольной призмы служит прямоугольный треугольник с катетами 6 и 8, боковое ребро равно 5. Найдите объем призмы.**

- 120

28. **Основанием прямой треугольной призмы служит прямоугольный треугольник с катетами 6 и 8, высота призмы равна 10. Найдите площадь ее поверхности.**

- 288

29. **Площадь поверхности правильной треугольной призмы равна 6. Какой станет площадь поверхности призмы, если все её рёбра увеличатся в три раза, а форма останется прежней?**

- 54

30. **Основанием прямой треугольной призмы служит прямоугольный треугольник с катетами 5 и 12, боковое ребро призмы равно 8. Найдите площадь боковой поверхности призмы.**

- 240

31. **Основанием прямой треугольной призмы служит прямоугольный треугольник с катетами 9 и 40, боковое ребро призмы равно 50. Найдите площадь боковой поверхности призмы.**

- 4500

32. **Основанием прямой треугольной призмы служит прямоугольный треугольник с катетами 3 и 5. Объем призмы равен 30. Найдите ее боковое ребро.**

- 4

33. **В правильной треугольной пирамиде SABC с вершиной S биссектрисы треугольника ABC пересекаются в точке O. Площадь треугольника ABC равна 2; объем пирамиды равен 6. Найдите длину отрезка OS.**

- 9

34. **В правильной треугольной пирамиде SABC медианы основания ABC пересекаются в точке O. Площадь треугольника ABC равна 9; объем пирамиды равен 6. Найдите длину отрезка OS.**

- 2

35. **В правильной треугольной пирамиде SABC медианы основания ABC пересекаются в точке O. Площадь треугольника ABC равна 2; объем пирамиды равен 5. Найдите длину отрезка OS.**

- 7,5
- 7.5

36. **В правильной треугольной пирамиде SABC медианы основания ABC пересекаются в точке O. Площадь треугольника ABC равна 2; объем пирамиды равен 4. Найдите длину отрезка OS.**

- 6

37. **В правильной четырехугольной пирамиде SABCD точка O – центр основания, S – вершина, SO=15, BD=16. Найдите боковое ребро SA.**

- 17

38. **В правильной четырехугольной пирамиде SABCD точка O – центр основания, S – вершина, SB=13, AC=24. Найдите боковое ребро SO.**

- 5

39. **В правильной четырехугольной пирамиде SABCD точка O – центр основания, S – вершина, SO=8,BD=30 . Найдите боковое ребро SC.**

- 17

40. **В правильной четырехугольной пирамиде SABCD точка O — центр основания, S — вершина, SD=10, SO=6. Найдите длину отрезка AC.**

- 16

41. **В правильной четырехугольной пирамиде SABCD точка O – центр основания, S – вершина, SO=12, BD=18. Найдите боковое ребро SA.**

- 10

42. **Основанием пирамиды является прямоугольник со сторонами 3 и 4. Ее объем равен 16. Найдите высоту этой пирамиды.**

- 4

43. **Найдите объем правильной треугольной пирамиды, стороны основания которой равны 1, а высота равна $\sqrt{3}$.**

- 0.25
- 0,25

44. **Найдите высоту правильной треугольной пирамиды, стороны основания которой равны 2, а объем равен $\sqrt{3}$.**

- 3

45. **В правильной четырехугольной пирамиде высота равна 6, боковое ребро равно 10. Найдите ее объем.**

- 256

46. **Найдите площадь боковой поверхности правильной четырехугольной пирамиды, сторона основания которой равна 6 и высота равна 4.**

- 60

47. **В цилиндрическом сосуде уровень жидкости достигает 16 см. На какой высоте будет находиться уровень жидкости, если ее перелить во второй сосуд, диаметр которого в 2 раза больше первого? Ответ выразите в см.**

- 4

48. **Объем первого цилиндра равен 12 м3. У второго цилиндра высота в три раза больше, а радиус основания — в два раза меньше, чем у первого. Найдите объем второго цилиндра. Ответ дайте в кубических метрах.**

- 9

49. **Радиус основания цилиндра равен 2, высота равна 3. Найдите площадь боковой поверхности цилиндра, деленную на π .**

- 12

50. **В цилиндрический сосуд налили 6 куб. см воды. В воду полностью погрузили деталь. При этом уровень жидкости в сосуде увеличился в 1,5 раза. Найдите объём детали. Ответ выразите в куб.**

- 3

51. **Длина окружности основания цилиндра равна 3, высота равна 2. Найдите площадь боковой поверхности цилиндра.**

- 6

52. **Площадь осевого сечения цилиндра равна 4. Найдите площадь боковой поверхности цилиндра, деленную на π.**

- 4

53. **Длина окружности основания цилиндра равна 3. Площадь боковой поверхности равна 6. Найдите высоту цилиндра.**

- 2

54. **Площадь боковой поверхности цилиндра равна 2π, а диаметр основания — 1. Найдите высоту цилиндра.**

- 2

55. **Площадь боковой поверхности цилиндра равна2π , а высота — 1. Найдите диаметр основания.**

- 2

56. **Объем конуса равен 16. Через середину высоты параллельно основанию конуса проведено сечение, которое является основанием меньшего конуса с той же вершиной. Найдите объем меньшего конуса.**

- 2

57. **Во сколько раз уменьшится объем конуса, если его высота уменьшится в 3 раза, а радиус основания останется прежним?**

- 3

58. **Во сколько раз увеличится объем конуса, если радиус его основания увеличится в 1,5 раза, а высота останется прежней?**

- 2.25
- 2,25

59. **Высота конуса равна 6, образующая равна 10. Найдите его объем, деленный на π.**

- 128

60. **Конус получается при вращении равнобедренного прямоугольного треугольника ABC вокруг катета, равного 6. Найдите его объем, деленный на π .**

- 72

61. **Длина окружности основания конуса равна 3, образующая равна 2. Найдите площадь боковой поверхности конуса.**

- 3

62. **Во сколько раз увеличится площадь боковой поверхности конуса, если его образующая увеличится в 3 раза, а радиус основания останется прежним?**

- 3

63. **Радиус основания конуса равен 3, высота равна 4. Найдите площадь полной поверхности конуса, деленную на π .**

- 24

64. **Высота конуса равна 4, а диаметр основания — 6. Найдите образующую конуса.**

- 5

65. **Высота конуса равна 4, а длина образующей — 5. Найдите диаметр основания конуса.**

- 6

66. **Диаметр основания конуса равен 6, а длина образующей — 5. Найдите высоту конуса.**

- 4

67. **Площадь основания конуса равна 16π, высота — 6. Найдите площадь осевого сечения конуса.**

- 24

68. **Высота конуса равна 8, а длина образующей — 10. Найдите площадь осевого сечения этого конуса.**

- 48

69. **Диаметр основания конуса равен 12, а длина образующей — 10. Найдите площадь осевого сечения этого конуса.**

- 48

4.2.3.11 Элементы комбинаторики, статистики и теории вероятностей

Тест:

1. **Какова вероятность того, что при изъятии одной карты из колоды в 36 листов игрок вынет короля пик?**

- ½
- 1/36
- 1/25
- ¼

2. **Какова вероятность того, что при изъятии одной карты из колоды в 36 листов игрок вынет семерку черной масти?**

- 1/22

- ○ 1/16
- ○ ¼
- ● 1/18

3. **Какова вероятность того, что на открытом наугад листе откидного календаря на январь окажется 10-е число?**

- ○ ½
- ○ 1/5
- ● 1/31
- ○ 1/27

4. **Какова вероятность того, что на открытом наугад листе откидного календаря на январь окажется 32-е число?**

- ○ 1
- ○ ½
- ○ ¼
- ● 0

5. **В коробке находятся 2 белых, 3 черных и 4 красных шара. Наугад вынимается один шар. Найти вероятность того, что вынутый шар черный.**

- ○ 5/9
- ○ 2/3
- ● 1/3
- ○ 1

6. **В коробке находятся 2 белых, 3 черных и 4 красных шара. Наугад вынимается один шар. Найти вероятность того, что вынутый шар белый или черный.**

- ○ 7/9
- ○ 2/3
- ○ 1/3
- ● 5/9

7. **В лотерее участвуют 100 билетов, среди которых 5 выигрышных. Наугад берут один билет. Какова вероятность того, что взятый билет выигрышный?**

- ○ 4/5
- ○ ½
- ○ 3/20
- ● 1/20

8. **Брошены две игральные кости. Найти вероятность того, что на первой кости выпало число 2, а на второй нечетное число.**

- 1/12
- ½
- 1/13
- 2/3

9. **Брошены две игральные кости. Найти вероятность того, что на первой кости выпало четное число, а на второй кратное трем.**

- 1/9
- 1/6
- 2/9
- 1/3

10. **Из полного набора домино, не глядя, извлекают две костяшки. Найти вероятность того, что на каждой из костяшек одна половинка будет «пустой».**

- 11/33
- 2/5
- 4/19
- 1/18

11. **Найти вероятность того, что в результате одного бросания игральной кости выпадает число, отличное от 1.**

- 1/6
- 1/3
- 1/12
- 5/6

12. **Найти вероятность того, что наугад вынутая из полного набора домино одна кость окажется не дублем.**

- 0,75

13. **Вероятность попадания мяча в корзину, брошенного один раз некоторым баскетболистом, равна 0,4. Найти вероятность того, что, бросив мяч в корзину, этот баскетболист промахнется.**

- 0,6

14. **Наугад называется одно из первых тринадцати натуральных чисел. Рассматриваются события: *A* – названное число является четным; *B* – названное число кратное трем. Установить, являются ли события *A* и *B* независимыми.**

- Не являются

15. **Вероятность выигрыша на некоторой бирже в течение каждого из двух фиксированных дней равна 0,3. Найти вероятность того, что на этой бирже выигрыши произойдут в каждый из этих двух дней.**

- 0,09

16. **Вероятность выигрыша на некоторой бирже в течение каждого из двух фиксированных дней равна 0,3. Найти вероятность того, что на этой бирже два этих дня не будет выигрышей.**

- 0,49

17. **Вероятность выигрыша на некоторой бирже в течение каждого из двух фиксированных дней равна 0,3. Найти вероятность того, что на этой бирже выигрыши произойдут хотя бы в один из двух фиксированных дней.**

- 0,51

18. **Два стрелка независимо друг от друга стреляют по мишени. Вероятность попадания по мишени у первого стрелка равна 0,65, у второго равна 0,8. Найти вероятность того, что хотя бы один из стрелков попадет по мишени.**

- 0,93

19. **Два стрелка независимо друг от друга стреляют по мишени. Вероятность попадания по мишени у первого стрелка равна 0,65, у второго равна 0,8. Найти вероятность того, что хотя бы один промахнется.**

- 0,48

20. **Вероятность того, что лампочка в люстре перегорит в течение года, равна 0,3. Считая, что каждая из двух таких лампочек в люстре перегорает независимо от другой, найти вероятность события в течение года не перегорит хотя бы одна лампочка.**

- 0,91

21. **Сколько различных двузначных чисел с разными цифрами можно записать, используя цифры 4, 5 и 6?**

- 6

22. **Сколько различных двузначных чисел с разными цифрами можно записать, используя цифры 6, 7, 8 и 9?**

- 12

23. **Сколько различных двузначных чисел с разными цифрами можно записать, используя цифры 0, 3, 5 и 7?**

- 9

24. **Сколько различных трехзначных чисел можно записать с помощью цифр 8 и 9?**

- 8

25. **Сколько различных трехзначных чисел можно записать с помощью цифр 0 и 5?**

- 4

26. **Сколько различных четырехбуквенных *слов* можно записать с помощью букв «п» и «а»?**

- 16

27. **Сколько различных четырехбуквенных *слов* можно записать с помощью букв «ш», «а» и «л»?**

- 81

28. **Путешественник может попасть из пункта *A* в пункт *C*, проехав через пункт *B*. Между пунктами А и В имеются три различные дороги, а между пунктами *B* и *C* – четыре различные дороги. Сколько существует различных маршрутов между пунктами *A* и *C*?**

- 12

29. **Чтобы попасть из города *M* в город *K*, нужно проехать через город *H*. Между городами *M* и *H* имеются 4 автодороги, а из города *H* в город *K* можно попасть либо поездом, либо самолетом. Сколько существует различных способов добраться из города *M* в город *K*?**

- 8

30. **Сколькими способами могут занять очередь в школьный буфет 5 учащихся?**

- 120

31. **Найти значение P_7.**

- 5040

32. **Найти значение P_8.**

- 40320

33. **Сколькими способами можно рассадить четверых детей на четырех стульях в столовой детского сада?**

- 24

34. **Сколькими способами могут занять места 5 учащихся класса за пятью одноместными партами?**

- 120

35. **Сколько различных пятизначных чисел, не содержащих одинаковых цифр, можно записать с помощью цифр 1, 2, 3, 4, 5 так, чтобы первой была цифра 4?**

- 24

36. **Сколько различных пятизначных чисел, не содержащих одинаковых цифр, можно записать с помощью цифр 1, 2, 3, 4, 5 так, чтобы первой была цифра 2, а последней – цифра 4?**

- 6

37. **Сколько различных пятизначных чисел, не содержащих одинаковых цифр, можно записать с помощью цифр 1, 2, 3, 4, 5 так, чтобы последними были цифры 1 и 2, расположенные в любом порядке?**

- 12

38. **Найти значение выражения** $\frac{32!}{31!}$

- 23
- 25
- 36
- 32

39. **Найти значение выражения** $\frac{14!}{12!}$

- 181
- 192
- 236
- 182

40. **Найти значение выражения** $\frac{6!\cdot 4!}{8!}$

- 3/7
- ½
- 5/7
- 1/7

41. **Найти значение выражения** $\frac{11!}{9!\cdot 2!}$

- 55
- 22
- 33
- 45

42. **Вычислить** A_5^1

- 5

43. **Вычислить** A_4^2

- 12

44. **Вычислить** A_6^6

- 720

45. **Вычислить** A_8^3

- 336

46. **Сколькими способами для участия в конференции из 9 членов научного общества можно выбрать четверых студентов?**

- 126

47. **Сколько различных аккордов, содержащих 3 звука, можно образовать из 12 клавиш одной октавы?**

- 220

48. **В помещении 16 ламп. Сколько существует вариантов его освещения, если одновременно должны светиться 14 ламп?**

- 120

49. **На плоскости отмечено 13 точек, причем никакие 3 из них не лежат на одной прямой. Сколько различных отрезков можно построить, соединяя эти точки попарно?**

- 78

50. **На окружности отмечено 12 точек. Сколько различных треугольников с вершинами, выбранными из этих точек, можно построить?**

- 220

51. **Найти значение** C_6^1

- 6

52. **Найти значение** C_7^2

- 21

53. **Найти значение** C_8^3

- 56

54. **Найти значение** C_{10}^9

- 10

55. **Найти значение, предварительно его упростив** $C_{14}^{12} + C_{14}^{13}$

- 105

4.2.4. Контрольные работы по разделам
4.2.4.1 Степени и корни. Степенная функция

Образовательные результаты, подлежащие проверке (элементы):
ПРб 01, ПРб 02, ПРб 03, ПРб 05, ПРб 06, ПРб 14.
ПРу 1, ПРу 5, ПРу 6, ПРу 7, ПРу 8, ПРу 18, ПРу 19.

Контрольная работа №1

В заданиях 1–4 укажите правильный ответ.
При выполнении заданий 5–6 запишите ход решения и полученный ответ.

Вариант 1

1. Найдите значение числового выражения: $\frac{\sqrt[4]{128}}{\sqrt[4]{8}}$

   а) $\frac{1}{2}$; б) 4; в) 2; г) $\frac{3}{2}$.

2. Найдите значение числового выражения: $8^{\frac{1}{2}}:(8^{\frac{1}{6}} \cdot 9^{\frac{3}{2}})$.

3. Упростите выражение: $\sqrt[3]{a\sqrt{a}}$

   а) $\sqrt[6]{a}$; б) $\sqrt[3]{a}$; в) $\sqrt{a}$; г) a.

4. Упростите выражение: $\frac{a^{\frac{2}{3}} - a^{\frac{1}{3}}}{a^{\frac{1}{3}} - 1}$

   а) $a^{\frac{1}{3}}$; б) $a^{\frac{2}{3}}$; в) $\frac{1}{a^{\frac{1}{3}} - 1}$; г) $a^{\frac{1}{3}} + 1$.

5. Решите уравнения:

   а) $\sqrt{x+1} = x - 5$; б) $\sqrt{3x-1} - \sqrt{x+2} = 1$.

6. Решите неравенства:

   а) $\sqrt{4-2x} \geq 3$; б) $\sqrt{x+15} > 5 - x$.

Вариант 2

1. Найдите значение числового выражения: $\frac{\sqrt[6]{128}}{\sqrt[6]{2}}$

   а) 3; б) 4; в) 2; г) $\frac{1}{2}$.

2. Найдите значение числового выражения: $9^{\frac{2}{3}} : (9^{\frac{1}{6}} \times 8^{\frac{1}{3}})$

   а) $\frac{1}{2}$; б) 4; в) $\frac{2}{3}$; г) 1,5.

3. Упростите выражение: $\sqrt[5]{a\sqrt[4]{a}}$.

   а) $\sqrt[4]{a}$; б) $\sqrt{a}$; в) $\sqrt[5]{a}$; г) a.

4. Упростить выражение: $\dfrac{a^{\frac{1}{3}} - 25}{a^{\frac{1}{6}} + 5}$

а) $a^{\frac{1}{3}}$; б) $a^{\frac{1}{6}} - 5$; в) $\dfrac{1}{a^{\frac{1}{6}} - 5}$; г) $a^{\frac{1}{6}} + 5$.

5. Решите уравнения:

а) $\sqrt{2x - 1} = x - 2$; б) $\sqrt{12 + x} - \sqrt{1 - x} = 1$.

6. Решите неравенства:

а) $\sqrt{4 - 2x} \leq 2$; б) $\sqrt{x - 3} > x - 5$.

4.2.4.2 Показательная функция

Образовательные результаты, подлежащие проверке (элементы):
ПРб 01, ПРб 02, ПРб 03, ПРб 04, ПРб 05, ПРб 06, ПРб 14.
ПРу 01, ПРу 05, ПРу 06, ПРу 07, ПРу 08, ПРу 18, ПРу 19.

Контрольная работа №2

Взаданиях 1–4 укажите правильныйответ.
Привыполнениизаданий5–6 запишитеходрешенияиполученныйответ.

Вариант 1

1. Сравните числа 3^{-2} и 3^{-3}

1) <; 2) >; 3) =; 4) нельзя сравнить.

2. Решите уравнение $3^x = 9$:

1) 1; 2) 2; 3) 3; 4) –1.

3. Решите уравнение $100^x = 10$:

1) 1; 2) 2; 3) 0,5; 4) –1.

4. Решите неравенство $2^x < 8$:

1) $x<2$;2) $x>2$;3) $x<3$;4) $x>3$.

5. Решить уравнения:

а) $3^{x-2} - 3^{x-3} = 2$; б)$25^x + 4\times5^x - 5 = 0$.

6. Решить неравенства:

а) $(\frac{1}{6})^{x-7} \geq 1$; б)$9^{x+1} - 2\times3^x < 7$.

Вариант 2

1. Сравните числа 4^{-3} и 4^{-2} :

   1) < 2) > 3) = 4) нельзя сравнить.

2. Решите уравнение $2^x=8$:

   1) 1; 2) 2; 3) 3; 4) –1.

3. Решите уравнение $25^x=5$:

   1) 1; 2) 2; 3) 0,5; 4) –1.

4. Решите неравенство $6^x<36$:

   1) $x<2$; 2) $x>2$; 3) $x<3$; 4) $x>3$.

5. Решить уравнения:

   а) $4^{x-2} + 4^{x-1} = 5$; б) $9^x – 10\times3^x + 9 = 0$.

6. Решить неравенства:

   а) $(\frac{1}{7})^{x-5} \leq 1$; б) $25^x< 6\times5^x – 5$.

4.2.4.3 Логарифмы. Логарифмическая функция

Образовательные результаты, подлежащие проверке (элементы):
ПРб 01, ПРб 02, ПРб 03, ПРб 04, ПРб 05, ПРб 06, ПРб 14.
ПРу 01, ПРу 05, ПРу 06, ПРу 07, ПРу 08, ПРу 18, ПРу 19.

Контрольная работа №3

Взаданиях 1–4 укажите правильныйответ.
Привыполнениизаданий5–6 запишитеходрешенияиполученныйответ.

Вариант 1

1. Вычислите $\log_2 8$:

   1) 1; 2) 2; 3) 3; 4)4.

2. Вычислите $\log_3\frac{1}{81}$:

   1)–4; 2) –3; 3) –2; 4) –1.

3. Вычислите $2^{3\log_2 3}$:

   1)81; 2) 27; 3) 9; 4)8.

4. Вычислите $\log_{12} 24 – \log_{12} 2$:

1) 5; 2) 2; 3) 13; 4) 1.

5. Решить уравнения:

а) $\log_2(3x+1)=3$; б) $\log_4(4-x)+\log_4 3=1$; в) $\log_2^2 x+4\log_2 x-5=0$.

6. Решить неравенства:

а) $\log_3(4-2x)\geq 1$; б) $\log_{0,7}(4x-2)\leq \log_{0,7}(3x+1)$.

Вариант 2

1. Вычислите $\log_3 81$:

1) 1; 2) 2; 3) 3; 4) 4.

2. Вычислите $\log_4\frac{1}{16}$:

1) –4; 2) –3; 3) –2; 4) –1.

3. Вычислите $3^{2\log_3 3}$:

1) 81; 2) 8; 3) 12; 4) 9.

4. Вычислите $\log_3 15-\log_3 5$

1) 5; 2) 2; 3) 13; 4) 1.

5. Решить уравнения:

а) $\log_5(2x-4)=2$; б) $\log_6(7-x)+\log_6 2=1$; в) $\log_3^2 x-2\log_3 x-3=0$.

6. Решить неравенства:

а) $\log_4(5-2x)\geq 1$; б) $\log_{0,5}(3x+2)\leq \log_{0,5}(x-1)$.

4.2.4.5 Основы тригонометрии. Тригонометрические функции

Образовательные результаты, подлежащие проверке (элементы):
ПРб 01, ПРб 03, ПРб 05, ПРб 14.
ПРу 01, ПРу 06, ПРу 07, ПРу 08, ПРу 18, ПРу 19.

Контрольная работа №4

Взаданиях 1–4 укажите правильныйответ.
Привыполнениизаданий5–7 запишитеходрешенияиполученныйответ.

Вариант 1

1. Вычислите $\sin 150°$:

1) 0,5; 2) 1; 3) $\frac{\sqrt{3}}{2}$; 4) $\frac{\sqrt{2}}{2}$.

2. Найдите значение выражения $2\sin 30° + 6\cos 60° - 3\mathrm{ctg}\,30° + 9\mathrm{tg}\,30°$:

1) 4; 2) –4; 3) 6; 4) 42.

3. Упростите, используя формулы приведения $\cos(\pi-\alpha)\cdot\cos(2\pi-\alpha) + \cos^2\alpha$:

1) $2\cos^2\alpha$; 2) 1; 3) 0; 4) $2\sin^2\alpha$.

4. Определите знак выражения $\sin 110°\cdot\cos 110°$:

1) +; 2) –; 3) + и –; 4) – и +.

5. По заданному значению тригонометрической функции, найдите $\mathrm{ctg}\,\alpha$, если $\sin\alpha = 0{,}8$ и $\frac{\pi}{2}<\alpha<\pi$.

6. Решите уравнение:

а) $\cos 3x + \cos x = 0$; б) $\sin^2 x + \frac{\sqrt{3}}{2}\sin 2x = 0$.

7. Решите неравенство:

$$(\sin x + \cos x)^2 \geq \frac{1}{2}.$$

Вариант 2

1. Вычислите $\cos 120°$:

1) $\frac{\sqrt{3}}{2}$; 2) –0,5; 3) 0; 4) 1.

2. Найдите значение выражения $2\cos 30° - 6\sin 30° - \mathrm{ctg}\,30° + 9\mathrm{tg}\,45°$:

1) 5; 2) –4; 3) 12; 4) 3.

3. Упростите, используя формулы приведения $\sin(\pi-\alpha)\cdot\cos(\pi/2-\alpha) + \cos^2\alpha$:

1) $2\cos^2\alpha$; 2) 1; 3) 0; 4) $2\sin^2\alpha$.

4. Определите знак выражения $\sin 100°\cdot\cos 100°$:

1) +; 2) –; 3) + и –; 4) – и +.

5. По заданному значению тригонометрической функции, найдите $\mathrm{tg}\,\alpha$, если $\cos\alpha = 0{,}8$ и $\frac{\pi}{2}<\alpha<\pi$.

6. Решите уравнение:

а) $\sin 5x + \sin 3x = 0$; б) $\cos^2 x + 3\sin x = 0$.

7. Решите неравенство:

$$(\cos x - \sin x)^2 \geq \frac{\sqrt{2}}{2}.$$

4.2.4.6. Производная функции, ее применение

Образовательные результаты, подлежащие проверке (элементы):
ПРб 01, ПРб 04, ПРб 06, ПРб 14.
ПРу 01, ПРу 06, ПРу 07, ПРу 08, ПРу 09, ПРу 10, ПРу 11, ПРу 18, ПРу 19.

Контрольная работа №5

Взаданиях 1–4 укажите правильныйответ.
Привыполнениизаданий5–6 запишитеходрешенияиполученныйответ.

Вариант 1

1. Найдите $f'(4)$, если $f(x) = 4x - 5$
   а) 3; б) 2; в) –1; г) 1.

2. Укажите производную функции $g(x)=x^2+\cos x$:
   а) $x^3+\sin x$; б) $2x-\sin x$; в) $2+\sin x$.

3. Уравнение касательнойкграфику функции$y=\frac{x-3}{x+4}$в точке сабсциссойx_0= –3 имеет вид:
   а) $y=7x+13$; б) $y=7x+15$; в) $y=-7x+15$; г) $y=-7x+13$.

4. Тело движется по прямойтак, чторасстояние S (в метрах) отнегодоточкиBэтой прямой изменяетсяпозакону$S(t)=3t^2-12t+7$(t – времядвижения всекундах).Через сколькосекунд посленачаладвижениямгновеннаяскоростьтела будет равна72 м/с:
   а) 16; б) 15; в) 14; г) 13.

5. Найдите наименьшее значение функции $y = x^3 - 75x + 5$ на отрезке[0; 6].
6. Исследуйте функцию$y = x^4 - 2x^2 - 9$ и постройте еёграфик.

Вариант 2

1. Найдите $f'(16)$, если $f(x) = 8\sqrt{x} - 3$
   а) 3; б) 2; в) –1; г) 1.

2. Укажите производную функции $g(x)=x^2-\sin x$:
   а) $x^3-\sin x$; б) $2x-\cos x$; в) $2+\sin x$.

3. Уравнение касательнойкграфику функции$y=\frac{x-3}{x+2}$в точке сабсциссойx_0= –3 имеет вид:
   а) $y=-5x+23$; б) $y=-5x+21$; в) $y=5x+23$; г) $y=5x+2$.

4. Тело движется по прямойтак, чторасстояние S (в метрах) отнегодоточкиBэтой прямой изменяетсяпозакону$S(t)=t+0{,}4t^2-6$(t – времядвижения всекундах).Найдите скорость тела через 10 секунд после начала движения:

а) 10; б) 9; в) 8; г)7.

5. Найдите наибольшее значение функции $y = x^3 - 27x + 19$ на отрезке[–4; 0].
6. Исследуйте функциюу $= x^4 - 3x^2 + 12$ и постройте еёграфик.

4.2.4.7Первообразная функции, ее применение

Образовательные результаты, подлежащие проверке (элементы):
ПРб 01, ПРб 04, ПРб 06, ПРб 14.
ПРу 01, ПРу 06, ПРу 07, ПРу 08, ПРу 09, ПРу 10, ПРу 11, ПРу 18, ПРу 19

Контрольная работа №6

Взаданиях 1–4 укажите правильныйответ.
Привыполнениизаданий5–6 запишитеходрешенияиполученныйответ.

Вариант 1

7. Укажите функцию, для которой F(x) = 4sin x – хявляется первообразной:

а) f (x) = 4sinx – 1; в) f (x) = 4cosx – 1;

б) f (x) = 4sinx – 2x; г) f (x) = 4cosx – 2x.

8. Вычислите $\int_{-1}^{1} x^6 dx$:

а) 1/7; б) 2/7; в) 2/6.

9. Вычислите интеграл $\int_{0}^{1} (x+3)dx$:

а) –2; б) 0; в) 7/2.

10. Вычислите $\int_{\frac{\pi}{2}}^{\pi} cosxdx$:

а) 1; б) –1; в) 0.

11. Найдите для функции $f(x) = 9x^2 - 16x$ первообразную, график которой проходит через точку M (1;-2).
12. Найдите площадь фигуры, ограниченной графиком функцииу $= (x+1)^2$, прямыми x= –2 и x= 1, и осьюОх.

Вариант 2

1. Укажите функцию, для которой F(x) = 19sin x + x является первообразной:

а) f (x) = 19sinx +2x; в) f (x) = 19cosx + 2x;

б) f (x) = 19cosx + x; г) f (x) = 19sinx + x.

2. Вычислите $\int_0^2 x^2dx$:
   а) –4; б) 0; в) 8/3.

3. Вычислите интеграл $\int_{-1}^{0} 3x^2dx$:
   а) 1; б) 1/3; в) –3.

4. Вычислите $\int_0^{\pi} \sin(x)dx$:
   а) 0; б) –2; в) 2.

5. Найдите для функции $f(x) = 8x^3+4x$ первообразную, график которой проходит через точку М (1;-3).
6. Найдите площадь фигуры, ограниченной графиком функции $y = (x+2)^2$, прямыми x = –3 и x = 0, и осью Ох.

4.2.4.8. Прямые и плоскости в пространстве

Образовательные результаты, подлежащие проверке (элементы):
ПРб 01, ПРб 09, ПРб 11, ПРб 12, ПРб 14.
ПРу 01, ПРу 14, ПРу 15, ПРу 16, ПРу 18, ПРу 19.

Контрольная работа №7

Взаданиях 1–4 укажите правильныйответ.
Привыполнениизаданий5–6 запишитеходрешенияиполученныйответ.

Вариант 1

1. **Если две прямые параллельны третьей, то они** …
   А) скрещиваются между собой;
   Б) параллельны между собой;
   В) пересекаются между собой;
   Г) не параллельны между собой.
2. **Прямая и плоскость называются параллельными, если они…**
   А) имеют одну общую точку;
   Б) не имеют общей точки;
   В) имеют две общие точки;
   Г) имеют три общие точки.

3. **Если плоскость проходит через прямую, параллельную другой плоскости, и пересекает эту плоскость, то линия пересечения плоскостей**

А) параллельна данной прямой;

Б) скрещивается с данной прямой

В) не параллельна данной прямой;

Г) параллельна данной плоскости.

4. **Если прямая …, то эта прямая перпендикулярна данной плоскости.**

А) перпендикулярна каждой из двух скрещивающихся прямых;

Б) перпендикулярна каждой из двух пересекающихся прямых, лежащих в этой плоскости;

В) не перпендикулярна каждой из 2 пересекающихся прямых, лежащих в этой плоскости;

Г) перпендикулярна каждой прямой, лежащей в этой плоскости.

5. Концы отрезка АВ, не пересекающего плоскость, удалены от нее на расстоянии 7,4 м и 2,6 м. Найдите расстояние от середины М отрезка АВ до этой плоскости.

6. Перекладина длиной 8 м своими концами лежит на двух вертикальных столбах высотой 3 м и 7 м. Каково расстояние между основаниями столбов?

Вариант 2

1. **Если прямая параллельна плоскости, то эта прямая …любой прямой, лежащей в этой плоскости.**

А) параллельна и совпадает с ;

Б) скрещивается;

В) параллельна или скрещивается с;

Г) параллельна.

2. **Если прямая параллельна какой-либо прямой, … , то данные прямая и плоскость параллельны**.

А) не лежащей в плоскости;

Б) лежащей в плоскости;

В) не принадлежащей плоскости;

Г) принадлежащей плоскости.

3. **Если одна из двух параллельных прямых перпендикулярна плоскости, то …**

А) другая не перпендикулярна этой плоскости;

Б) другая параллельна этой плоскости;

В) другая не пересекает эту плоскость;

Г) и другая перпендикулярна этой плоскости.

4. **Если две прямые перпендикулярны плоскости, то они …**

А) пересекаются;

Б) скрещиваются;

В) не параллельны;
Г) параллельны.

5. Точка А лежит в плоскости, точка В на расстоянии 12,5 см от этой плоскости. Найдите расстояние от середины отрезка АВ до плоскости.
6. Какой длины нужно взять перекладину, чтобы ее можно было положить концами на две вертикальные опоры высотой 4 м и 8 м, поставленные на расстоянии 3 м одна от другой?

4.2.4.9Координаты и векторы

Образовательные результаты, подлежащие проверке (элементы):
ПРб 01, ПРб 09, ПРб 11, ПРб 12, ПРб 13.
ПРу 01, ПРу 14, ПРу 15, ПРу 16, ПРу 17, ПРу 19.

Контрольная работа №8

Взаданиях 1–4 укажите правильныйответ.
Привыполнениизаданий5–7 запишитеходрешенияиполученныйответ.

Вариант 1

1. Какая из перечисленных точек лежит в YOZ:
а) А (0;1;1); б) В (1;2;0); в) С (-1;0;5); г) D (1;1;2).

2. Точка М– середина отрезкаАВ. Найдите координаты точки В, если А (1;3;-2),М (-2;4;5):

а) В (-5;5;12); б) В (3;5;8); в) В (-1;5;7); г) другой ответ.

3. Даны точка А(5;0;2) и точка В(3;-4;6). Найдите расстояние между этими точками:

а) $3\sqrt{3}$; б) $4\sqrt{2}$; в) 6; г) 3.

4. Даны точки А(6;3;9), В(2;-2;4), С(5;8;1). Найдите $3\cdot\overline{AB}+5\cdot\overline{BC}$:

а) (5;23;–45); б) (3;35;–30); в) (36;4;8); г) другой ответ.

5. Катеты прямоугольного треугольника равны 5 см и 6 см. Найдите площадь проекции этого треугольника на плоскость, если плоскость треугольника наклонена к плоскости проекции под углом 60°.
6. Из точки, отстоящей от плоскости на расстоянии 4, проведены две наклонные к плоскости под углом 45°. Найдите длины наклонных.
7. Составьте уравнение плоскости, проходящей через точку А и перпендикулярной прямой АВ, если А (1; 2; −3), В (4; 8; −6).

Вариант 2

1. Какая из перечисленных точек лежит в XOZ:
   а) A (0;-1;2); б) B (1;-2;0); в) C (0;0;-1); г) D (1;1;3).

2. Точка M – середина отрезка AB. Найдите координаты точки M, если A (1;3;-2), M (-5;7;8):
   а) M (-2;5;5); б) M (-2;5;3); в) M (3;5;5); г) другой ответ.

3. Даны точка A(3;-1;0) и точка B(2;4;1). Найдите расстояние между этими точками:
   а) 5; б) $3\sqrt{3}$; в) $2\sqrt{2}$; г) 9.

4. Даны точки A (5;0;7), B (3;1;8), C (4;7;-2). Найдите $2\cdot\overrightarrow{AB}+4\cdot\overrightarrow{BC}$:
   а) (12;0;34); б) (5;-40;21); в) (0;26;-38); г) другой ответ.

5. Сторона равностороннего треугольника равна 4 см. Найдите площадь проекции этого треугольника на плоскость, если плоскость треугольника наклонена к плоскости проекции под углом 30°.
6. Из точки, отстоящей от плоскости на расстоянии 10, проведены две наклонные к плоскости под углом 60°. Найдите сумму длин наклонных.
7. Составьте уравнение плоскости, проходящей через точку B и перпендикулярной прямой BC, если B (3; −2; 4), C (−2; 8; 19).

4.2.4.10. Многогранники и тела вращения

Образовательные результаты, подлежащие проверке (элементы):
ПРб 01, ПРб 06, ПРб 09, ПРб 10, ПРб 11, ПРб 12, ПРб 14.
ПРу 01, ПРу 12, ПРу 13, ПРу 14, ПРу 15, ПРу 16, ПРу 18, ПРу 19

Контрольная работа №9

Взаданиях 1–4 укажите правильныйответ.
Привыполнениизаданий5–7 запишитеходрешенияиполученныйответ.

Вариант 1

1. 12 – это число…
   1) вершин параллелепипеда;
   2) рёбер параллелепипеда;
   3) граней параллелепипеда.

2. Цилиндр **нельзя** получить вращением…
   1) треугольника вокруг одной из сторон;
   2) квадрата вокруг одной из сторон;
   3) прямоугольника вокруг одной из сторон.

3. Перпендикуляр, опущенный из вершины пирамиды на плоскость основания, называется:

1) медианой; 2) осью; 3) диагональю; 4) высотой.

4. Боковой поверхностью цилиндра высотой H и диаметром основания d является квадрат. Тогда верно, что…

1) $d = H$; 2) $H = \pi d$; 3) $\pi H = d$.

5. Основание пирамиды – прямоугольник со сторонами 4 см и 6 см. Каждое боковое ребро пирамиды равно 5 см. Вычислите высоту пирамиды.

6. Образующая конуса 10см, а высота 8см. Найдите объём конуса.

7. Диаметр шара 12см. Найдите площадь поверхности шара.

Вариант 2

1. 8 – это число…

1) вершин параллелепипеда;
2) рёбер параллелепипеда;
3) граней параллелепипеда.

2. Цилиндр **<u>можно</u>** получить вращением…

1) трапеции вокруг одного из оснований;
2) ромба вокруг одной из диагоналей;
3) прямоугольника вокруг одной из сторон.

3. Высота боковой грани правильной пирамиды, проведенная из ее вершины, называется:

1) медианой; 2) апофемой; 3) перпендикуляром; 4) биссектрисой.

4. Боковой поверхностью цилиндра с высотой H и радиусом основания R является квадрат. Тогда **<u>верно</u>**, что…

1) $\frac{H}{R} = 2\pi$; 2) $\frac{R}{H} = 2\pi$; 3) $H = 2R$.

5. Основание пирамиды прямоугольник, у которого стороны 8 см и 6 см. Высота пирамиды проходит через точку пересечения диагоналей, она равна 12 см. Найдите боковое ребро пирамиды.

6. Площадь поверхности шара равна 36 см^2. Найдите объём шара.

7. Образующая конуса 10см, а высота 8см. Найдите боковую поверхность.

4.2.4.11 Элементы комбинаторики, статистики и теории вероятностей

Образовательные результаты, подлежащие проверке (элементы):
ПРб 07, ПРб 08, ПРб 14.
ПРу 01, ПРу 02, ПРу 03, ПРу 04, ПРу 12, ПРу 13, ПРу 14, ПРу 18, ПРу 19.

Контрольная работа №10

Взаданиях 1–4 укажите правильныйответ.
Привыполнениизаданий5–7 запишитеходрешенияиполученныйответ.

Вариант 1

1. Вычислите $\frac{6!+7!}{3!+4!}$:

   а) $7\frac{5}{6}$; б) 172; в) 4,6; г) 14.

2. Вычислите P_4:

   а) 16; б) 12; в) 46; г) 24.

3. Вычислите $\frac{A_8^6}{A_{10}^5}$:

   а) 8; б) 24; в) 4; г) $\frac{2}{3}$.

4. Вычислите $C_{27}^2 - C_{26}^2$:

   а) 27; б) 18; в) 26; г) 24.

5. В классе 32 учащихся. Сколькими способами можно сформировать команду из 4 человек для участия в математической олимпиаде?

6. На экзамене по математике для усиления контроля класс из 35 учащихся рассадили в три аудитории. В первую посадили 10 человек, во вторую – 12, в третью – остальных. Какова вероятность того, что два друга окажутся в одной аудитории?

7. Из партии изделий товаровед отбирает изделия высшего сорта. Вероятность того, что наудачу взятое изделие, окажется высшего сорта равна 0,8. Найдите вероятность того, что из трех проверенных изделий только два высшего сорта.

Вариант 2

1. Вычислите $\frac{5!+6!}{4!+5!}$:

   а) $5\frac{5}{6}$; б) 7; в) 3,8; г) 124.

2. Вычислите P_5:

   а) 15; б) 120 в) 25; г) 20.

3. Вычислите $\frac{A_{10}^4}{A_9^3}$:

   а) 10; б) 17; в) 4; г) 14.

4. Вычислите $C_{25}^2 - C_{24}^2$:

   а) 20; б) 17; в) 42; г) 24.

5. Сколькими способами из 25 учеников класса можно выбрать четырех для участия в праздничном концерте?

6. 25 выпускников мединститута направили работать в три села. В Хацепеевку попало 7 молодых специалистов, в Хачапуровку – 12, В Красные

Огурейцы – остальные. Какова вероятность того, что три друга будут сеять разумное, доброе, вечное в одном селе?

7. Отдел технического контроля типографии «Фаворит» проверил книжную продукцию на наличие брака. Вероятность того, что книга не бракованная равна 0,9. Найти вероятность того, что из двух проверенных книг только одна бракованная.

4.2.4.12 Множества. Элементы теории графов

Образовательные результаты, подлежащие проверке (элементы):
ПРб 01, ПРб 02.
ПРу 01, ПРу 02, ПРу 03.

Контрольная работа №11

Взаданиях 1–4 укажите правильныйответ.
Привыполнениизаданий5–7 запишитеходрешенияиполученныйответ.

Вариант 1

1. Линии, которые связывают вершины, называются...
   1) сторонами графа;
   2) вершинами графа;
   3) рёбрами графа;
   4) отрезками.
2. Какой граф называется ориентированным:
   а) вершины которого соединены рёбрами;
   б) вершины которого соединены дугами;
   в) вершины которого соединены прямыми.
3. Пересекаются множества чисел:
   а) четных и нечетных;
   б) простых и четных;
   в) простых и составных.
4. Какой операции над множествами соответствует выражение: «Элемент, принадлежащий полученному множеству, принадлежит множеству А И множеству В.»:
   а) пересечение множеств;
   б) перечисление множеств;
   в) дополнение множества.
5. Найдите $A \cap B \cap A \cup B$, если $A = \{16; 18;20; 22\}$, $B = \{6; 8;0;2\}$.
6. Ориентированный граф G с множеством вершин $V = \{1, 2, 3, 4, 5, 6\}$ задан списком дуг {(1, 6), (2, 1), (2, 5), (3, 1), (3, 3), (3, 5), (3, 2), (3, 6), (5, 1), (5, 6), (6, 4), (6, 5)}. Построить реализацию графа.
7. Из 100 студентов изучают языки: испанский – 28, немецкий – 30, французский – 42, испанский и немецкий – 8, испанский и французский – 10,

немецкий и французский – 5, все 3 языка – 3. Сколько студентов не изучает ни одного языка?

Вариант 2

1. Граф – это...
   1) множество точек, две из которых обязательно соединяются линиями;
   2) множество точек, которые никогда не соединяются линиями;
   3) только две точки, которые соединяются линиями;
   4) множество точек, которые могут соединяться линиями.

2. Граф, вершины которого соединяются рёбрами, называется:
   а) неориентированным;
   б) направленным;
   в) ориентированным.

3. Не пересекаются множества чисел:
   а) простых и четных;
   б) простых и нечетных;
   в) простых и составных.

4. Если все элементы множества А входят в множество В, то можно сказать, что:
   а) А – образ множества В;
   б) В – прообраз множества;
   в) А – подмножество В.

5. Найдите $A \cap B \cap A \cup B$, если $A = \{3; 4;5;6;7\}$, $B = \{3; 5;7;9\}$.

6. Ориентированный граф G с множеством вершин $V = \{1, 2, 3, 4, 5, 6\}$ задан списком дуг {(1, 6), (2, 1), (2, 3), (3, 1), (3, 3), (3, 3), (3, 4), (3, 6), (5, 1), (5, 6), (5, 6), (5, 6), (6, 4), (6, 6)}. Построить реализацию графа.

7. Из 1000 студентов, занимающихся естественными науками, 630 посещают спецкурс по биологии, 390 – по химии и 720 – по математике. 440 посещают и математику, и биологию, 250 – и математику, и химию, и 200 – и биологию, и химию. 130 студентов посещают лекции по всем предметам. Сколько из 1000 студентов не посещают ни математики, ни биологии, ни химии?

4.2.5. Междисциплинарные задания с учетом профессиональной направленности

Наименование разделов и тем	Варианты междисциплинарных заданий
Раздел 1. Повторение курса математики основной школы	
Тема 1.3. Геометрия на плоскости	**Задача 1:**Найти длину проволоки, которая потребуется наизготовление каркасной модели прямоугольногопараллелепипеда, если его измерения равны 30, 40 и 50 мм. На швы и наотходы необходимо добавить 3 % материала. **Задача 2:**Сечение головки газового вентиля имеет форму правильноготреугольника, сторона которого равна 3 см. Каким должен бытьминимальный диаметр круглого железного стержня, из которогоизготовляют вентиль? **Задача 3:**Расстояние между параллельными гранями шестиграннойголовки болта, верхнее основание которого имеет форму правильногошестиугольника, равно 1,5 см. Найдите площадь верхнего основания. **Задача 4:**Расстояние между серединами зубьев зубчатого колеса,измеренного по дуге окружности, равно 47,1 мм.Диаметр колеса равен450 мм. Сколько зубьев имеет колесо? **Задача 5:**Какой толщины слой нужно снять с круглой меднойпроволоки, имеющей площадь сечения 314 кв. мм, чтобы она проходиласквозь отверстие диаметром 18,5 мм?**Задача 6:**Предприятие по изготовлению автозапчастей имеет прямоугольную форму и следующие размеры: длина – 110 м, ширина – 55 м. Вычислите площадь предприятия. Определите, сколько м^2 приходится на один станок, если такое предприятие насчитывает 200 станков по изготовлению автозапчастей.
Раздел 4. Логарифмы. Логарифмическая функция	
Тема 4.6 Логарифмы в природе и технике	**Задача 1:**Прочность бетона в возрасте 30 дней (R30) составляла 1 кг/см2. Через сколько дней прочность бетона составит 2 кг/см2, если известно, что прочность бетона через n дней вычисляется по формуле $R_n = R_{30}\frac{\lg n}{\lg 30}$? **Задача 2:**Вычислить среднюю быстроту действия вращательного масляного вакуумного насоса, при помощи которого в течение t = 5 с давление в баллоне снизилось от p_1 = 760 мм рт. ст. до p_2 = 460 мм рт. ст. Объем баллона V = 10 л., средняя быстроте действия S насоса вычисляется по формуле: $S = 2.3\frac{V}{t}\lg\frac{p_1}{p_2}$. **Задача 3:** Необходимо вычислить стоимость оборудования

	станции техническогообслуживания (СТО) через 5 лет, если его первоначальная стоимость составляет $4{,}68 \cdot 10^5$, аежегодный процент амортизации составляет 5,7%. **Задача 4:**Стоимость оборудования автомастерской равна 500 тыс. р. Известно, что через 10 лет стоимость этого оборудования вследствие амортизации будет равна 200 тыс. р. Найдите процент ежегодной амортизации оборудования. **Задача 5:** Мастеру необходимо уложить амортизационную пружину в виде логарифмической спирали. Сколько на это потребуется ему времени? **Задача 6:** Мастер укладывает диодную ленту по логарифмической спирали. Сколько катушек ленты необходимо использовать мастеру, если в катушке находиться 30 м ленты, а радиус спирали составляет 15 м?
Раздел 6. **Основы тригонометрии. Тригонометрические функции**	
Тема 6.7 Описание производственных процессов с помощью графиков функций	**Задача 1:** Квадратная рамка вращается вокруг оси, расположенной посередине, с постоянной частотой $n = 3000$ об/мин в равномерном магнитном поле, имеющем индукцию $B = 1$ Тл. Длина одной стороны рамки $l = 0{,}4$ м, а число витков $w = 10$. Записать выражение для мгновенного значения ЭДС ($e = Blv\sin a = E\sin wt$), определить период и частоту. **Задача 2:** К трем источникам с одинаковым напряжением, мгновенное значение которого определяется по выражению $u = 59\sin(314t\text{-}45°)$, подключены резистор, катушка индуктивности и конденсатор. Найти выражение для мгновенных значений токов в каждом случае и определить их действующие значения, если R = 10 Ом, L = 10 мГн и C = 1 мкФ. **Задача 3:**Проводник длиной 0,5 м равномерно вращается с линейной скоростью $v = 10$ м/с в магнитном поле с индукцией $B = 1{,}5$ Тл. Определить ЭДС, наводимую в проводнике, если радиус вращения составляет 0,2 м, а ось вращения параллельна проводнику. **Задача 4:**Найти статические моменты и моменты инерции, передаваемые на транспорт по транспортной развязке с формой дуги астроиды $x = a\cos^3 t$, $y = a\sin^3 t$, лежащей в I четверти. **Задача 5:** Пусть электрическая лампочка движется с помощью блока вдоль вертикальной прямой. На каком расстоянии от горизонтальной плоскости следует ее разместить, чтобы в точке А этой плоскости освещенность ($E = k\sin x/r$) была наибольшей. **Задача 6:**Над центром круглого стола радиуса r висит лампа. На какой высоте следует подвесить эту лампу, чтобы на краях стола получить наибольшую освещенность.
Раздел 7. **Производная функции, ее применение**	

Тема 7.10 Нахождение оптимального результата с помощью производной в практических задачах	**Задача 1:**Второстепенная дорога, ширина которой6 м, под прямым углом пересекает основную автомобильную дорогу шириною 18 м. Какова наибольшая длина автопоезда, который может беспрепятственно повернуть на основную дорогу? **Задача 2:** Количество электричества, протекающее через проводник, начиная с момента $t = 0$, выражено формулой $Q = 5t^2+2t$(кулонов). Вывести формулу для вычисления силы тока в любой момент времени и определить силу тока в конце третьей секунды. **Задача 3:**Тело движется по закону $s(t)=18t^2+10t-2t^3$(s- в метрах,t-в секундах). Найдитемаксимальную скорость движения тела. **Задача 4:**Материальная точка движется по закону $s(t)=12t^2-(2/3)t^3$. В какой момент времени t скорость точки будет наибольшей? **Задача 5:**Закон прямолинейного движения задан уравнением $s(t)=-t^3+9t^2-24t-8$. Найти максимальную скорость движения тела (s- в метрах, t- в секундах). **Задача 6:**Каким должно быть отношение диаметра основания к высоте закрытой цилиндрической цистерны, чтобы при заданном объеме на изготовление цистерны шло как можно меньше материала?
Раздел 8. **Первообразная функции, ее применение**	
Тема 8.5 Определенный интеграл в жизни	**Задача 1:** Экспериментально установлено, что продуктивность труда работника приближенно выражается формулой $f(t) = -0,0033t^2-0,089t+20,96$, где t – рабочее время в часах. Вычислить объем выпуска деталей за квартал, считая рабочий день 8-часовым, а количество рабочих дней в квартале – 62. **Задача 2:** Продуктивность труда бригады ремонтников на протяжении смены приближенно определяется формулой $f(t) = -2,53t^2+24,75t+111,1$, где t – рабочее время в часах. Определить объем изделий, отремонтированных бригадой за 5 рабочих часов. **Задача 3:** Производительность труда рабочего в течение смены приблизительно выражается функцией $f(t) = 0,1t^2-t+17$, где t – часы работы. Определить среднюю производительность рабочего.
Раздел 9 **Прямые и плоскости в пространстве**	
Тема 9.5. Параллельные, перпендикулярные, скрещивающиеся прямые	**Задача 1:**Какой длины должен быть приводной ремень, соединяющий два шкива с диаметрами 20 см, если расстояние между их центрами равно 50 см? **Задача 2:**Втулка сепаратора грузового устройства имеет форму цилиндра, высверленного по оси. Внешний диаметр втулки 20 мм, диаметр отверстия 12 мм, длина втулки 100 мм. Найдите площадь диагонального сечения втулки. **Задача 3:**Как проверить, вертикален ли шток поршня в

	цилиндре двигателя внутреннего сгорания к плоскости тарелки поршня?
Раздел 10. Координаты и векторы	
Тема 10.3 Практико-ориентированные задачи на координатной плоскости	**Задача 1:**По металлической трубе изогнутой формы перемещаются металлические шарики. В месте изгиба шарики ударяются о стенку трубы и повреждают её. В трубе быстро приходит в негодность. Как это предотвратить? **Задача 2:**Сколько зубцов имеет колесо зубчатой передачи, если дуга окружности этого колеса, заключенная между двумя соседними зубцами, равна 12 градусов? **Задача 3:**Сколько заготовок деталей круглой формы можно изготовить из бруска металла длиной 12 м и шириной 1,4 м, если радиус заготовки 15 см? Центры заготовок должны быть расположены на одной линии. **Задача 4:**На цилиндр длиной 12 см намотана проволока. Длина окружности цилиндра – 4 см, число витков – 4. Найдите длину проволоки.
Раздел 11. Многогранники и тела вращения	
Тема 11.7 Примеры симметрий в профессии	**Задача 1:** Необходимо симметрично расположить автомобильные фары, если известна ширина фронтовой части автомобиля. **Задача 2:** При известном расстоянии от оси автомобиля до центра оси амортизатора, расположить симметрично амортизаторы. **Задача 3:** Расположить симметрично дополнительные осветительные приборы для максимальной освещенности сельскохозяйственной техники во время ночной смены.
Тема 11.10 Конус, его составляющие. Сечение конуса	**Задача 1:**Плафон автомобильной фары имеет форму усеченного конуса. Высота конуса равна 25 ед. длины, нижний и верхний диаметры – 20 и 10 ед. длины соответственно. Определить с точностью до 3 значащих цифр площадь материала, необходимого для изготовления плафона автомобильной фары. **Задача 2:**Сколько квадратных метров латунного листа потребуется, чтобы сделать рупор, у которого диаметр одного конца 0,43 м, а другого конца 0,0396 м и образующая 1,42 м.
Тема 11.16 Геометрические комбинации на практике	**Задача 1:**Бак для перемещения жидкого битума имеет форму прямоугольного параллелепипеда длиной 5 м, шириной 375 см и высотой 150 см. Определить объем бака в $м^3$, $см^3$, литрах. **Задача 2:** Открытый кузов грузового автомобиля имеет вид прямоугольного параллелепипеда с площадью поверхности S. Каковы должны быть длина и ширина кузова, чтобы его объем был наибольшим, а отношение

	длины к ширине равнялось 5/2? **Задача 3:** Открытый бак, имеющий форму прямоугольного параллелепипеда с квадратным основанием, должен вмещать 13,5 л. жидкости. При каких размерах бака на его изготовление потребуется наименьшее количество оцинкованного железа? **Задача 4:**Требуется сделать из листового железа цилиндрический сосуд вместимостью *V*, закрытый сверху и снизу. Каковы должны быть его размеры, чтобы затраты материала были наименьшими? **Задача 5:**Для хранения деталей нужно сделать временное хранилище в виде сварного каркаса, накрытого брезентом. Для изготовления каркаса, имеющего вид правильной четырехугольной призмы, имеется 36 м. металлического прута. Какую нужно выбрать длину, ширину и высоту каркаса, чтобы под навес уместилось как можно больше деталей?
Раздел 12. Элементы комбинаторики, статистики и теории вероятностей	
Тема 12.3 Вероятность в профессиональных задачах	**Задача 1:**Ёмкость цистерны для хранения бензина на автозаправочной станции равна 50 т. Найти вероятности событий, состоящих в том, что при случайной проверке в цистерне будет обнаружено: а) менее 5 т бензина; б) более 20 т бензина; в) хотя бы 1 т бензина. **Задача 2:**На 9 карточках напечатана одна из следующих букв п, с, р, т, а, н, т, о, р. Вынимая последовательно из ящика наугад и выкладывая их в одну линию, можно получить слово «транспорт». Какова вероятность этого события. **Задача 3:**В коробке находятся электролампы 5 шт. по 75 кВт и 6 шт. по 100 Вт. Из коробки одновременно вынимают две электролампы. Какова вероятность того, что обе лампочки по 100 Вт? **Задача 4:** Среди 100 автодеталей 5 бракованных. Какова вероятность того, что выбранные наудачу 3 детали окажутся бракованными? **Задача 5:** В партии из 20 изделий 4 бракованных. Найти вероятность того, что среди 5 взятых наугад изделий окажется 2 бракованных?
Тема 12.6 Составление таблиц и диаграмм на практике	**Задача 1:**В мастерской побывало 65 человек. Известно, что они отремонтировали 35 холодильников, 36 микроволновок, 37 телевизоров. 20 из них отремонтировали и холодильник, и микроволновку, 19 – и микроволновку, и телевизор, 15 – холодильник и телевизор, а все три ремонта совершили три человека. Был ли среди них посетитель, не отремонтировавший ничего? **Задача 2:**Из 24 студентов технического профиля посещают дополнительную секцию по сварке 10 человек, автошколу – 12 человек, секцию по ремонту ходовой части – 8 человек,

	сварку и автошколу – 3, ремонт ходовой части и автошколу – 2, сварку и ремонт ходовой части – 2, все три секции посещает 1 человек. Сколько студентов посещают только одну секцию? Сколько студентов ни в чем себя не развивают? **Задача 3:**В группе 30 студентов, 20 из них каждый день пользуются метро, 15 – автобусом, 23 — троллейбусом, 10 – и метро, и троллейбусом, 12 – и метро, и автобусом, 9 – и троллейбусом, и автобусом. Сколько человек ежедневно пользуются всеми тремя видами транспорта? **Задача 4:**В группе 35 студентов. 24 из них играют в футбол, 18 – в волейбол, 12 – в баскетбол. 10 студентов одновременно играют в футбол и волейбол, 8 – в футбол и баскетбол, а 5 – в волейбол и баскетбол. Сколько студентов играют и в футбол, и в волейбол, и в баскетбол одновременно?
Раздел 13. Множества. Элементы теории графов	
Тема 13.2 Операции с множествами	**Задача 1:**Группе студентов предложено три спецкурса: по механике, физике и термодинамике, 22 студента записались на спецкурс по механике, 18 – на спецкурс по физике, 10 – на спецкурс по термодинамике, 8 – на спецкурсы по механике и физике, 15 – на спецкурсы по механике и термодинамике, 7 – на спецкурсы по физике и термодинамике. 5 студентов записались на все три спецкурса. Сколько студентов в группе? **Задача 2:**Всем участникам автопробега не повезло, 12 из них увязли в песке – пришлось толкать машину, 8 понадобилась замена колеса, у шестерых перегрелся мотор, 5 и толкали машину, и меняли колесо, 4 толкали машину и остужали мотор, 3 меняли колесо и остужали мотор. Одному пришлось испытать все виды неполадок. Сколько было участников? **Задача 3:**Предприятие объявило набор рабочих на должности механика, автослесаря и сварщика. В отдел кадров обратились 25 человек. Из них 10 человек владели профессией механика, 15 – автослесаря, 12 – сварщика. Профессией и механика, и автослесаря владели 6 человек, и механика, и сварщика – 5 человек, и автослесаря и сварщика – 3 человека. Сколько человек владеют всеми тремя профессиями?

4.3. Материалы оценочных средств для промежуточной аттестации (*экзамен*)

Экзаменационные задания по математике

Вариант 1

Обязательная часть

При выполнении заданий 1-10 запишите ход решения и полученный ответ.

1. Найдите значение выражения $4\sqrt{2}\cos\frac{\pi}{4}\cos\frac{7\pi}{3}$.
2. Найдите значение выражения $\lg 250 - \lg 2,5$
3. Решите уравнение $\sqrt{12+x} = x$. Если уравнение имеет более одного корня, в ответе запишите больший из корней.
4. Решите неравенство $100^{2x+1} < 0,1$
5. Решите уравнение $\frac{x+8}{5x+7} = \frac{x+8}{7x+5}$. Если уравнение имеет более одного корня, в ответе запишите больший из корней.
6. Материальная точка движется прямолинейно по закону $x(t) = \frac{1}{2}t^3 - 3t^2 + 2t$ (где x – расстояние от точки отсчета в метрах, t – время в секундах, измеренное с начала движения). Найдите ее скорость в (м/с) в момент времени $t = 6$ с.
7. Найдите точки экстремума функции $f(x) = 2x^3 - \frac{1}{2}x^4 - 8$
8. Число энергосберегающих лампочек в магазине относится к числу ламп накаливания как 23:2. Других лампочек в магазине нет. Сколько процентов в магазине составляют лампы накаливания?
9. Две фабрики выпускают одинаковые стекла для автомобильных фар. Первая фабрика выпускает 25% этих стекол, вторая – 75%. Первая фабрика выпускает 4% бракованных стекол, а вторая – 2%. Найдите вероятность того, что случайно купленное в магазине стекло окажется бракованным.
10.

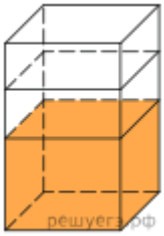

В бак, имеющий форму правильной четырёхугольной призмы со стороной основания, равной 20 см, налита жидкость. Для того чтобы измерить объём детали сложной формы, её полностью погружают в эту жидкость. Найдите объём детали, если уровень жидкости в баке поднялся на 20 см. Ответ дайте в кубических сантиметрах.

Дополнительная часть

При выполнении заданий 11-14 запишите ход решения и полученный ответ

11. Вычислите площадь участка, отведенного под клумбу, периметр которого ограничивают линии $y = x^2 + 2, y = 2x + 2$. Выполните чертеж. Ответ дайте в квадратных метрах.
12. Найдитевсерешения уравнения$\cos 2x + \sin^2 x + \cos x = 0$.
13.

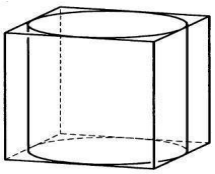

Прямоугольный параллелепипед описан околоцилиндра,радиусоснованияивысотакото рогоравны 6.Найдитеобъемпараллелепипеда.

14. На изготовление 475 деталей первый рабочий тратит на 6 часо

второй рабочий на изготовление 550 таких же деталей. Известно, что первый рабочий за час делает на 3 детали больше, чем второй. Сколько деталей в час делает первый рабочий?

Вариант 2

Обязательная часть

При выполнении заданий 1-10 запишите ход решения и полученный ответ.

1. Найдите значение выражения $24\sqrt{2}\cos\left(-\frac{\pi}{3}\right)\sin\left(-\frac{\pi}{4}\right)$.
2. Найдите значение выражения $\log_5 625 + \log_{0,05} 8000$.
3. Решите уравнение $\sqrt{-3+4x} = x$. Если уравнение имеет более одного корня, в ответе запишите меньший из корней.
4. Решите неравенство $8^{2x+1} > 0,125$
5. Решите уравнение $\frac{x-1}{5x+11} = \frac{x-1}{3x-7}$. Если уравнение имеет больше одного корня, в ответе запишите больший из корней.
6. Материальная точка движется прямолинейно по закону $x(t) = -t^4 + 6t^3 + 5t + 23$ (где x – расстояние от точки отсчета в метрах, t — время в секундах, измеренное с начала движения). Найдите ее скорость в (м/с) в момент времени $t = 3$ с.
7. Найдите точки экстремума функции $f(x) = x^5 - 5x^4 + 3$.
8. Число энергосберегающих лампочек в магазине относится к числу ламп накаливания как 27:3. Других лампочек в магазине нет. Сколько процентов в магазине составляют лампы накаливания?
9. Две фабрики выпускают одинаковые стекла для автомобильных фар. Первая фабрика выпускает 15% этих стекол, вторая – 85%. Первая фабрика выпускает 3% бракованных стекол, а вторая – 1,5%. Найдите вероятность того, что случайно купленное в магазине стекло окажется бракованным.
10.

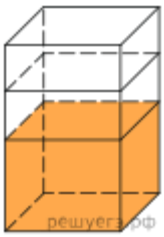

В бак, имеющий форму прямой призмы, налито 12 л воды. После полного погружения в воду детали уровень воды в баке поднялся в 1,5 раза. Найдите объём детали. Ответ дайте в кубических сантиметрах, зная, что в одном литре 1000 кубических сантиметров.

Дополнительная часть

При выполнении заданий 11-14 запишите ход решения и полученный ответ

11. Вычислите площадь участка, отведенного под СТО, периметр которого ограничивают линии $y = x^2 + 1, y = 3 - x^2$. Выполните чертеж. Ответ дайте в квадратных метрах.
12. Найдитерешениеуравнения$\cos 2x + \sin x + \cos^2 x = 0$.
13.

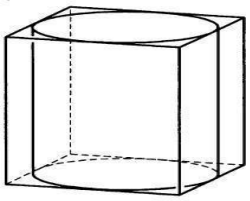

Прямоугольный параллелепипед описан околоцилиндра, радиус основания и высота которого равны 1.Найдитеобъем параллелепипеда.

14. Заказ на 110 деталей первый рабочий выполняет на 1 час быстрее, чем второй. Сколько деталей в час делает второй рабочий, если известно, что первый за час делает на 1 деталь больше?

5. Список источников

Основные печатные издания

1. Математика: учебник/ Башмаков М.И.- 2-е изд., стер. - М: КНОРУС, 2019. (Среднее профессиональное образование)

2. Математика: алгебра и начала математического анализа, геометрия. Алгебра и начала математического анализа. 10-11 класс. Алимов Ш.А., Колягин Ю.М., Ткачева М.В. и другие. - М: Просвещение, 2022.

3. Математика: алгебра и начала математического анализа, геометрия. Геометрия. 10-11 класс. Атанасян Л.С., Бутузов В.Ф., Кадомцев С.Б. и другие. - М: Просвещение, 2022.

4. Математика: алгебра и начала математического анализа, геометрия. 10–11 классы. Алгебра и начала математического анализа. В 2 ч. Часть 1: Учебник для учащихся образовательных организаций (базовый уровень)/Мордкович А.Г., Семенов П.В.; Часть 2. Задачник для учащихся образовательных организаций (базовый уровень)/ Мордкович А.Г. и другие; под редакцией Мордковича А.Г. - М: Мнемозина, 2018.

6. Математика: алгебра и начала математического анализа, геометрия. Алгебра и начала математического анализа. 10 класс. Никольский С.М., Потапов М.К., Решетников Н.Н. и другие. - М: Просвещение, 2021.

7. Математика: алгебра и начала математического анализа, геометрия. Алгебра и начала математического анализа. 11 класс. Никольский С.М., Потапов М.К., Решетников Н.Н. и другие. - М: Просвещение, 2021.

8. Математика: алгебра и начала математического анализа, геометрия. Геометрия.10-11 класс. Погорелов А.В. Математика: алгебра и начала математического анализа, геометрия. Геометрия.10-11 класс. Погорелов А.В. - М: Просвещение, 2019.

9. Математика: алгебра и начала математического анализа, геометрия. Геометрия. 10 класс. Александров А.Д., Вернер А.Л., Рыжик В.И. - М: Просвещение, 2021.

10. Математика: алгебра и начала математического анализа, геометрия. Геометрия. 11 класс. Александров А.Д., Вернер А.Л., Рыжик В.И. - М: Просвещение, 2021.

11. Математика: алгебра и начала математического анализа, геометрия. 10 класс. Вернер А.Л., Карп А.П. Издательство "Просвещение".

12. Математика: алгебра и начала математического анализа, геометрия 11 класс. Вернер А.Л., Карп А.П. Издательство "Просвещение".

13. Математика: алгебра и начала математического анализа, геометрия. Алгебра и начала математического анализа (в 2 частях) (в 2 частях). 10-11 класс. Часть 1: Мордкович А.Г., Семенов П.В.; Часть 2:

Мордкович А.Г. и другие; под редакцией Мордковича АГ. "ИОЦ МНЕМОЗИНА".

14. Математика: алгебра и начала математического анализа, геометрия. Алгебра и начала математического анализа. 10 класс. Муравин Г.К., Муравина О.В. Издательство "Просвещение".

15. Математика: алгебра и начала математического анализа, геометрия. Алгебра и начала математического анализа. 11 класс. Муравин Г.К., Муравина О.В. Издательство "Просвещение".

16. Математика: алгебра и начала математического анализа, геометрия. Геометрия. 10 класс. Смирнов В.А., Смирнова И.М. "Издательство "Просвещение".

17. Математика: алгебра и начала математического анализа, геометрия. Геометрия. 11 класс. Смирнов В.А., Смирнова И.М. Издательство "Просвещение".

18. Математика. Геометрия. 10 класс. Мерзляк А.Г., Номировский Д.А., Полонский В.Б., Якир М.С.; под редакцией Подольского В.Е. Издательство "Просвещение".

19. Математика. Геометрия. 11 класс. Мерзляк А.Г., Номировский Д.А., Полонский В.Б., Якир М.С.; под редакцией Подольского В.Е. "Издательство "Просвещение".

20. Математика: алгебра и начала математического анализа, геометрия. Алгебра и начала математического анализа. 10 класс. Виленкин Н.Я., Ивашев-Мусатов О.С., Шварцбурд С.И. "ИОЦ МНЕМОЗИНА".

21. Математика: алгебра и начала математического анализа, геометрия. Алгебра и начала математического анализа. 11 класс. Виленкин Н.Я., Ивашев-Мусатов О.С., Шварцбурд С.И. "ИОЦ МНЕМОЗИНА

Электронные издания

1. Всероссийские интернет-олимпиады. - URL: https://online-olympiad.ru / (дата обращения: 12.07.2022). - Текст: электронный.

2. Единая коллекция цифровых образовательных ресурсов. - URL: http://school-collection.edu.ru (дата обращения: 08.07.2022). - Текст: электронный.

3. Информационная система «Единое окно доступа к образовательным ресурсам». - URL: http://window.edu.ru/ (дата обращения: 02.07.2022). - Текст: электронный.

4. Научная электронная библиотека (НЭБ). - URL: http://www.elibrary.ru (дата обращения: 12.07.2022). - Текст: электронный.

5. Открытый колледж. Математика. - URL: https://mathematics.ru / (дата обращения: 08.06.2022). - Текст: электронный.

6. Повторим математику. - URL: http://www.mathteachers.narod.ru / (дата обращения: 12.07.2022). - Текст: электронный.
7. Справочник по математике для школьников. - URL: https://www.resolventa.ru/demo/demomath.htm / (дата обращения: 12.07.2022). - Текст: электронный.
8. Средняя математическая интернет школа. - URL: http://www.bymath.net/ (дата обращения: 12.07.2022). - Текст: электронный.
9. Федеральный портал «Российское образование». - URL: http://www.edu.ru/ (дата обращения: 02.07.2022). - Текст: электронный.
Федеральный центр информационно-образовательных ресурсов. - URL: http://fcior.edu.ru / (дата обращения: 01.07.2022). - Текст: электронный